GS
ESPACE GEOMETRIE
Epreuve 03 Mars-Avril 2015

Les triangles

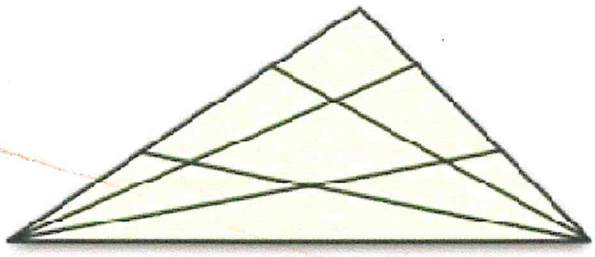

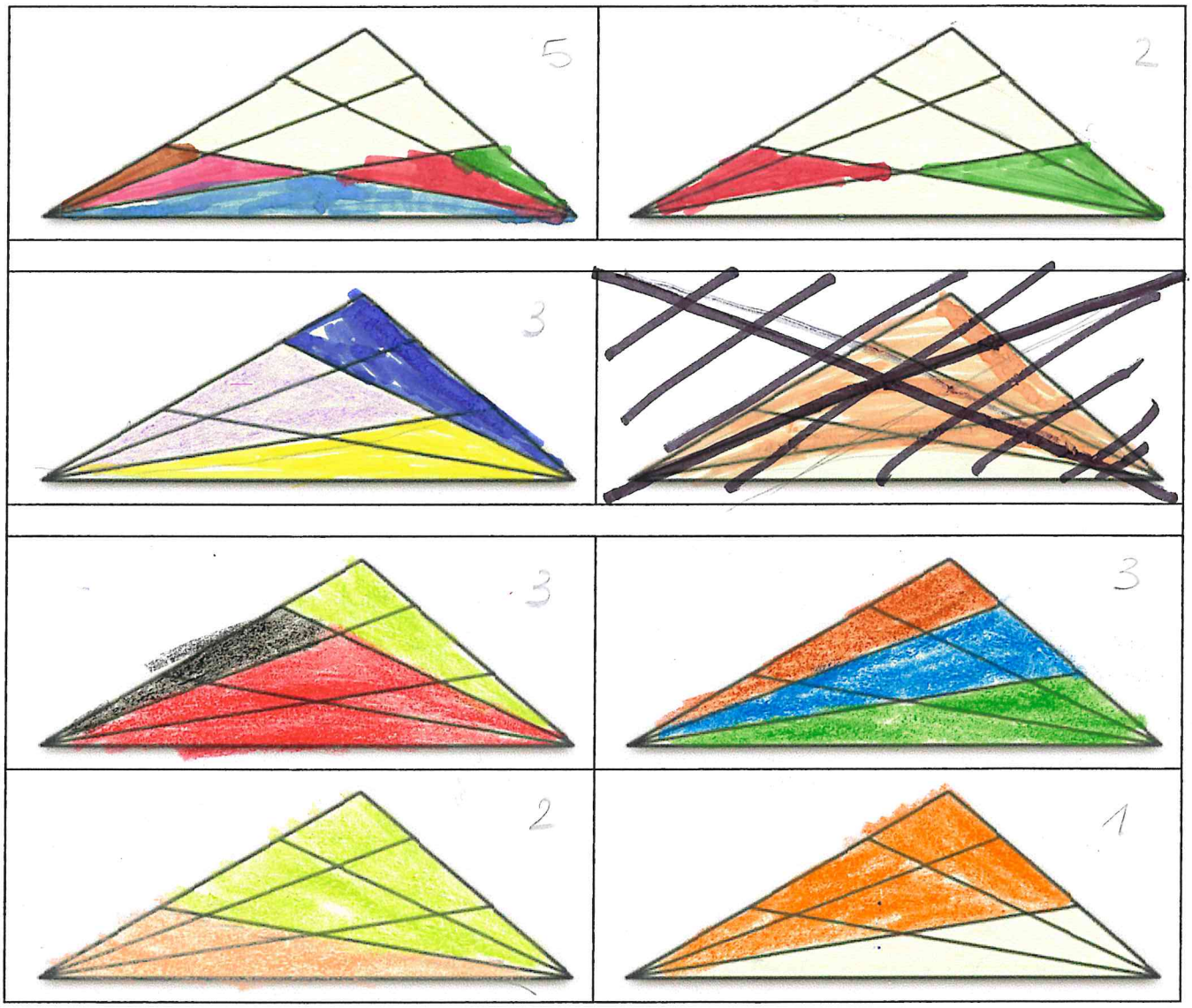

28

Combien de triangles différents peut-on colorier dans cette figure ?

Source : Site IUFM Alsace Jean-Louis Sigrist Défi 2014

Jean-Louis Billody - Murielle Da Silva - Mireille Jacquinot - Dominique Perroux - Patrick Rollet – CPCG AIN

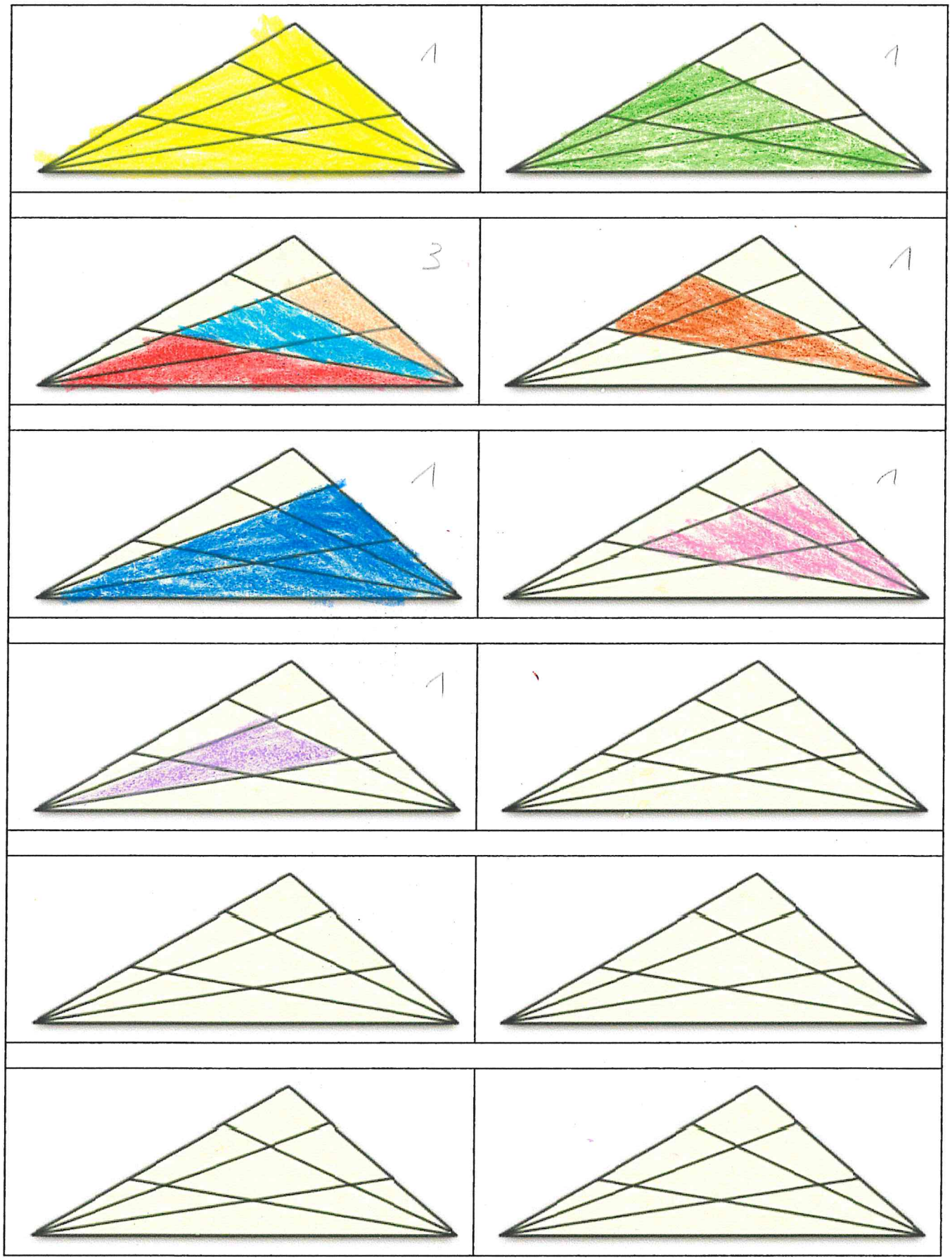

Source : Site IUFM Alsace Jean-Louis Sigrist Défi 2014

Jean-Louis Billody - Murielle Da Silva - Mireille Jacquinot - Dominique Perroux - Patrick Rollet – CPCG AIN

é

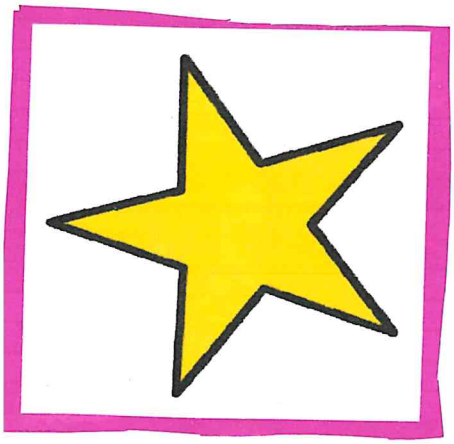

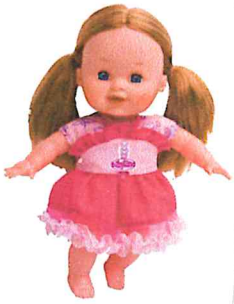

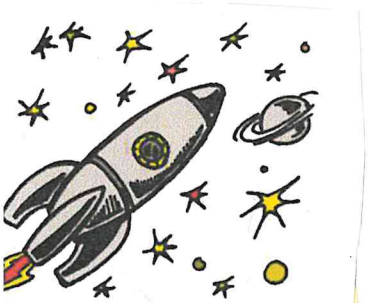

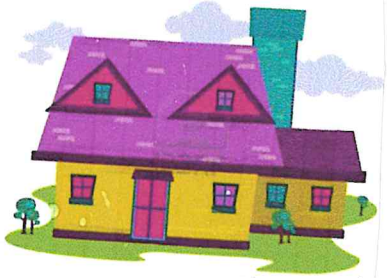

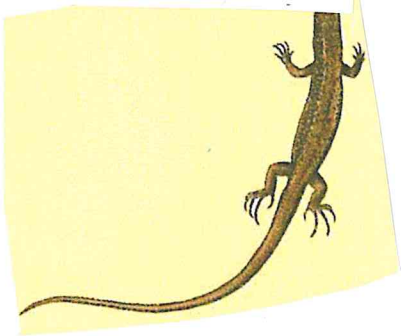

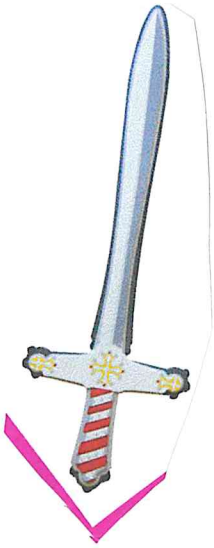

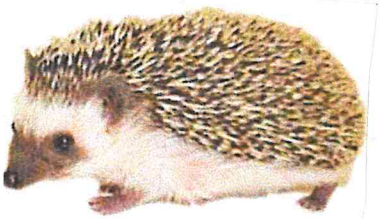

~~é~~

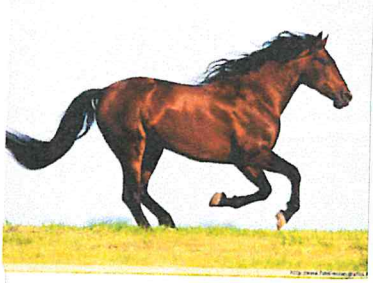

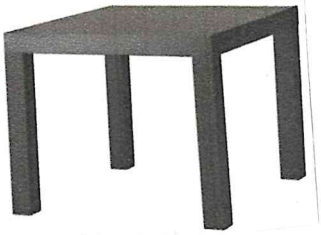

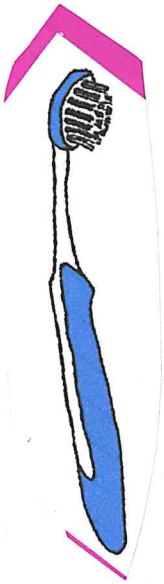

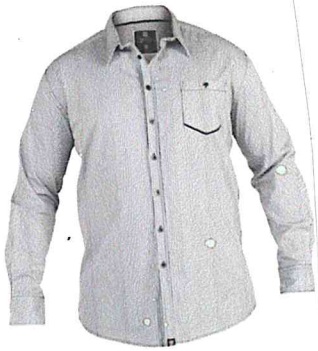

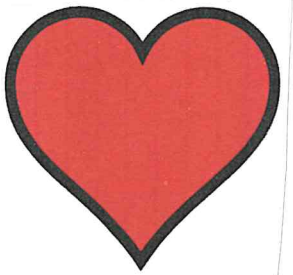

Chibault

mardi 2 juin 202

Prénom : _____ **Labyrinthe des sons** Date : ___/___/___

Thibault Lundi 2 février

Le son [e]

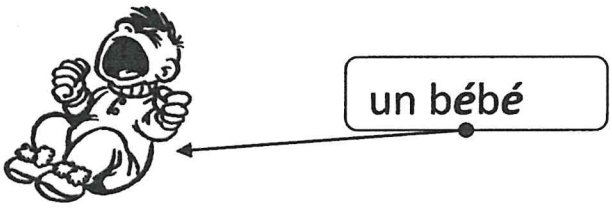

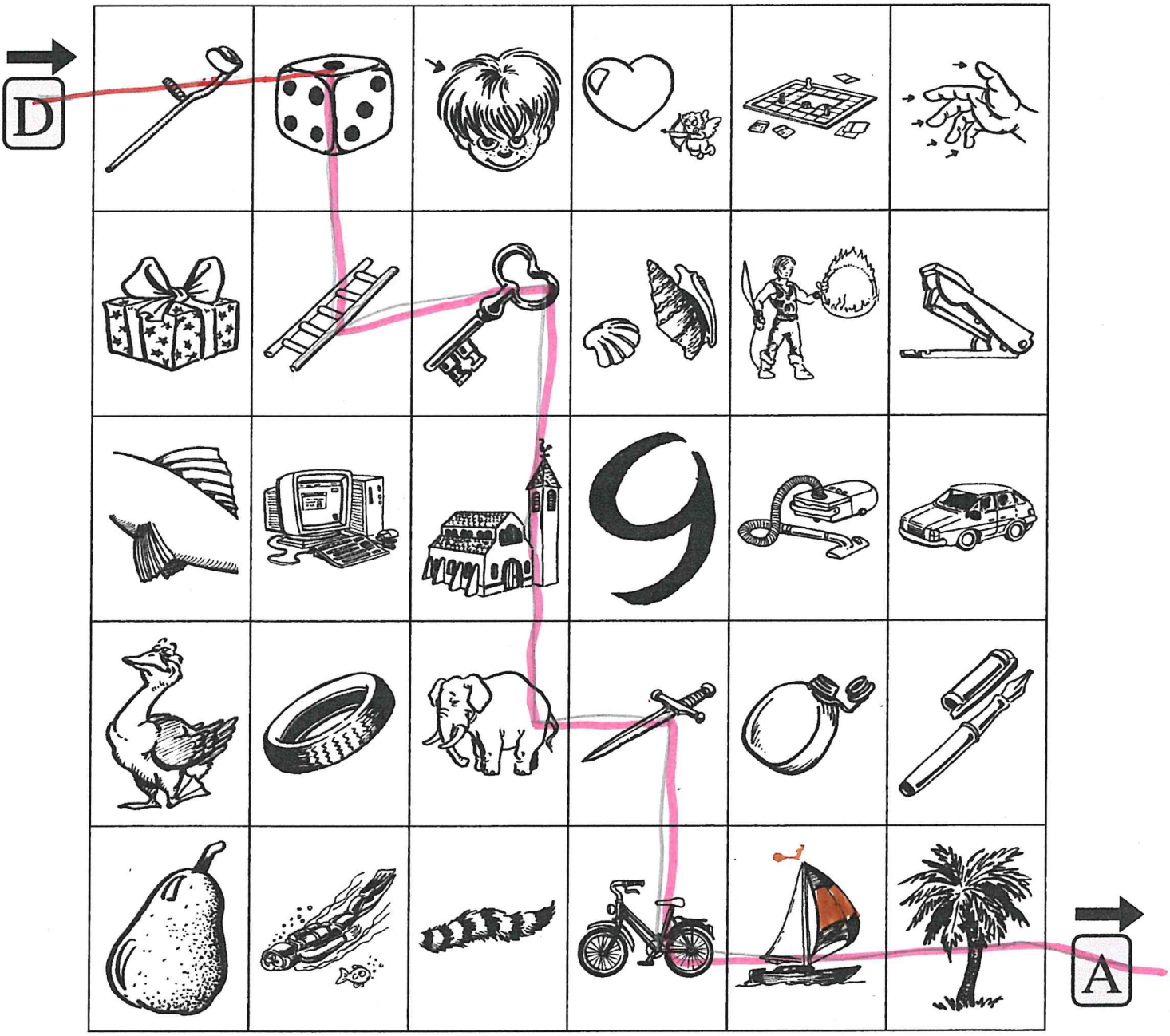

(é - er - ez - et - est)

Colorie le chemin depuis la case **D**épart jusqu'à la case **A**rrivée. Tu dois passer par les cases dans lesquelles tu entends 👂 le son [e] comme dans l'exemple :