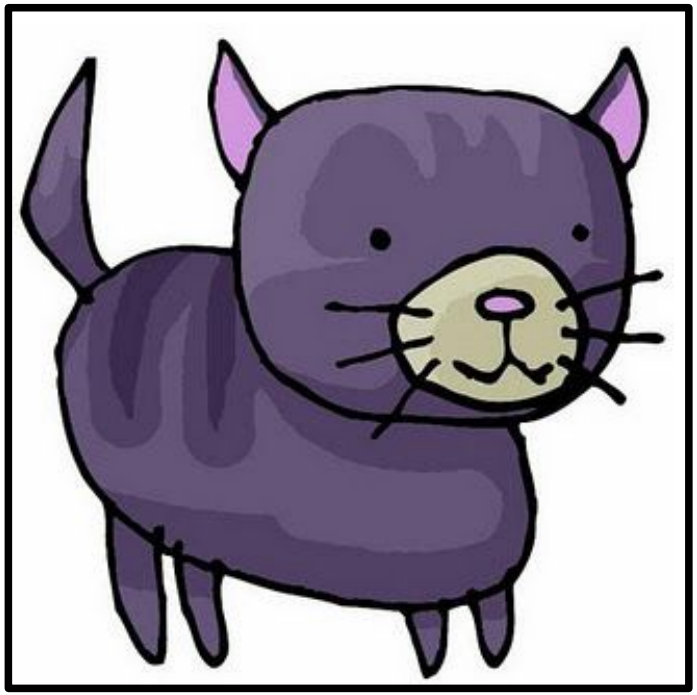

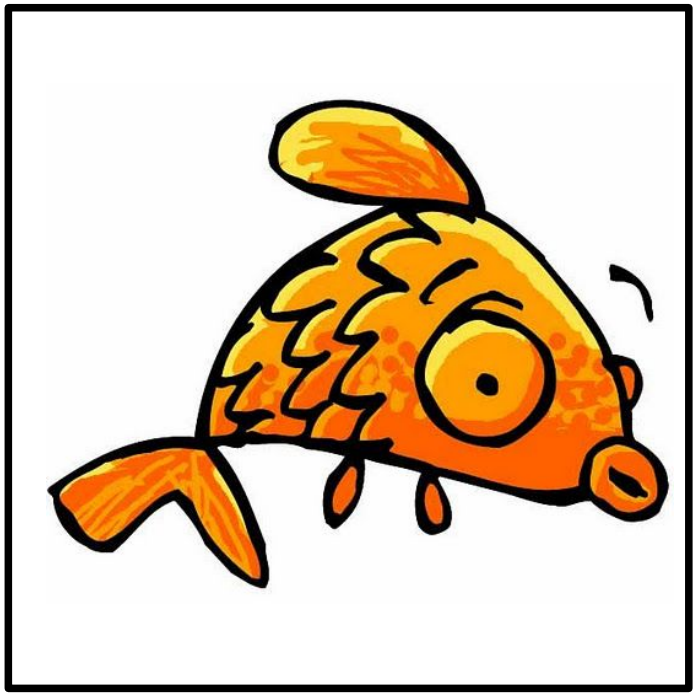

Observe bien ces deux animaux.
Celui que j'aime ne vit pas dans l'eau.

Quel est cet animal ?

Travail sur la non propriété

Chercher la bonne réponse en procédant par élimination.

A.1

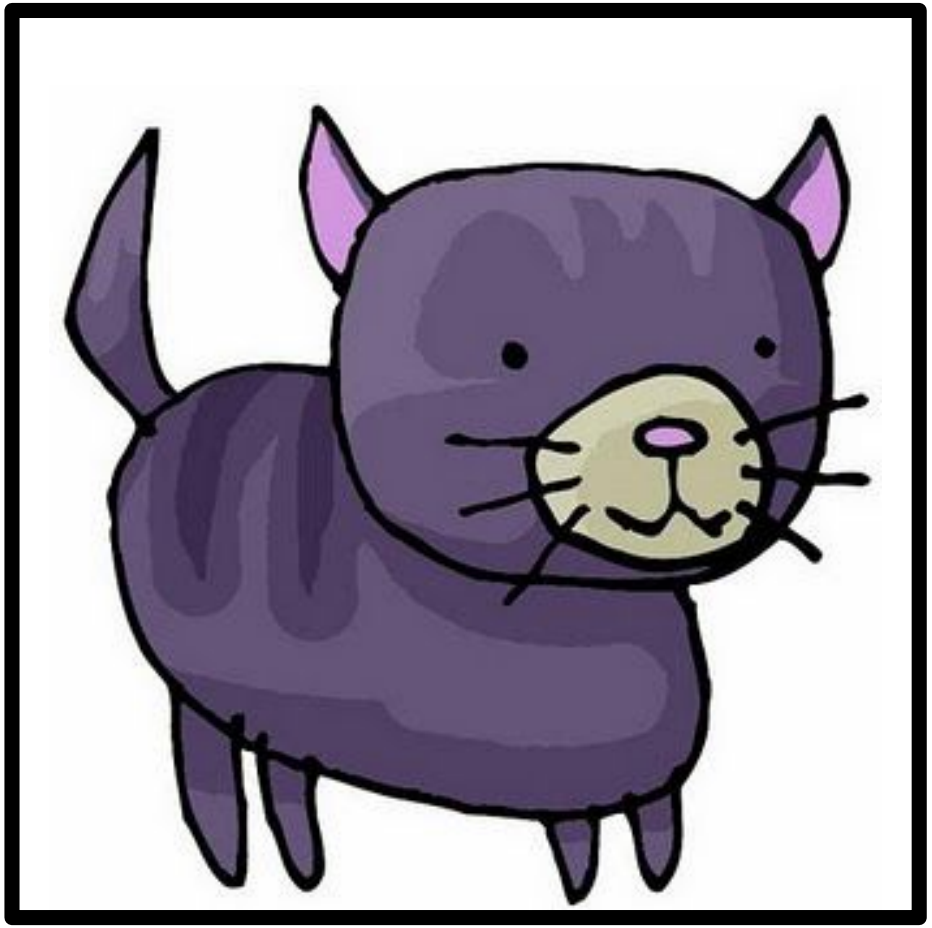

C'est le chat.

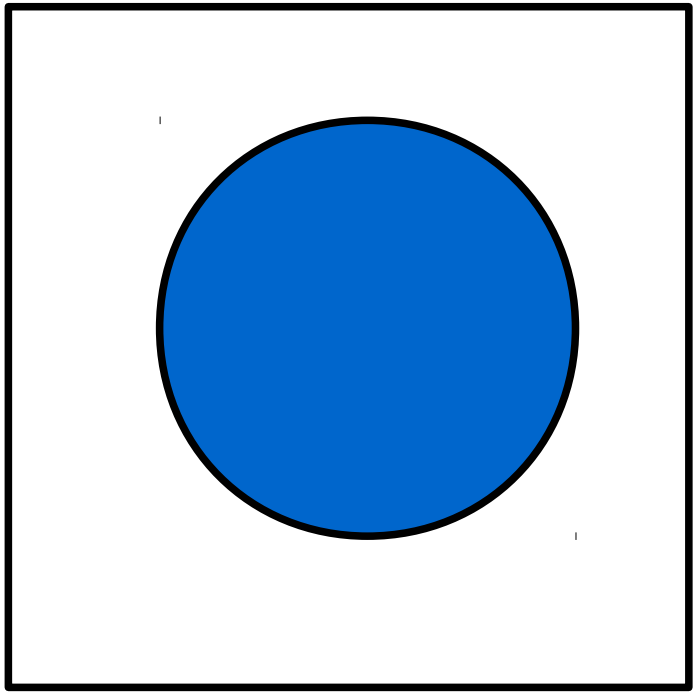

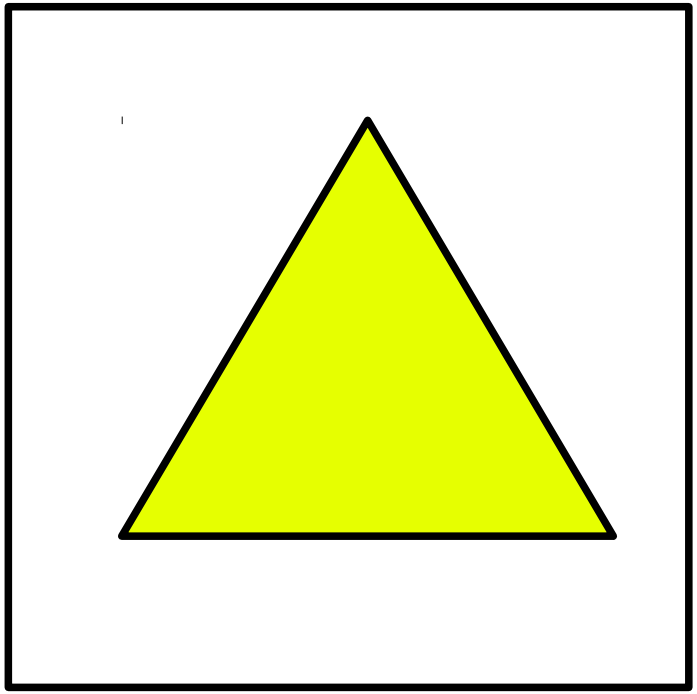

Lucas choisit une forme.
Il prend celle qui n'est pas jaune.

Quelle forme Lucas a-t-il prise ?

Travail sur la non propriété

Chercher la bonne réponse en procédant par élimination.

A.2

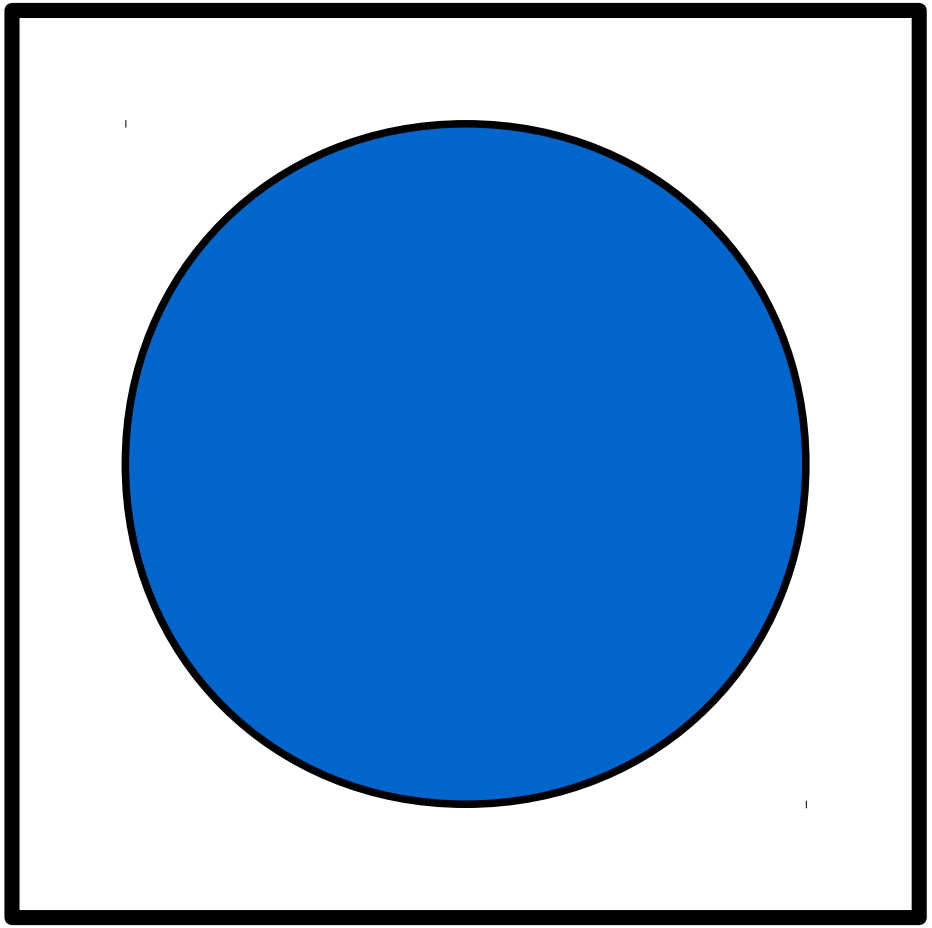

Lucas a choisi le rond.

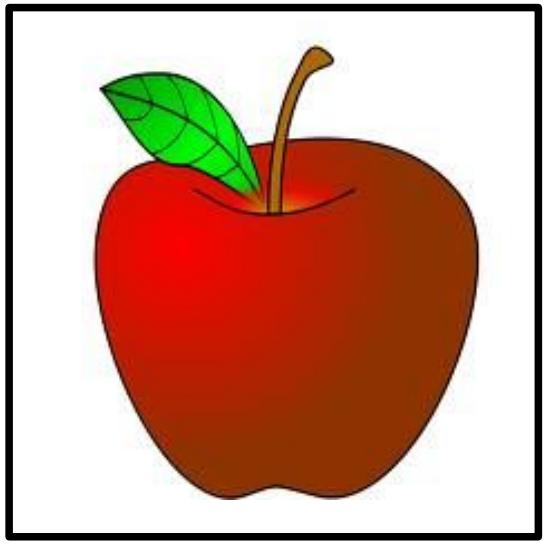

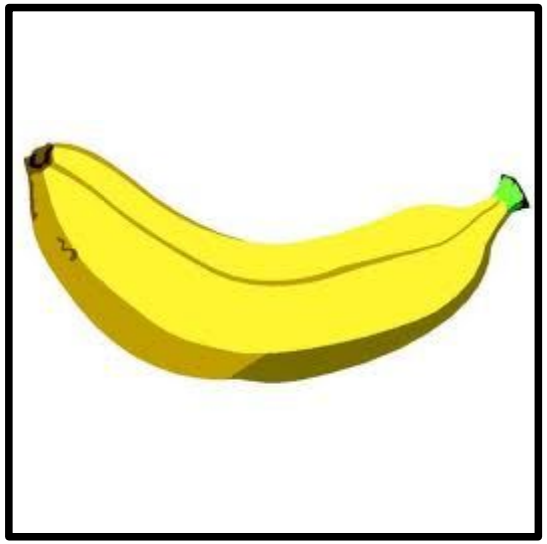

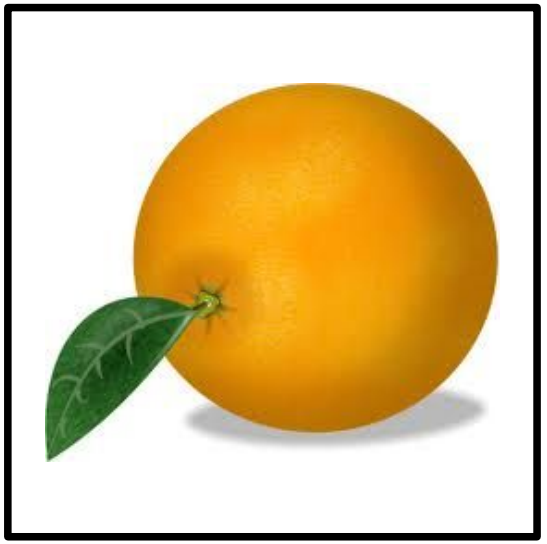

Le fruit que Thomas a mangé n'est pas rond.

Quel fruit a-t-il mangé ?

Travail sur la non propriété

Chercher la bonne réponse en procédant par élimination.

A.3

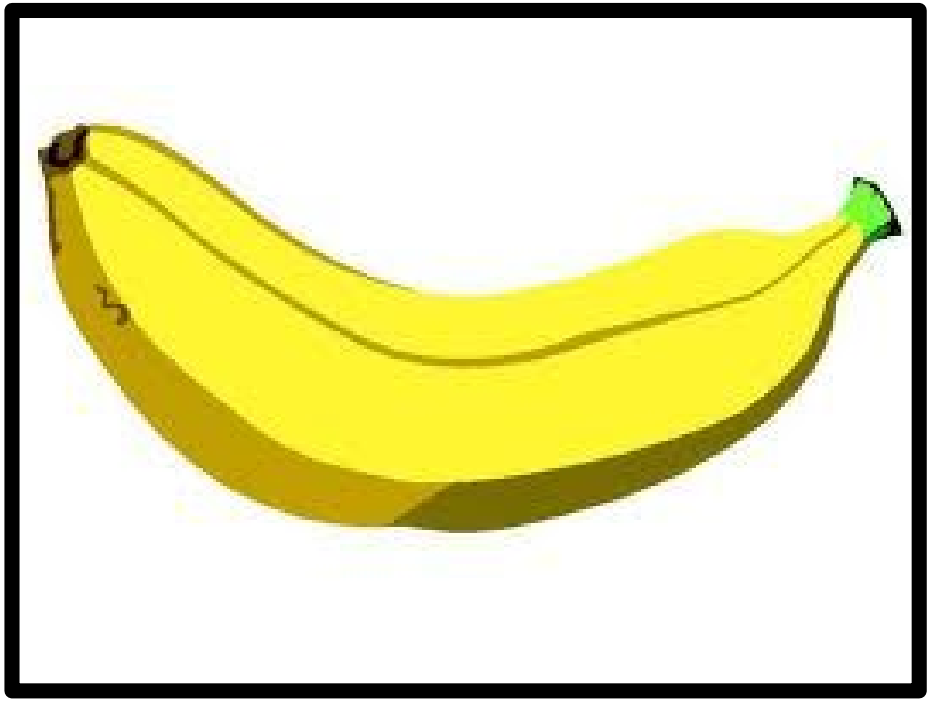

Thomas a mangé une banane.

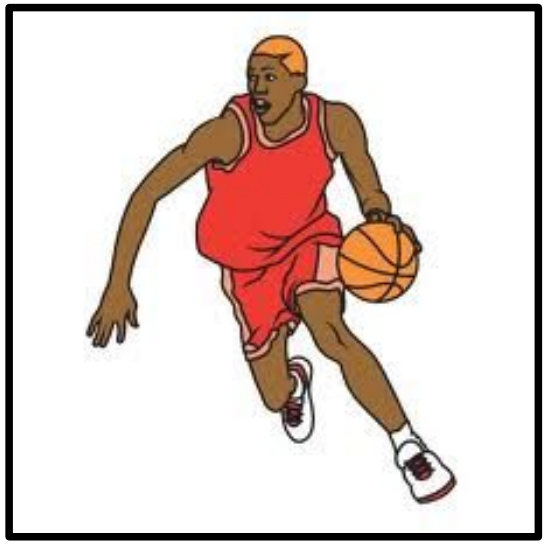

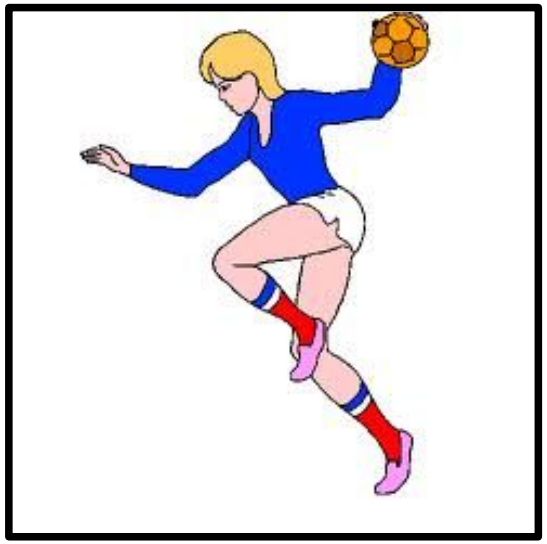

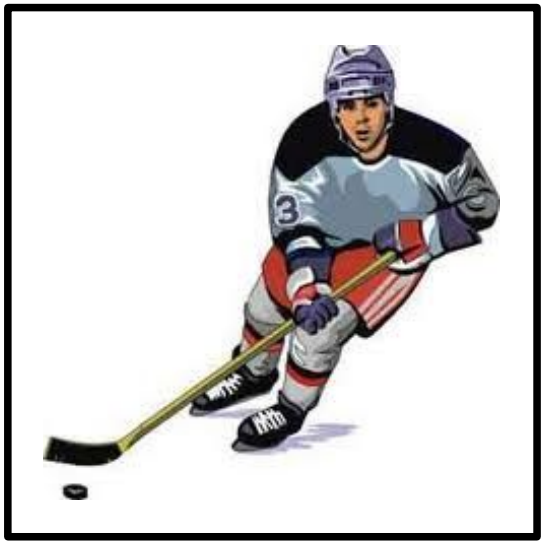

Agathe fait du sport.
Son sport préféré ne se joue pas avec un ballon.

Quel est le sport préféré d'Agathe ?

Travail sur la non propriété

Chercher la bonne réponse en procédant par élimination.

A.4

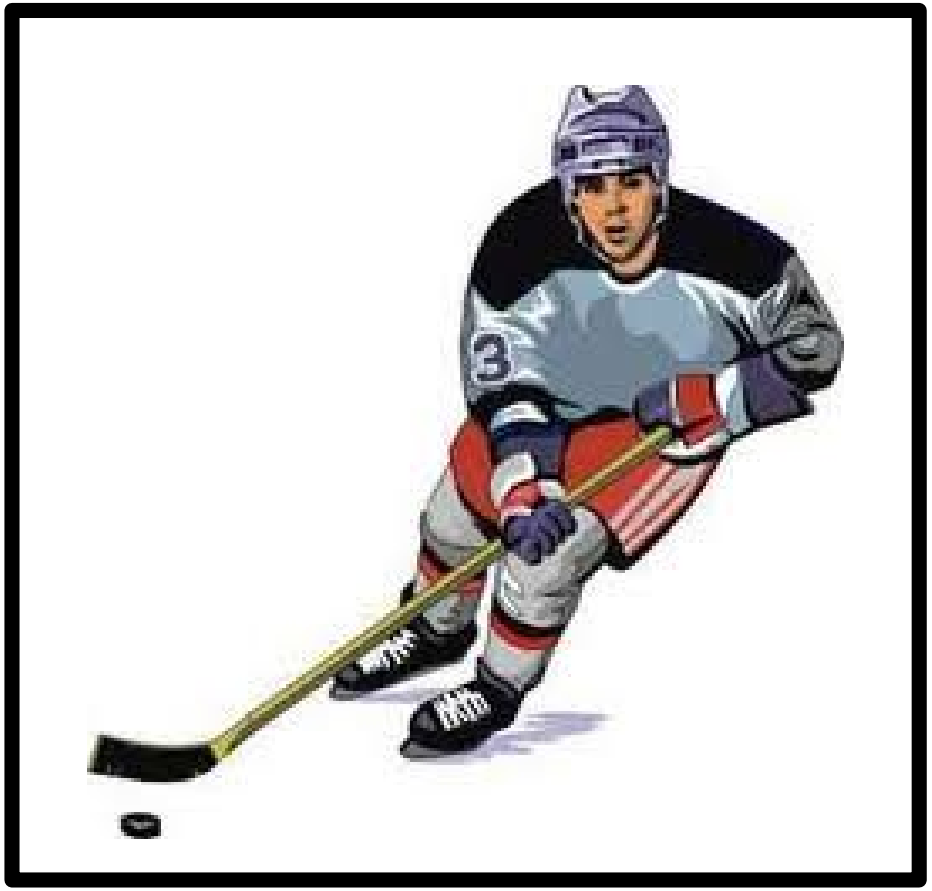

Agathe fait du hockey.

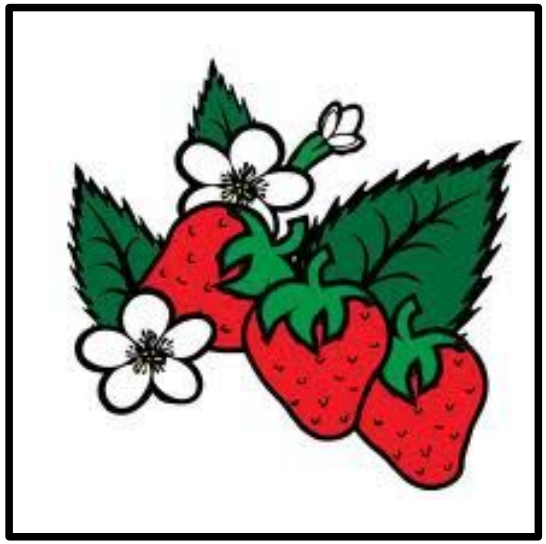

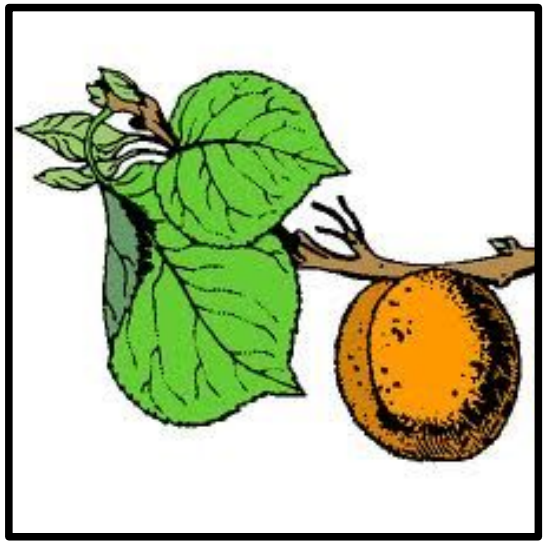

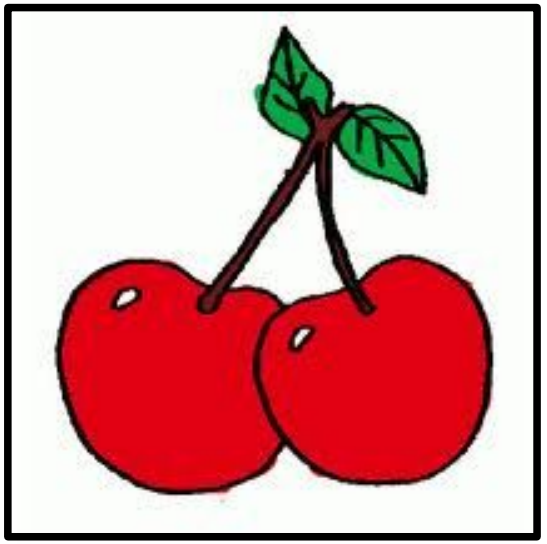

Lucie a acheté des fruits au marché.
Ils n'ont pas de noyaux.

Quels fruits a-t-elle achetés ?

Travail sur la non propriété

Chercher la bonne réponse en procédant par élimination.

A.5

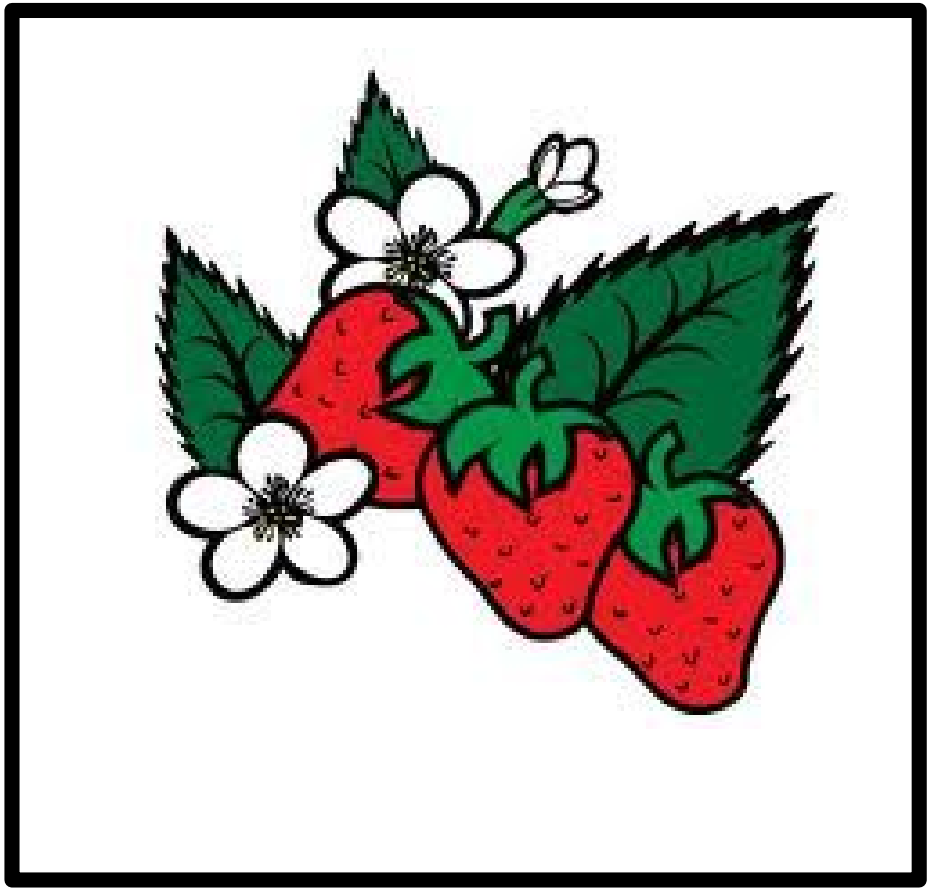

Lucie a acheté des fraises.

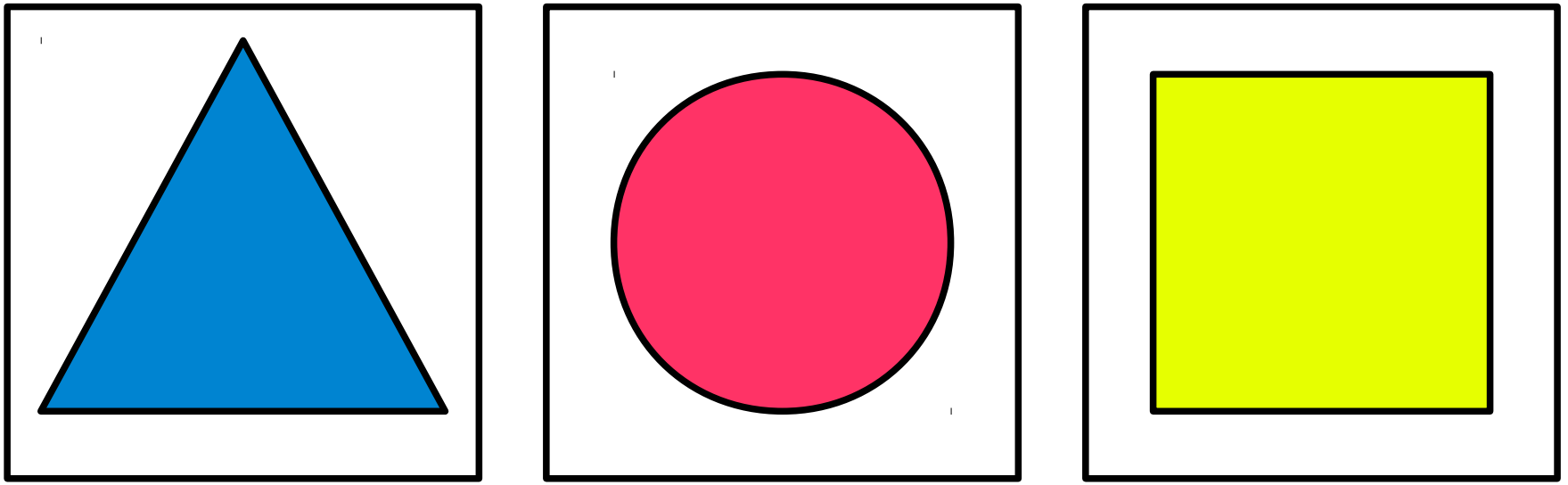

Observe bien ces 3 formes.
Je choisis celle qui n'a pas de côté.

Quelle est cette forme ?

Travail sur la non propriété

Chercher la bonne réponse en procédant par élimination.

A.6

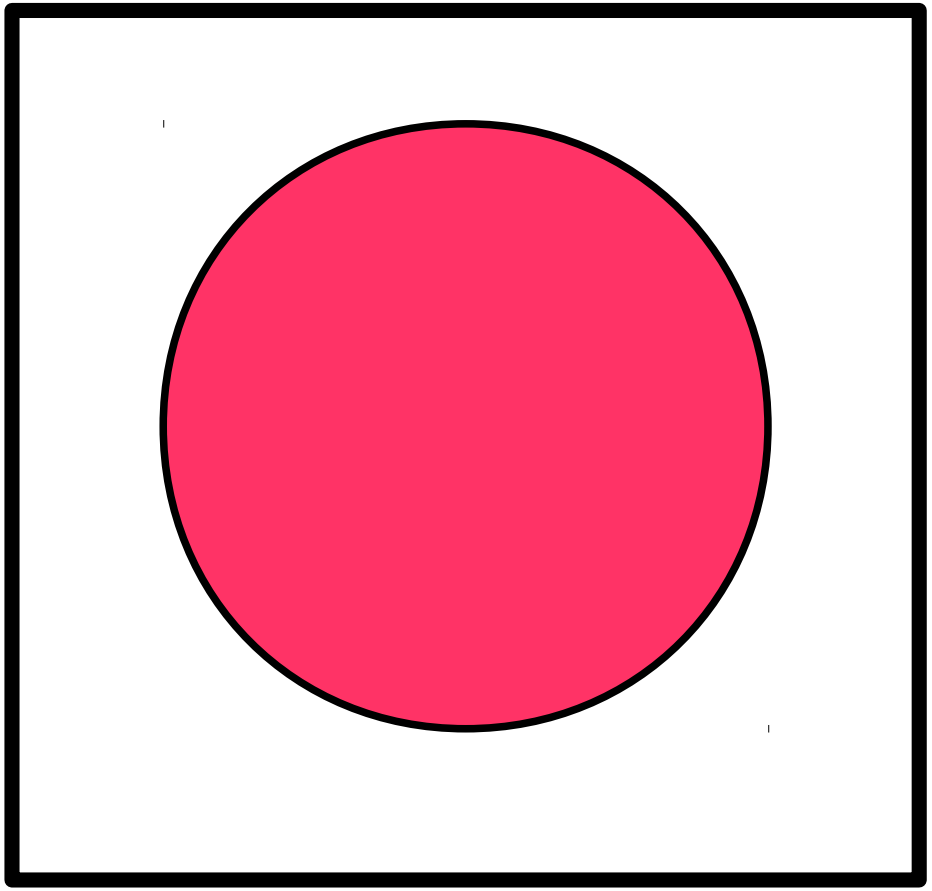

J'ai choisi le cercle.

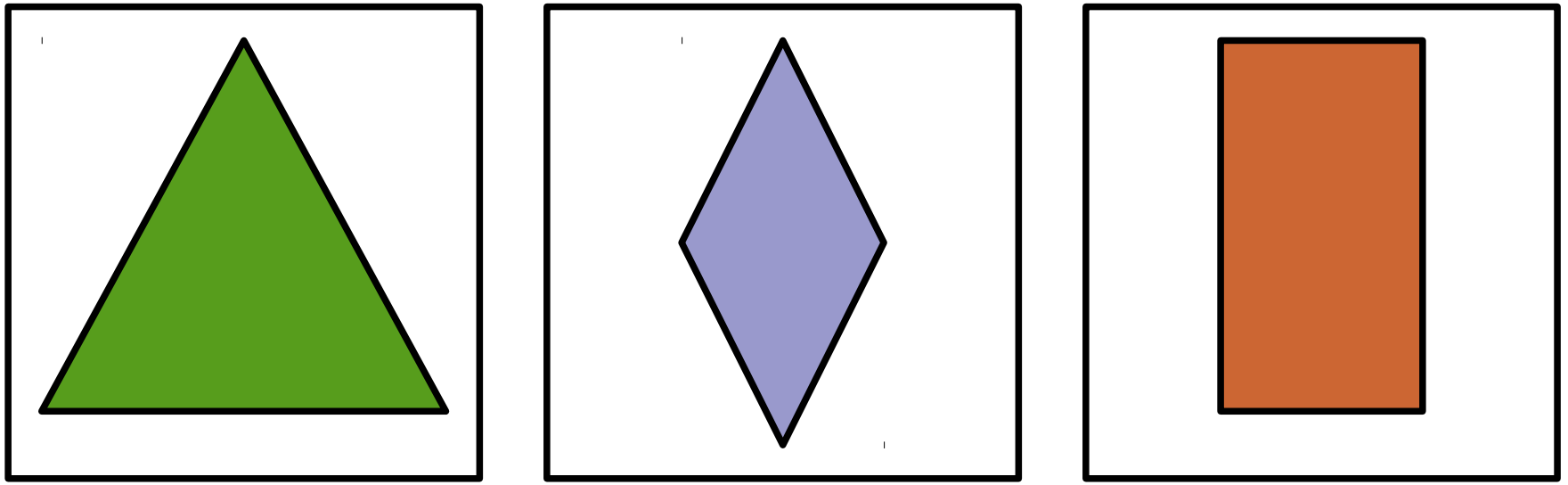

Observe bien ces 3 formes.
J'en choisis une.
Celle que je choisis n'a pas 4 côtés.

Quelle est cette forme ?

Travail sur la non propriété

Chercher la bonne réponse en procédant par élimination.

A.7

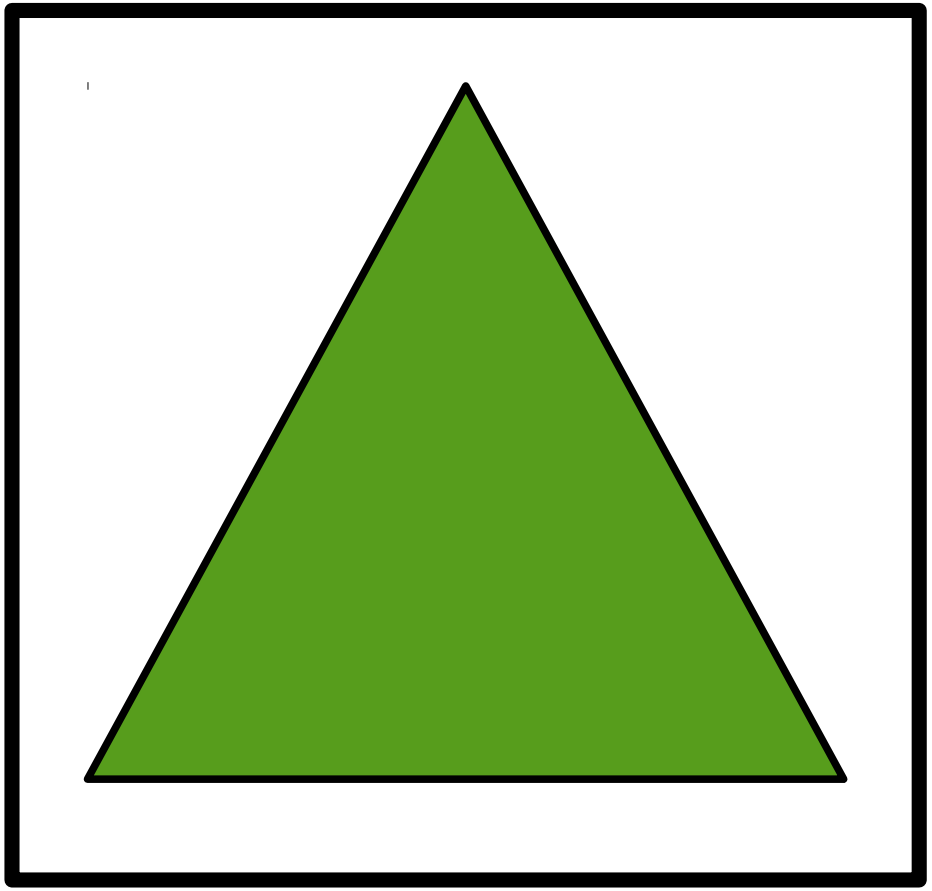

Je choisis le triangle.

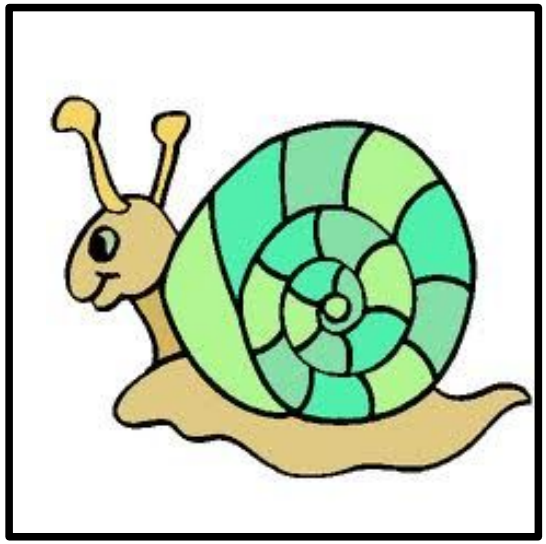

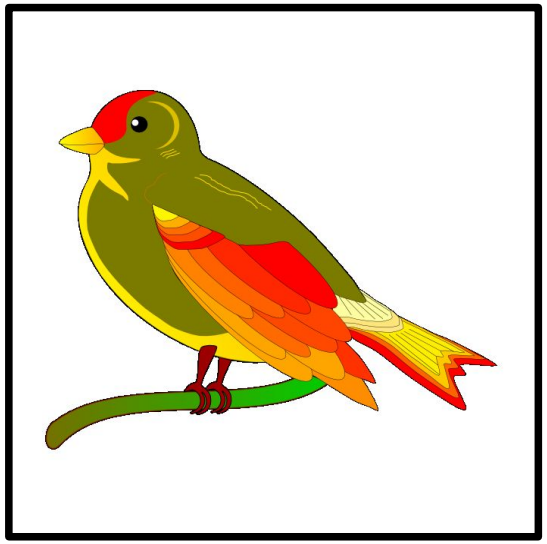

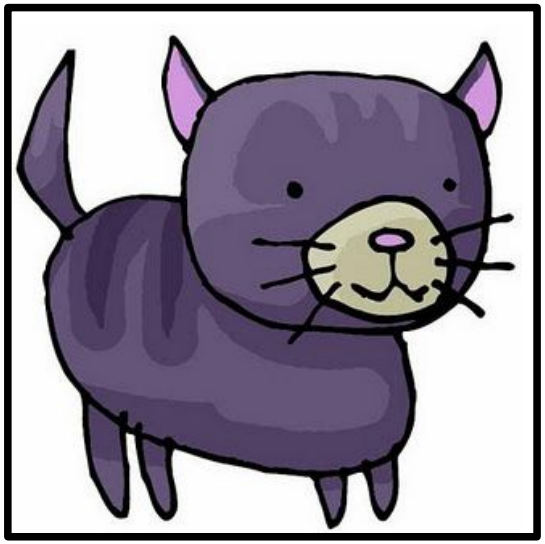

Emilie a trouvé un animal.
Il n'a pas de coquille.
Il n'a pas de plume.

Quel animal Emilie a-t-elle trouvé ?

Travail sur la non propriété

Chercher la bonne réponse en procédant par élimination.

A.8

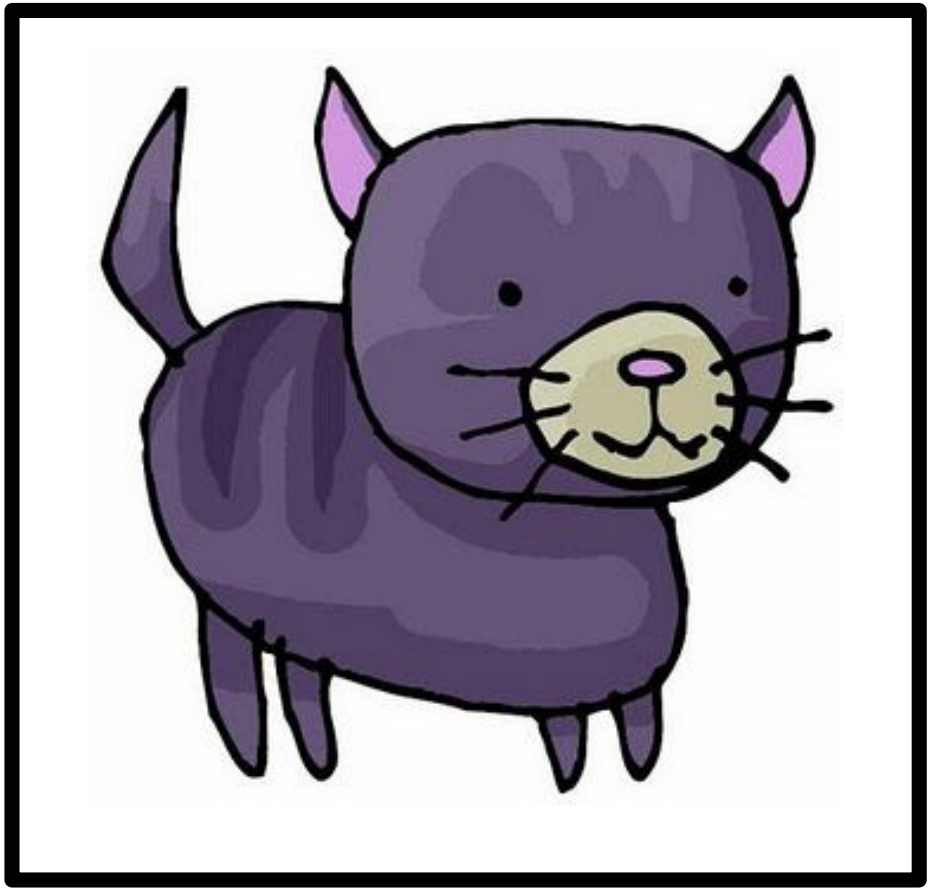

Emilie a trouvé un chat.

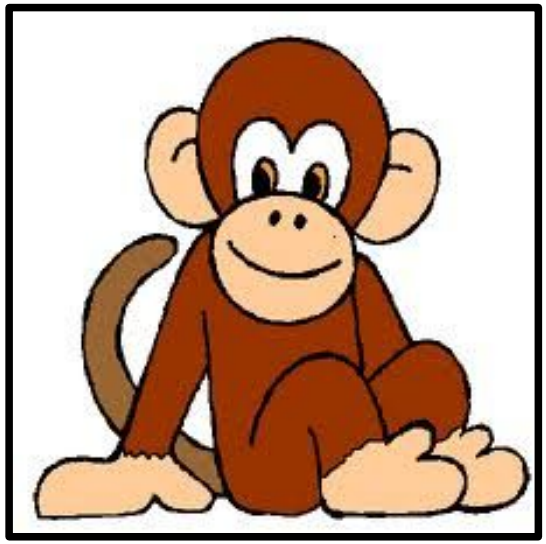

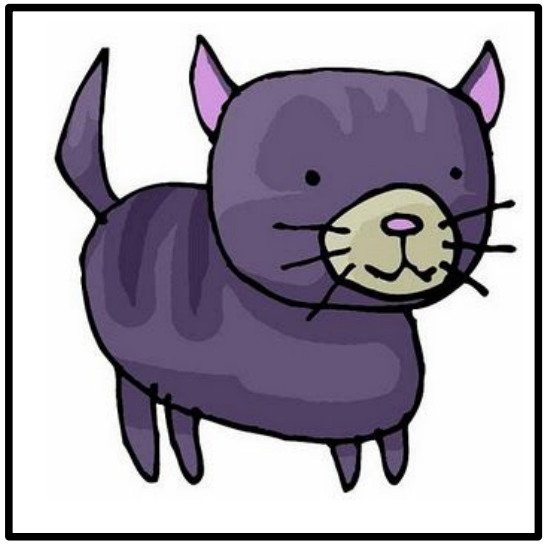

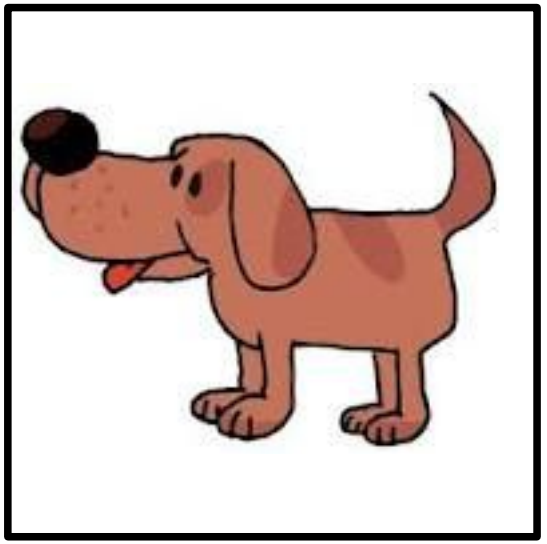

Cherche quel est mon animal préféré.
Il n'aboie pas !
Il ne miaule pas !

De quel animal s'agit-il ?

Travail sur la non propriété

Chercher la bonne réponse en procédant par élimination.

A.9

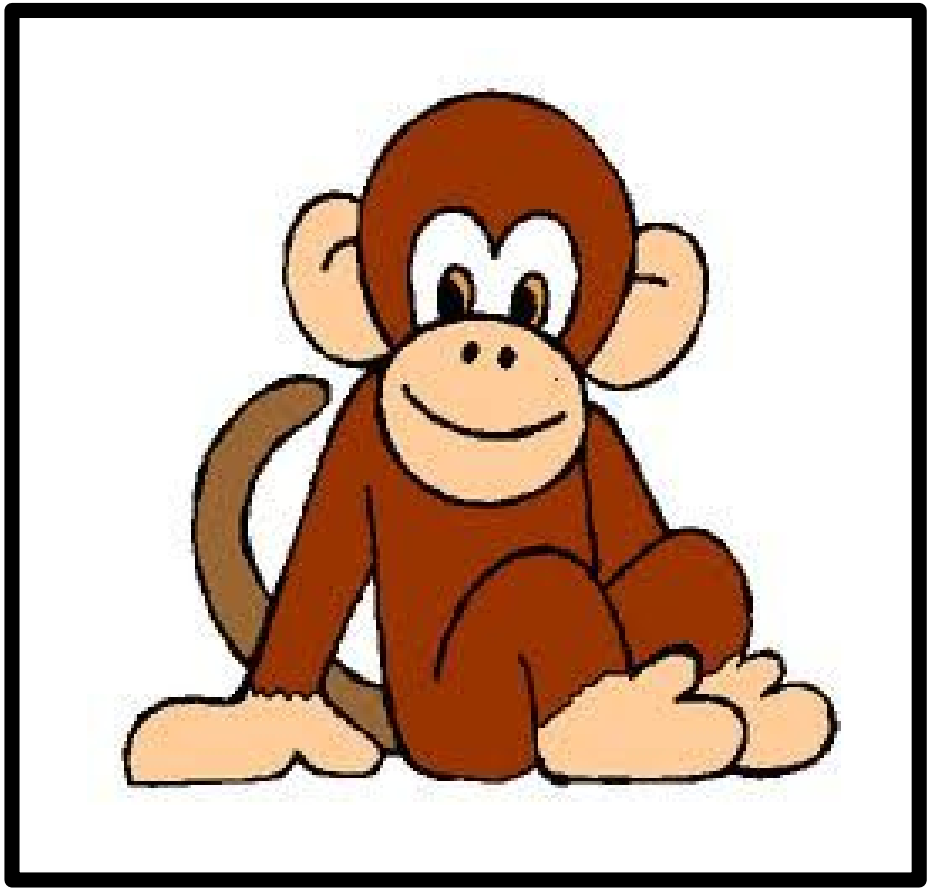

C'est le singe.

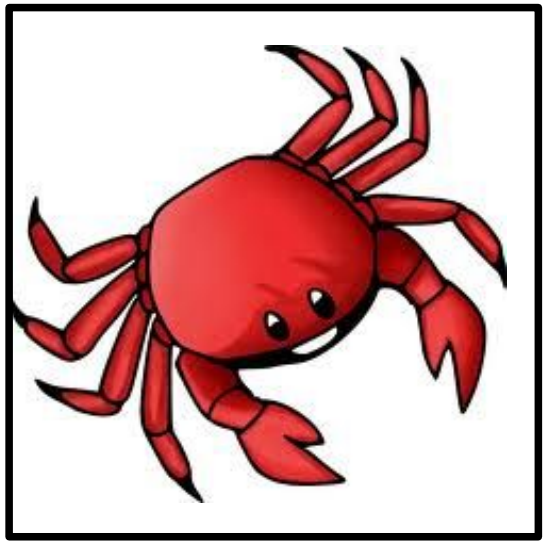

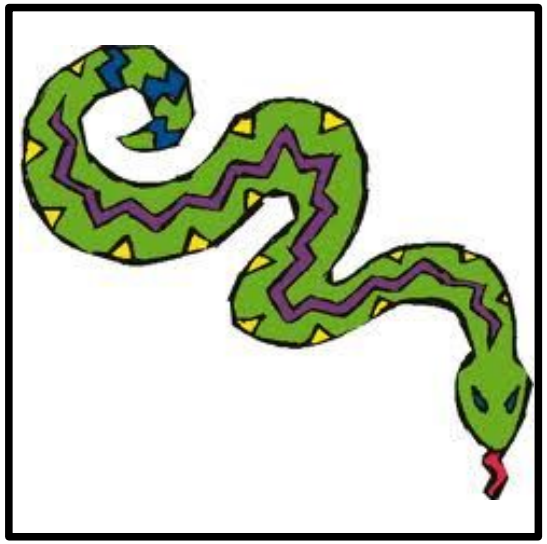

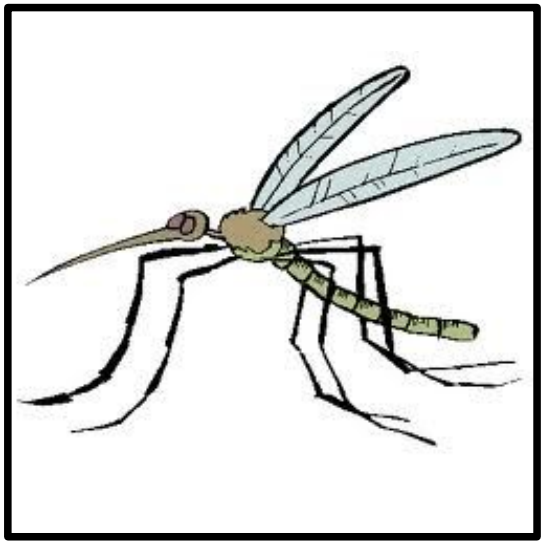

Cherche l'animal que Camille déteste.
Il n'a pas de pinces.
Il n'a pas de pattes.

De quel animal s'agit-il ?

Travail sur la non propriété

Chercher la bonne réponse en procédant par élimination.

A.10

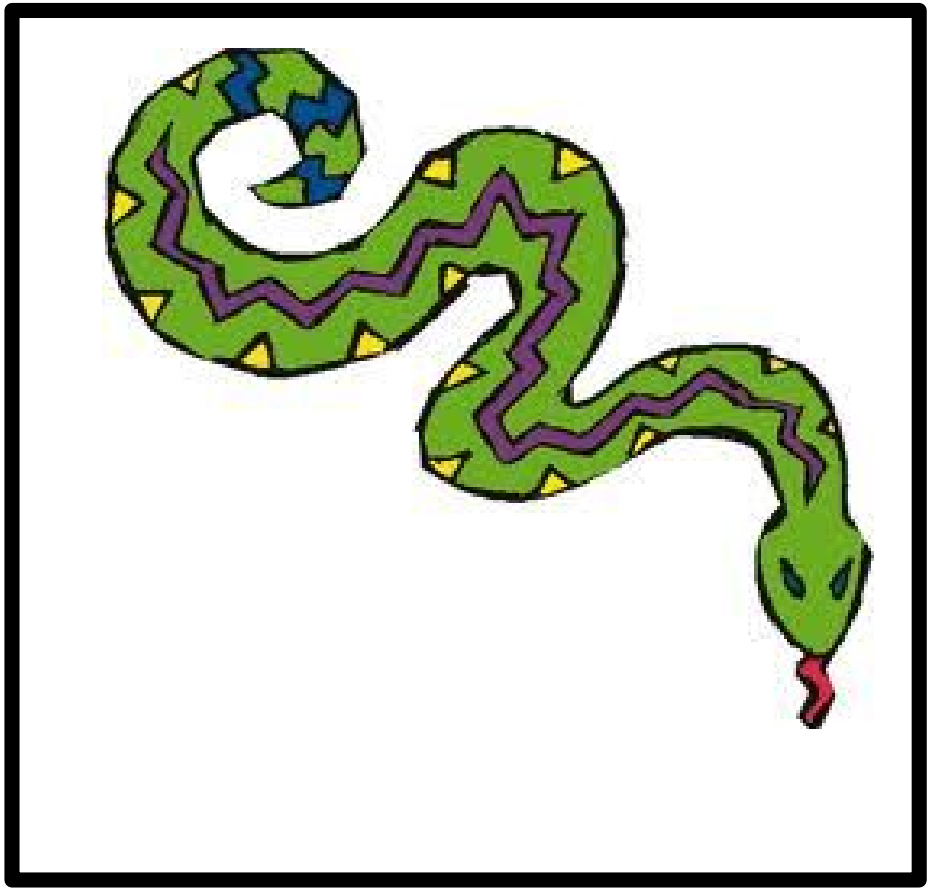

Camille déteste le serpent.

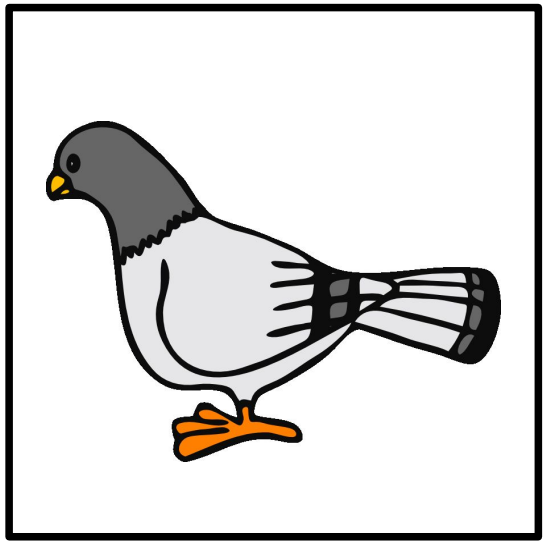

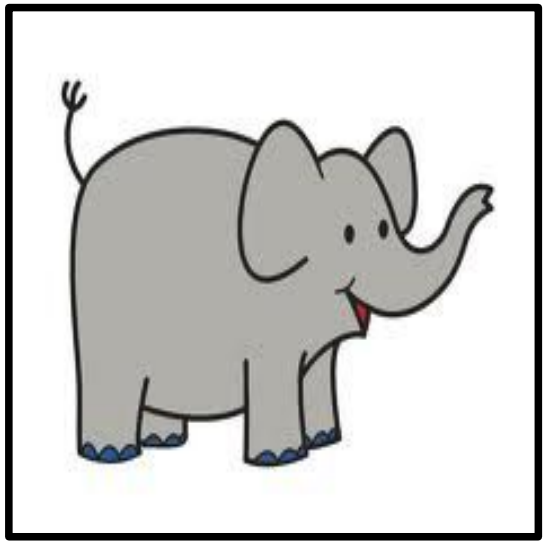

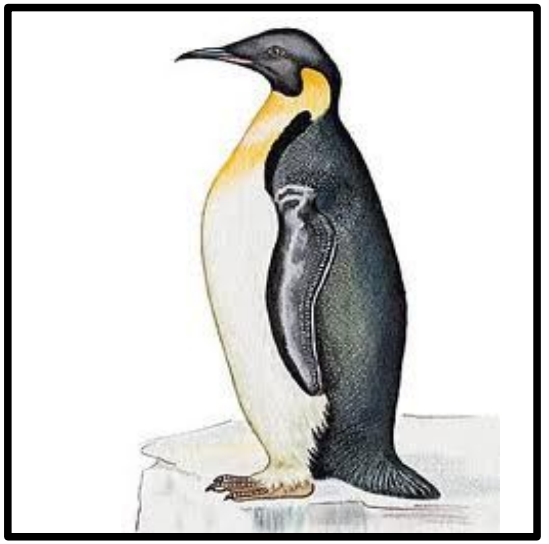

Cherche l'animal qui n'a pas 4 pattes et qui ne sait pas nager.

De quel animal s'agit-il ?

Travail sur la non propriété

Chercher la bonne réponse en procédant par élimination.

A.11

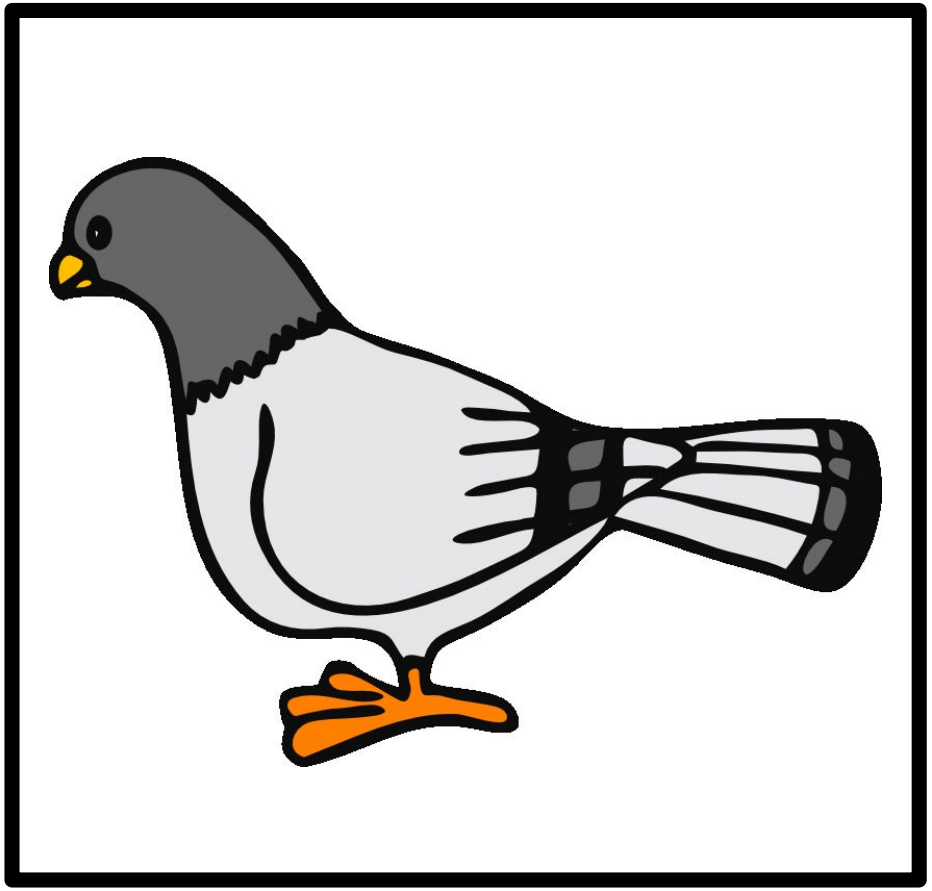

C'est le pigeon.

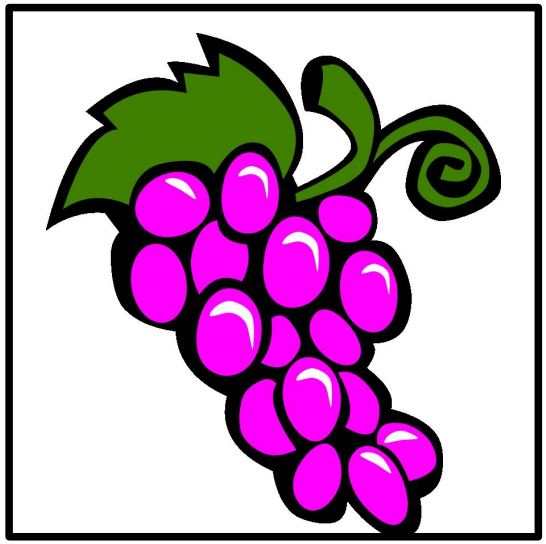

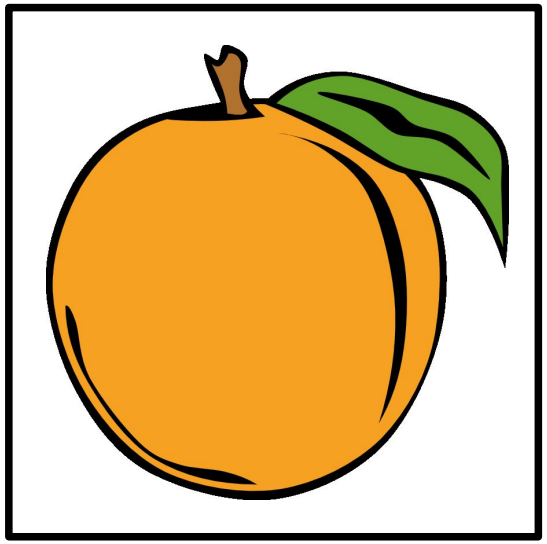

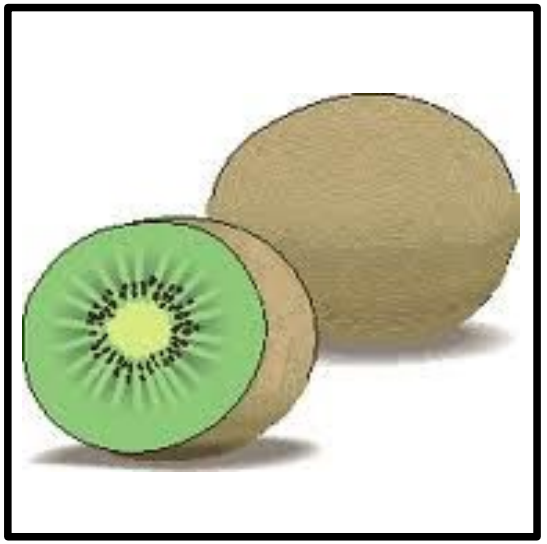

Observe bien ces 3 fruits. J'en ai choisi un.
Il n'a pas de pépins.
Il ne s'épluche pas.

Quel fruit ai-je choisi ?

Travail sur la non propriété

Chercher la bonne réponse en procédant par élimination.

A.12

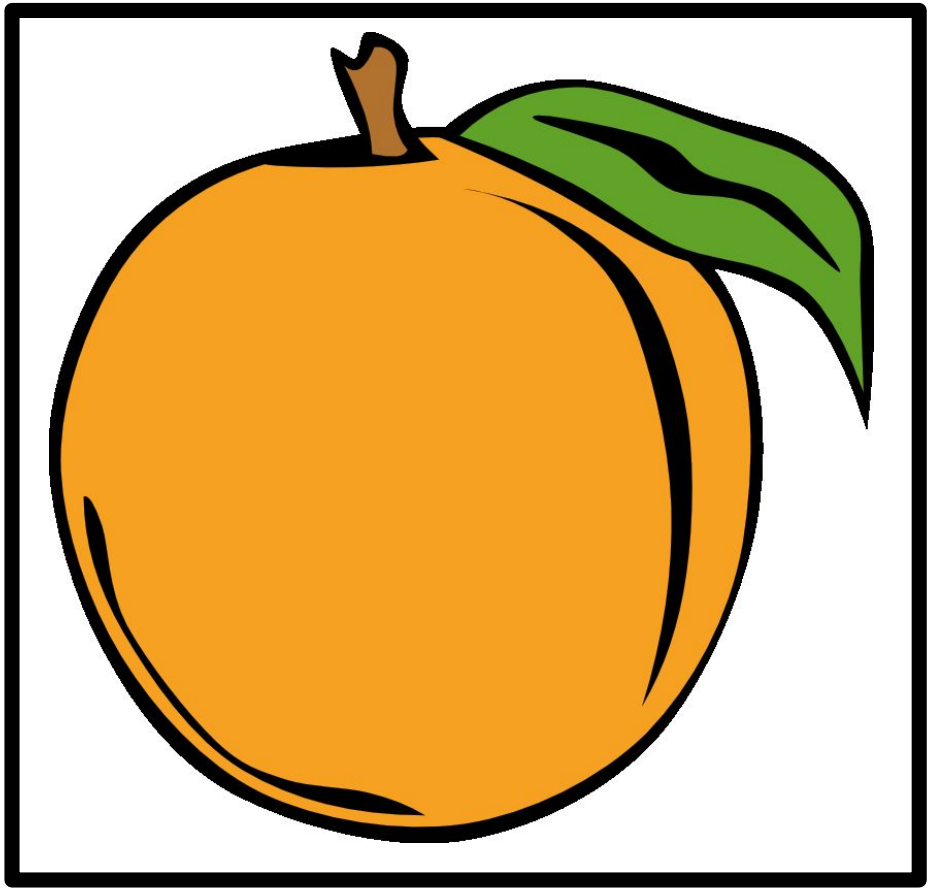

J'ai choisi l'abricot.

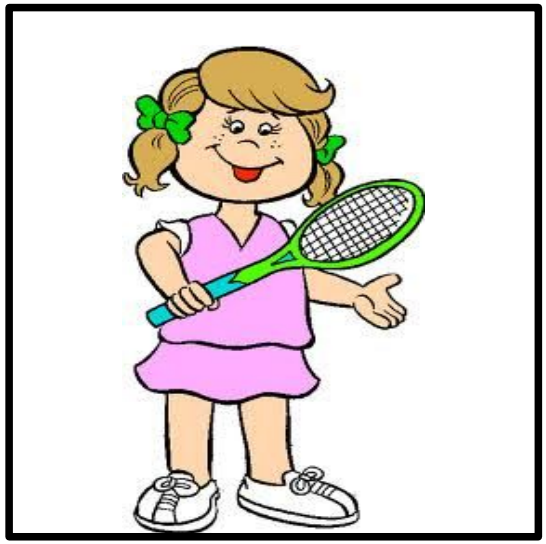

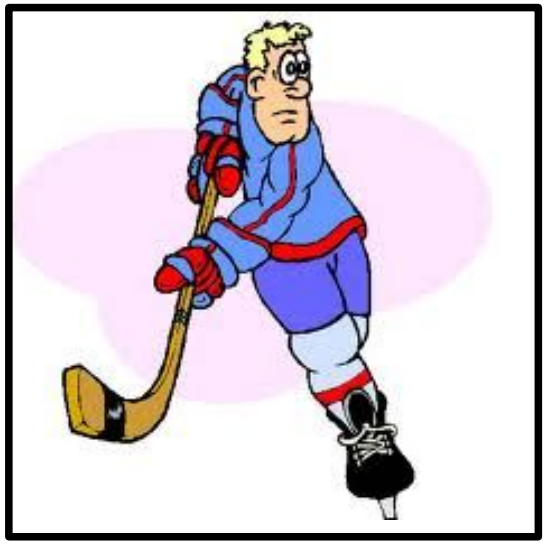

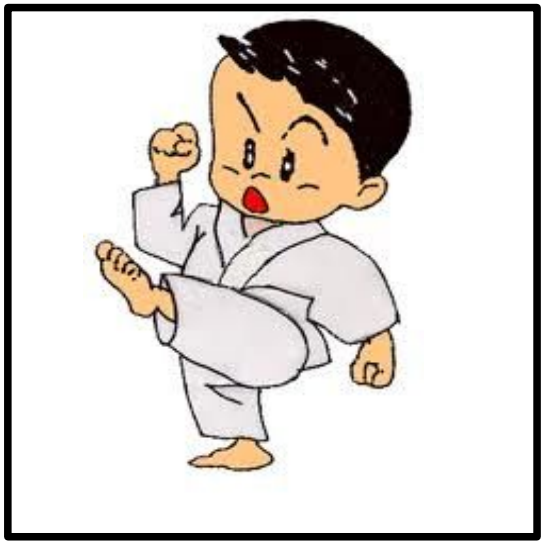

Marie fait du sport.
Elle ne se sert pas de raquette.
Elle n'a pas besoin de patins.

Quel sport Marie fait-elle ?

Travail sur la non propriété

Chercher la bonne réponse en procédant par élimination.

A.13

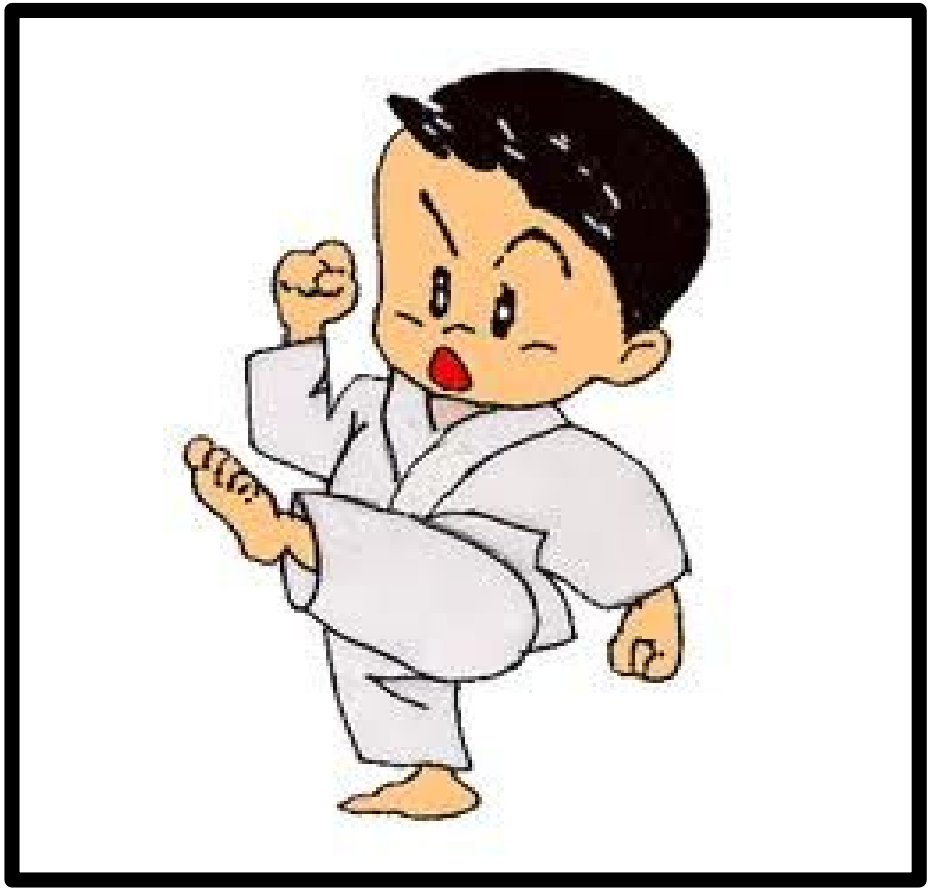

Marie fait du karaté.

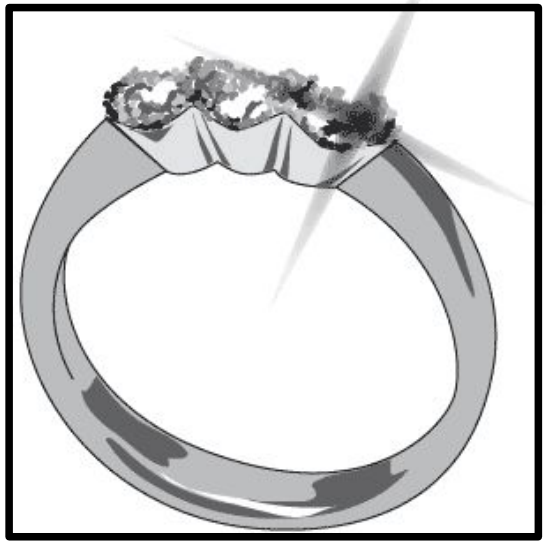

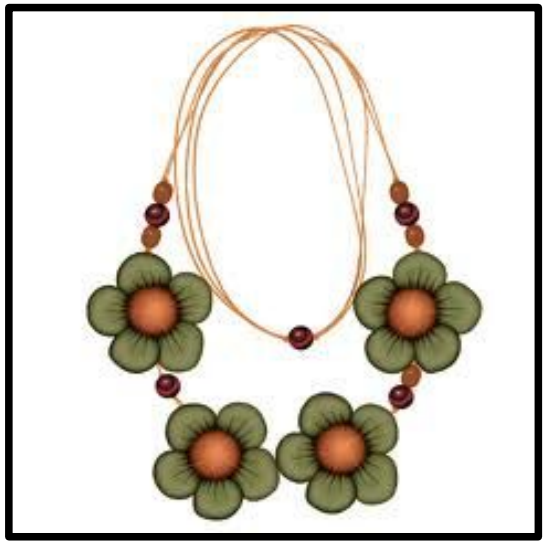

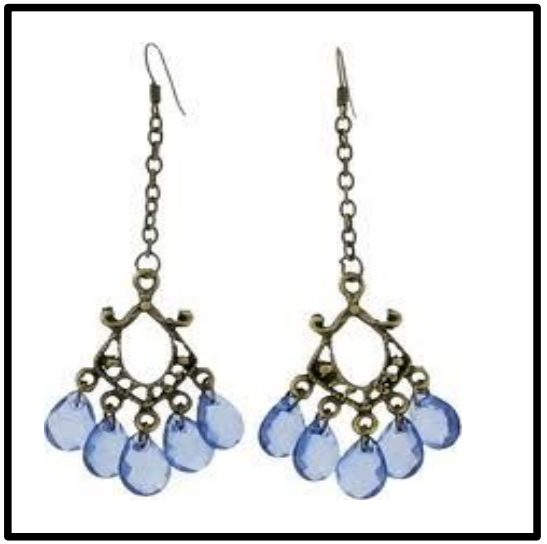

Julien a offert un bijou à Stéphanie.
On ne le porte pas autour du cou.
On ne le porte pas aux oreilles.

De quel bijou s'agit-il ?

Travail sur la non propriété

Chercher la bonne réponse en procédant par élimination.

A.14

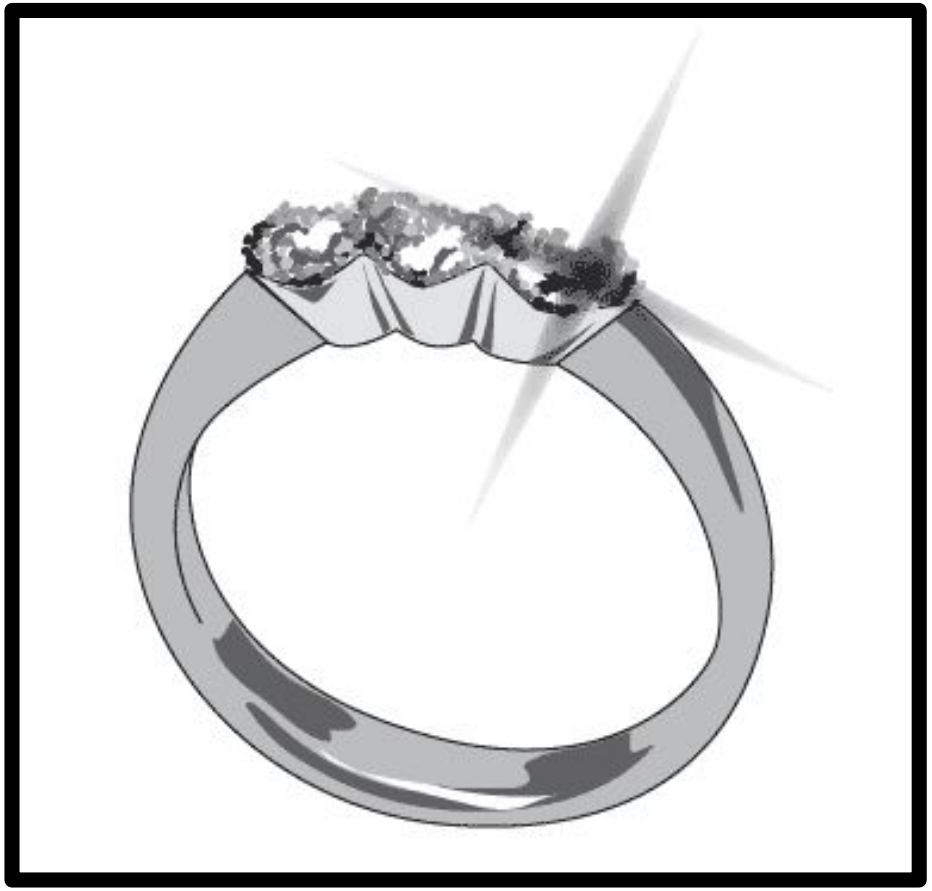

Julien a offert une bague.

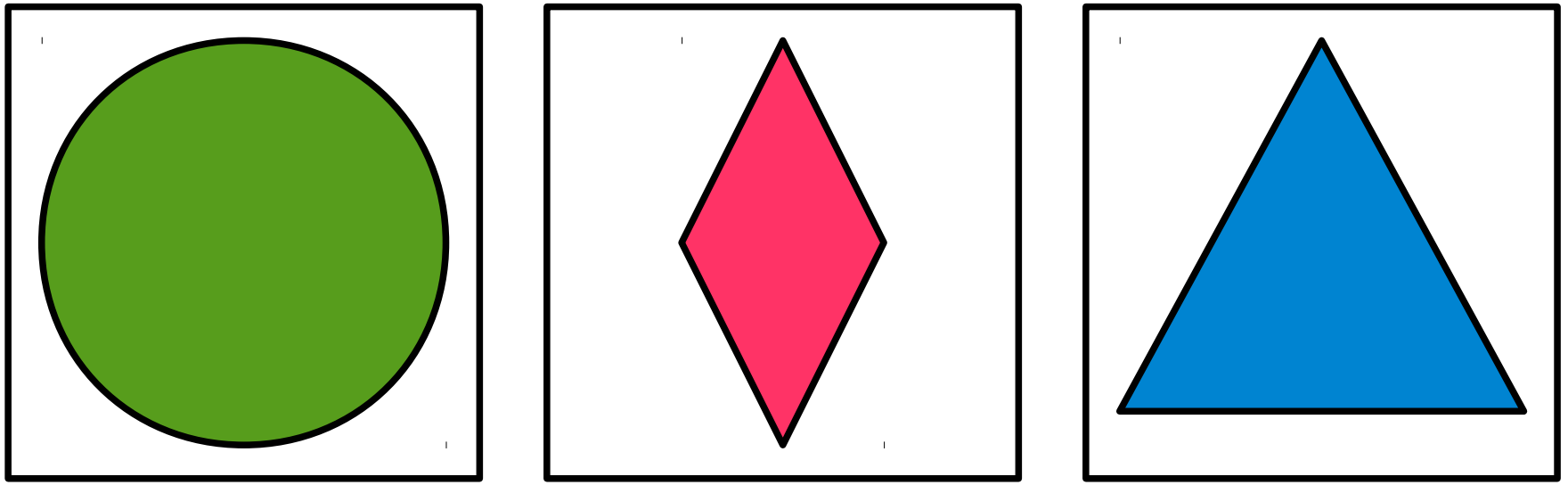

Voici 3 formes.
Gabriel en cache une. Elle n'est pas ronde.
Elle n'est pas rose.

Quelle forme Gabriel a-t-il cachée ?

Travail sur la non propriété

Chercher la bonne réponse en procédant par élimination.

A.15

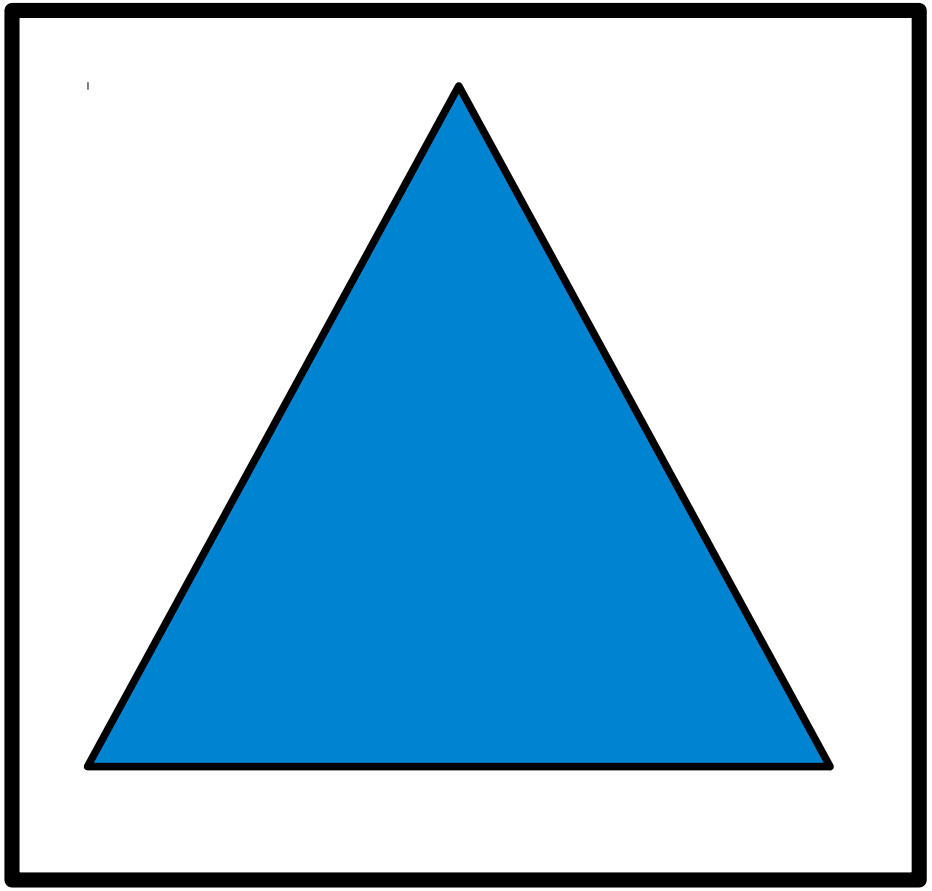

Gabriel a caché le triangle.

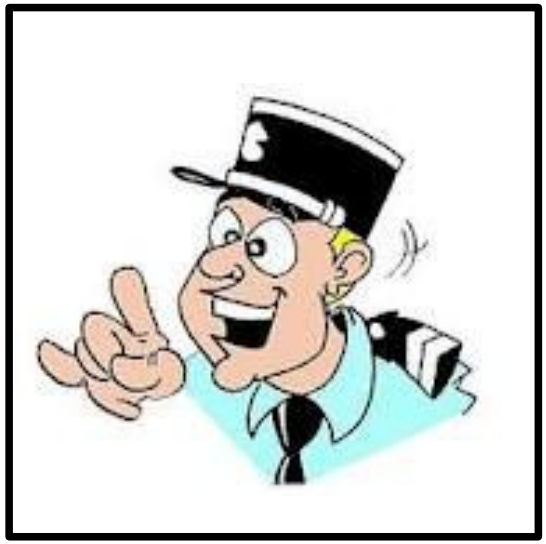

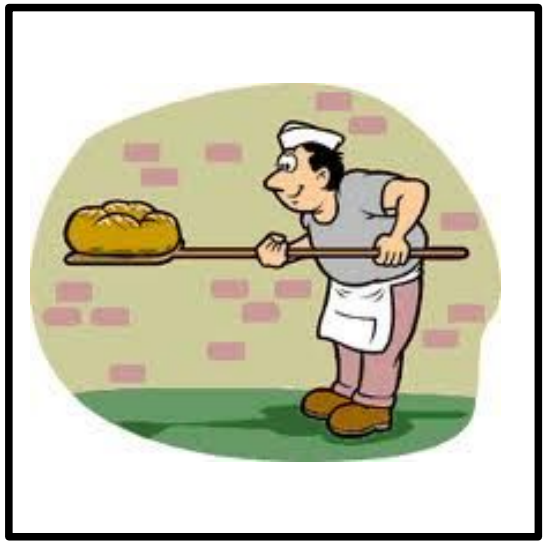

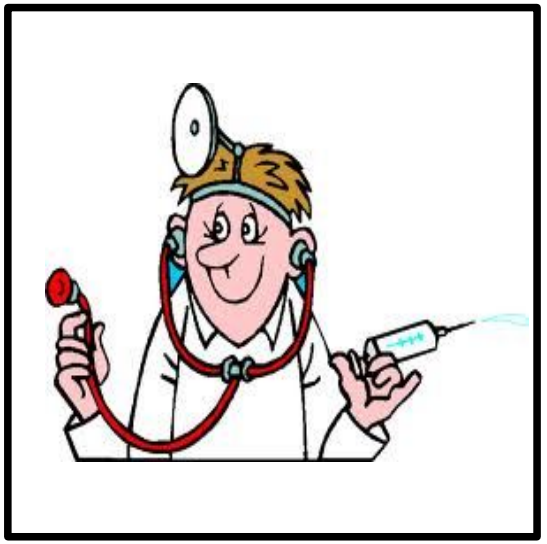

Quel est le métier du papa de Mathieu ?

Il ne soigne pas les gens.
Il n'arrête pas les voleurs.

Travail sur la non propriété

Chercher la bonne réponse en procédant par élimination.

A.16

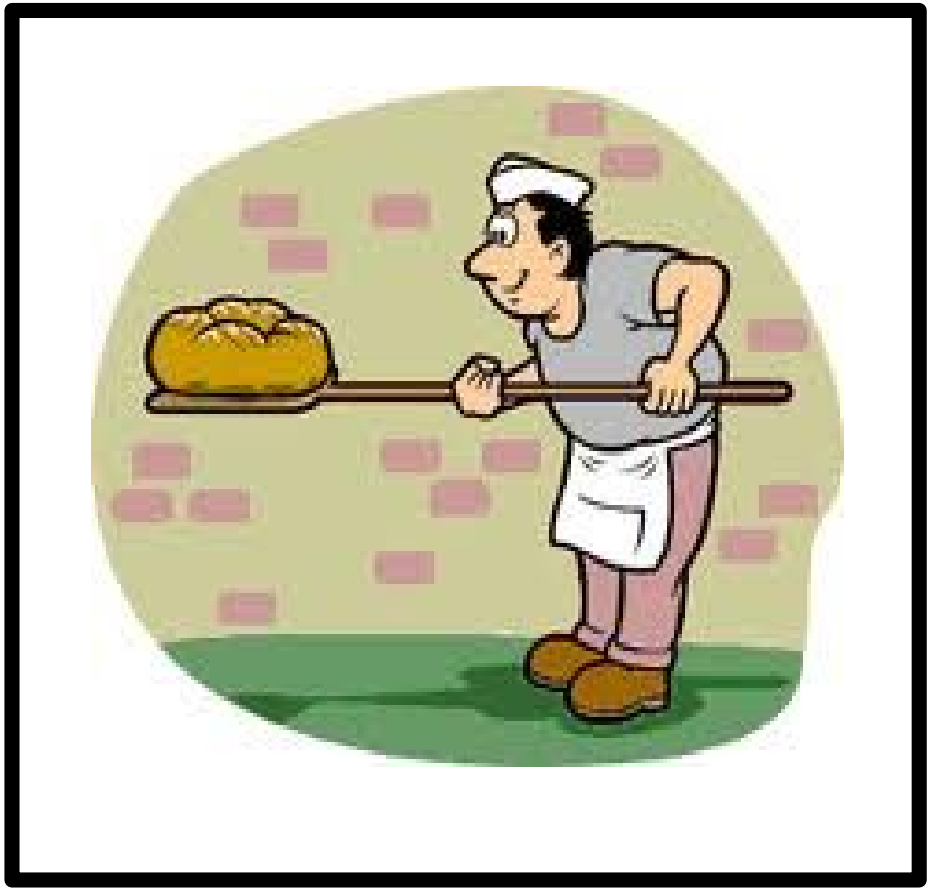

Il est boulanger.

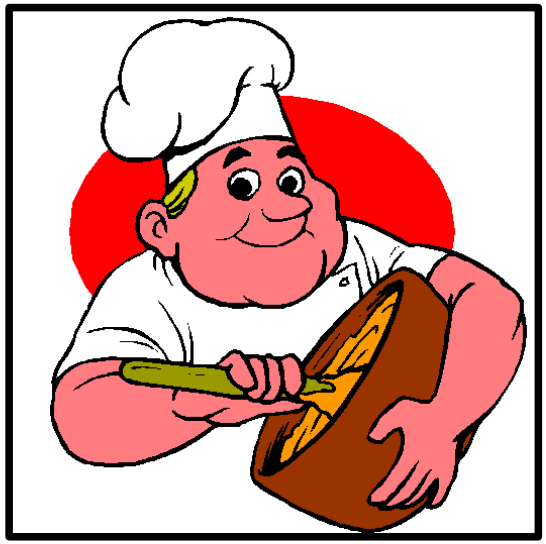

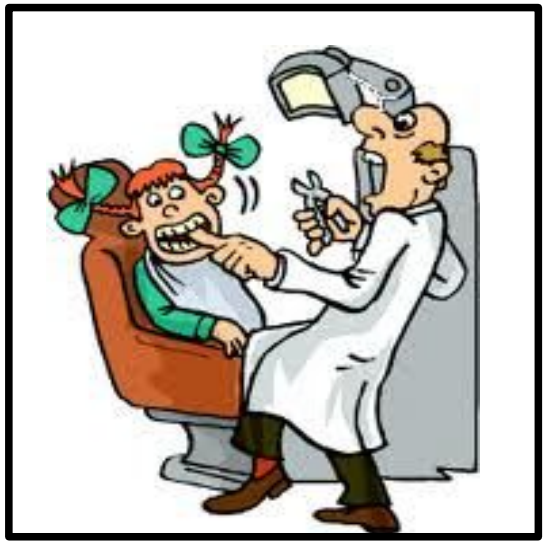

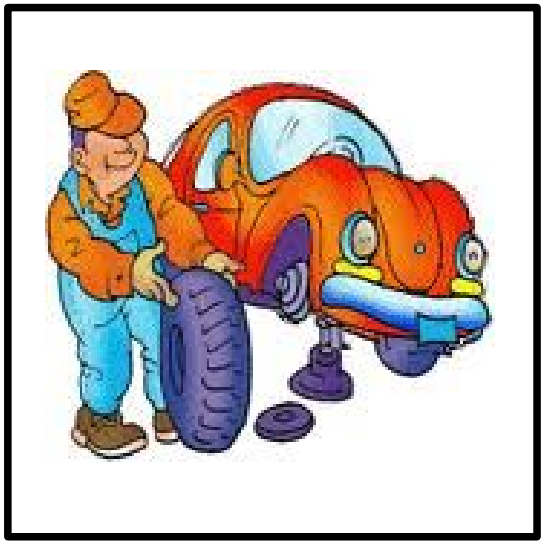

Quel est le métier du papa de Juliette ?

Il ne soigne pas les dents.
Il ne répare pas les voitures.

Travail sur la non propriété

Chercher la bonne réponse en procédant par élimination.

A.17

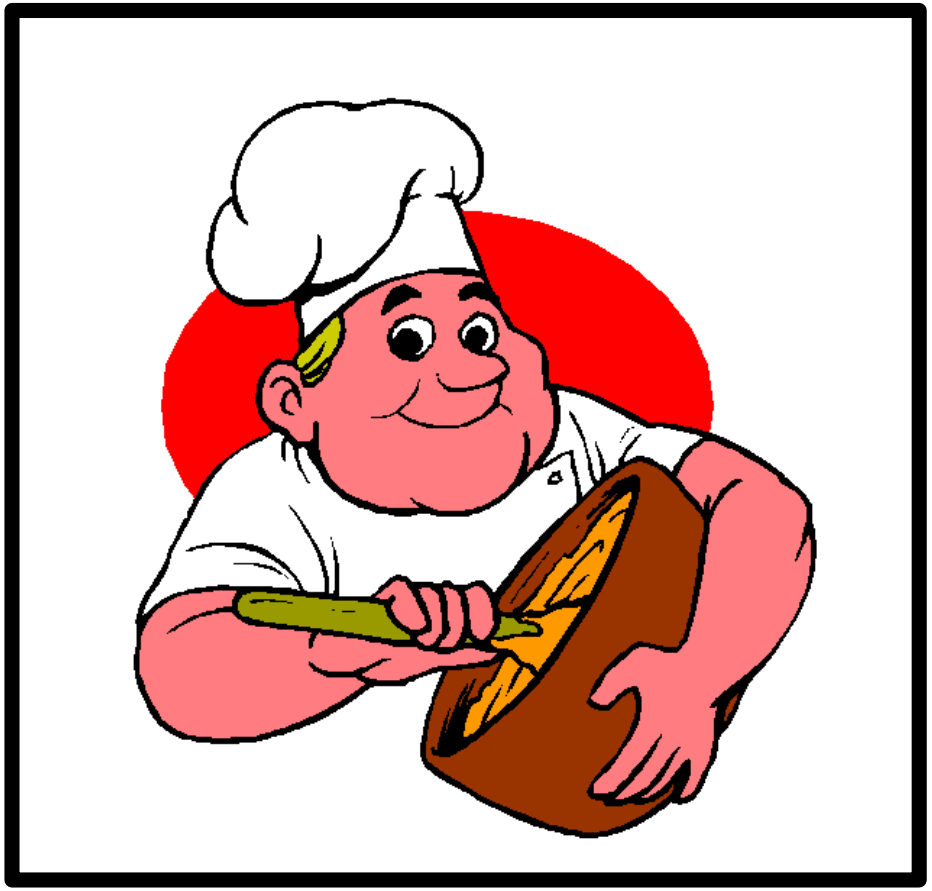

Il est cuisinier.

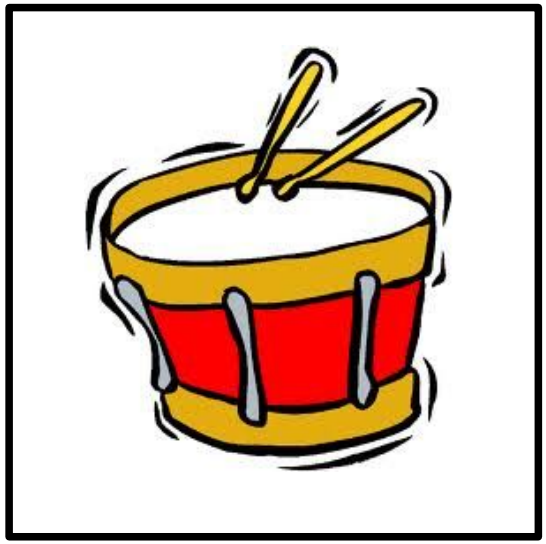

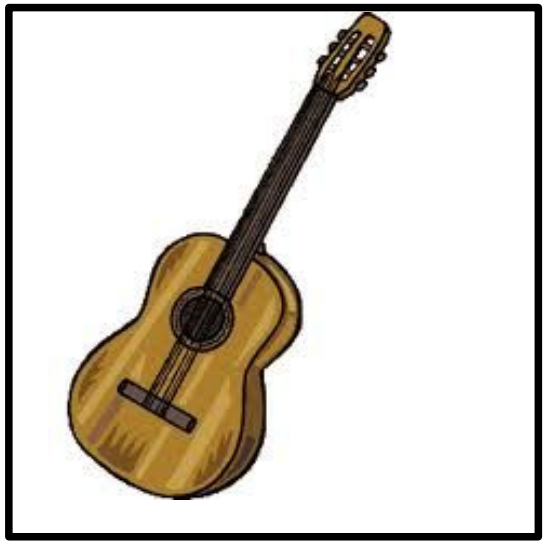

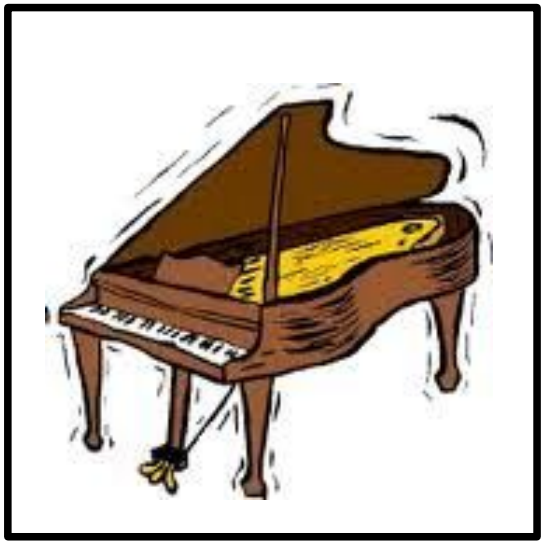

De quels instruments joue Elise ?

Ce n'est ni la guitare, ni le tambour.

Travail sur la non propriété

Chercher la bonne réponse en procédant par élimination.

A.18

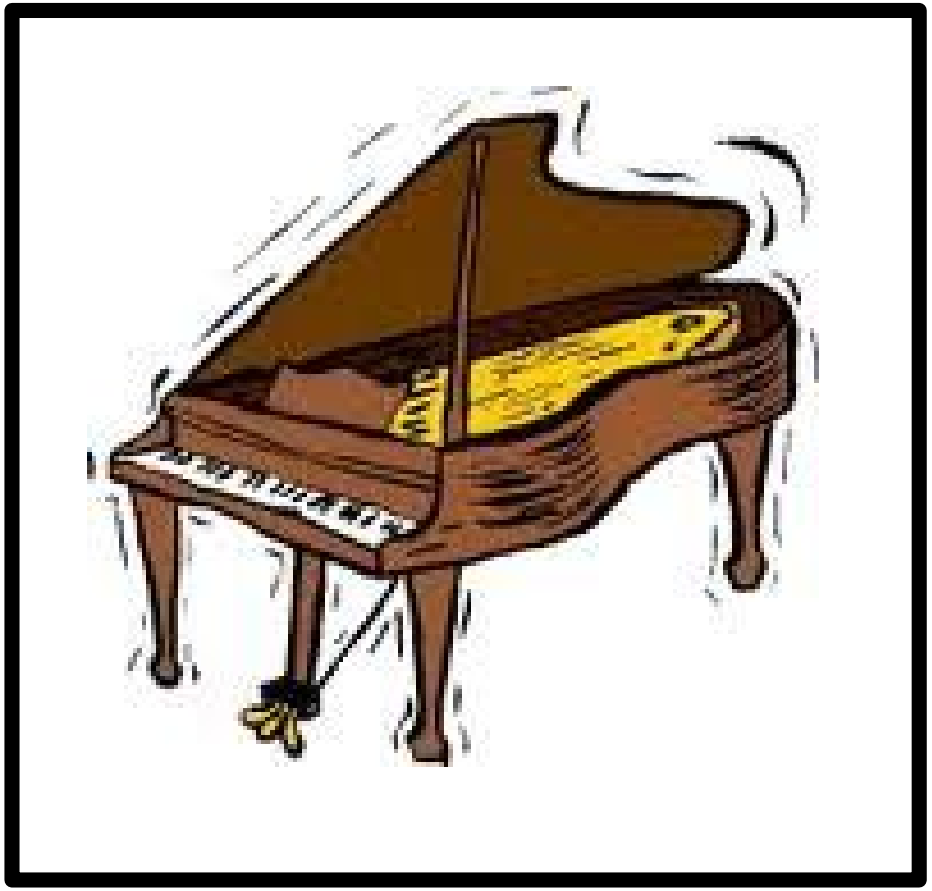

Elise joue du piano.

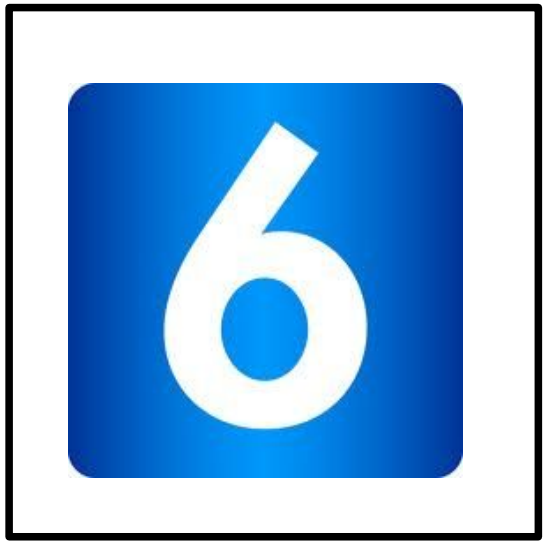

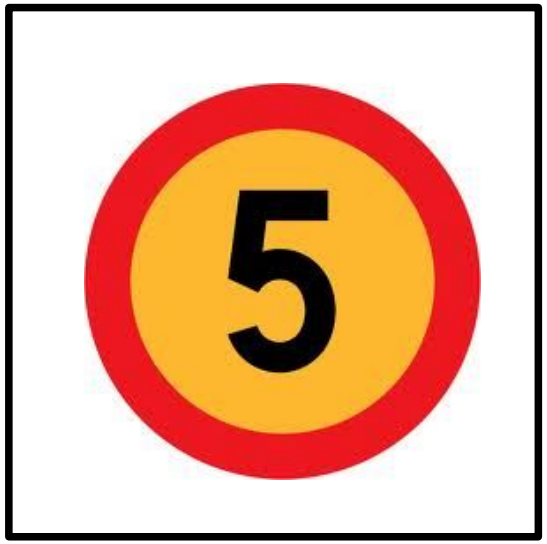

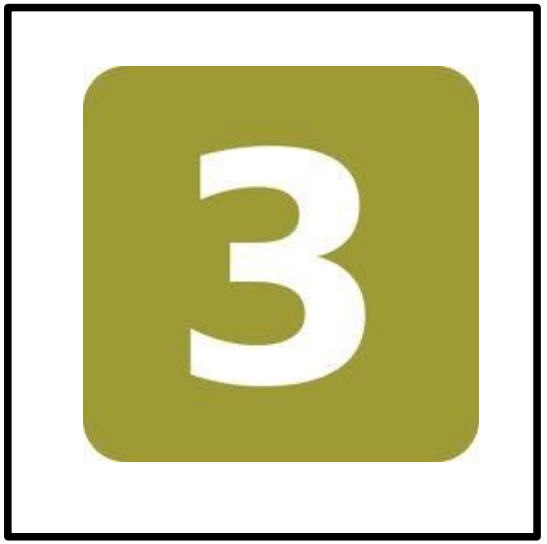

J'ai choisi un nombre.
Ce n'est ni le 3, ni le 6.

Quel nombre ai-je choisi ?

Travail sur la non propriété

Chercher la bonne réponse en procédant par élimination.

A.19

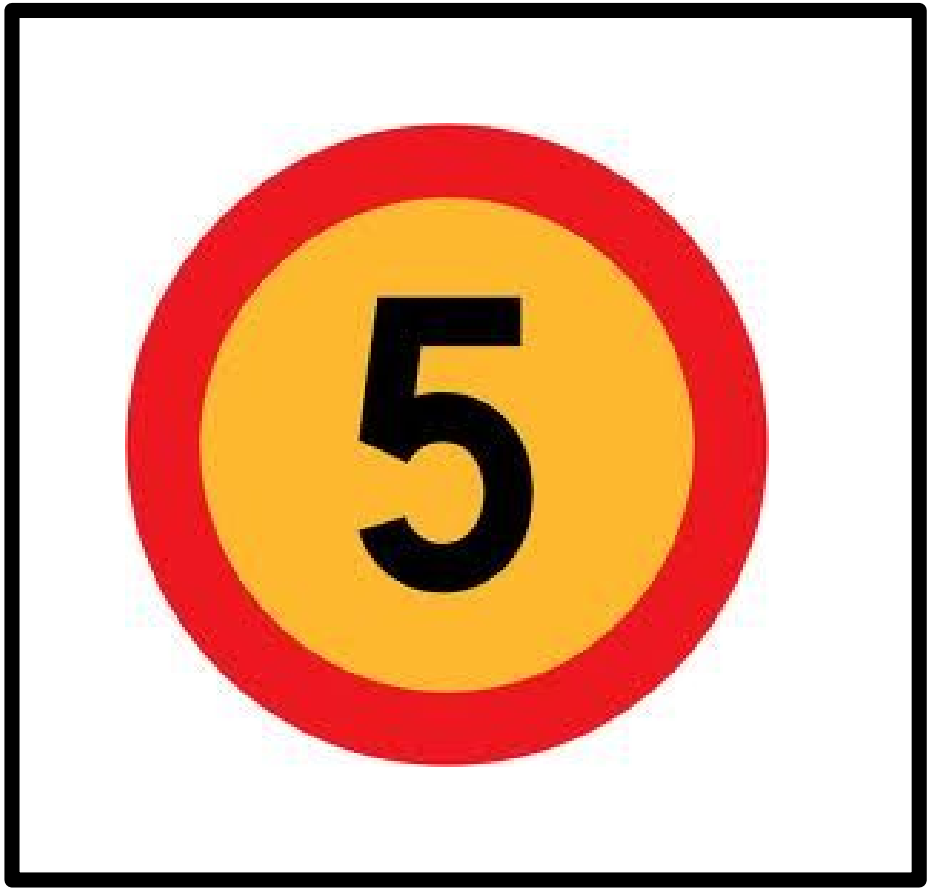

J'ai choisi le 5.

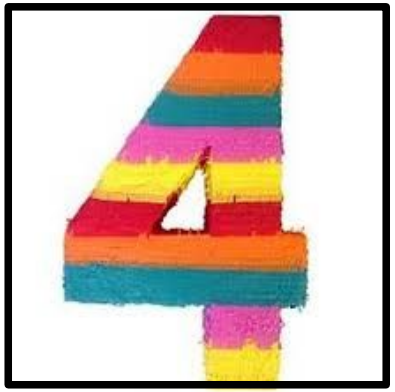

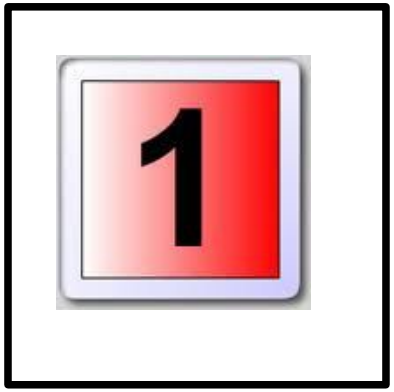

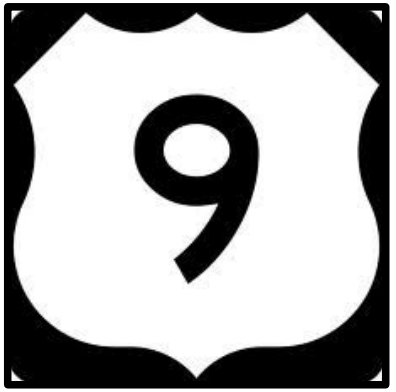

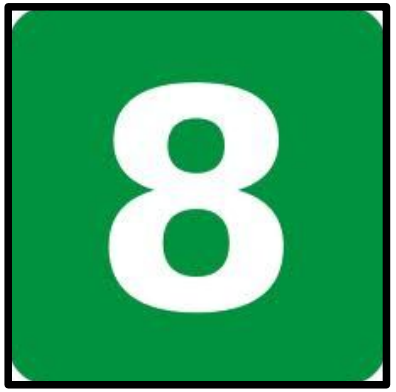

J'ai choisi un nombre.
Le nombre que j'ai choisi est
plus petit que 9 et plus grand que 4.

Quel nombre ai-je choisi ?

Travail sur la non propriété

Chercher la bonne réponse en procédant par élimination.

A.20

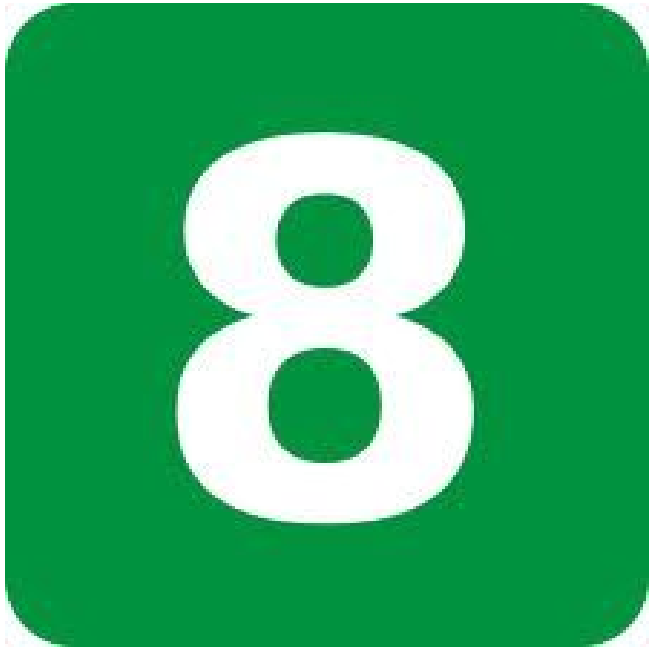

J'ai choisi le 8.

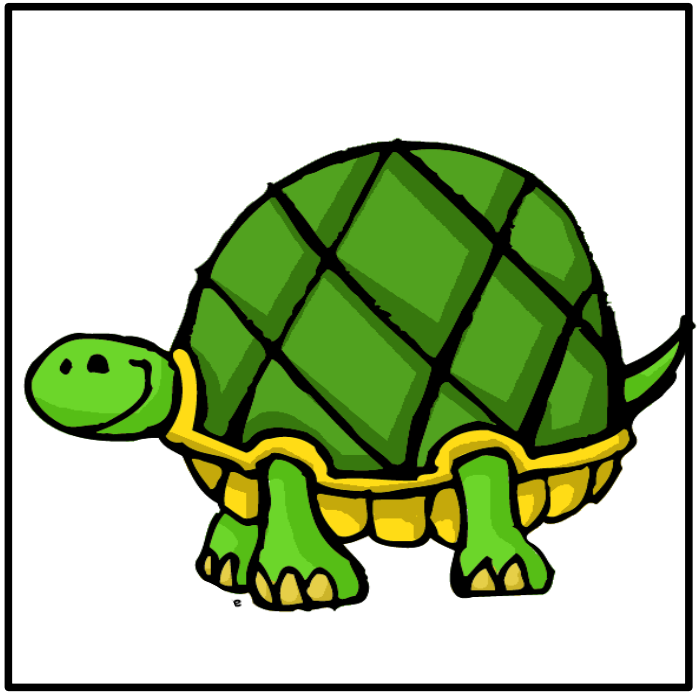

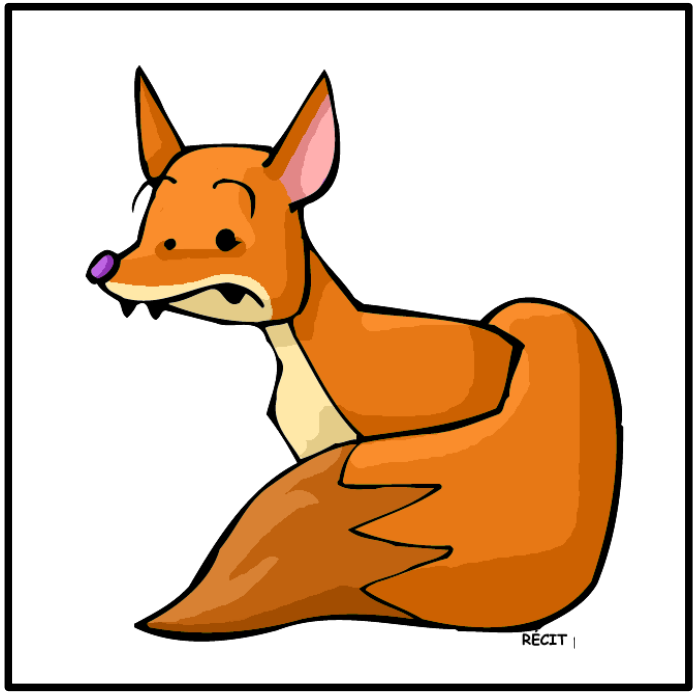

Observe bien des deux animaux.
Celui que j'aime n'a pas de pelage.

Quel est cet animal ?

Travail sur la non propriété

Chercher la bonne réponse en procédant par élimination.

A.1

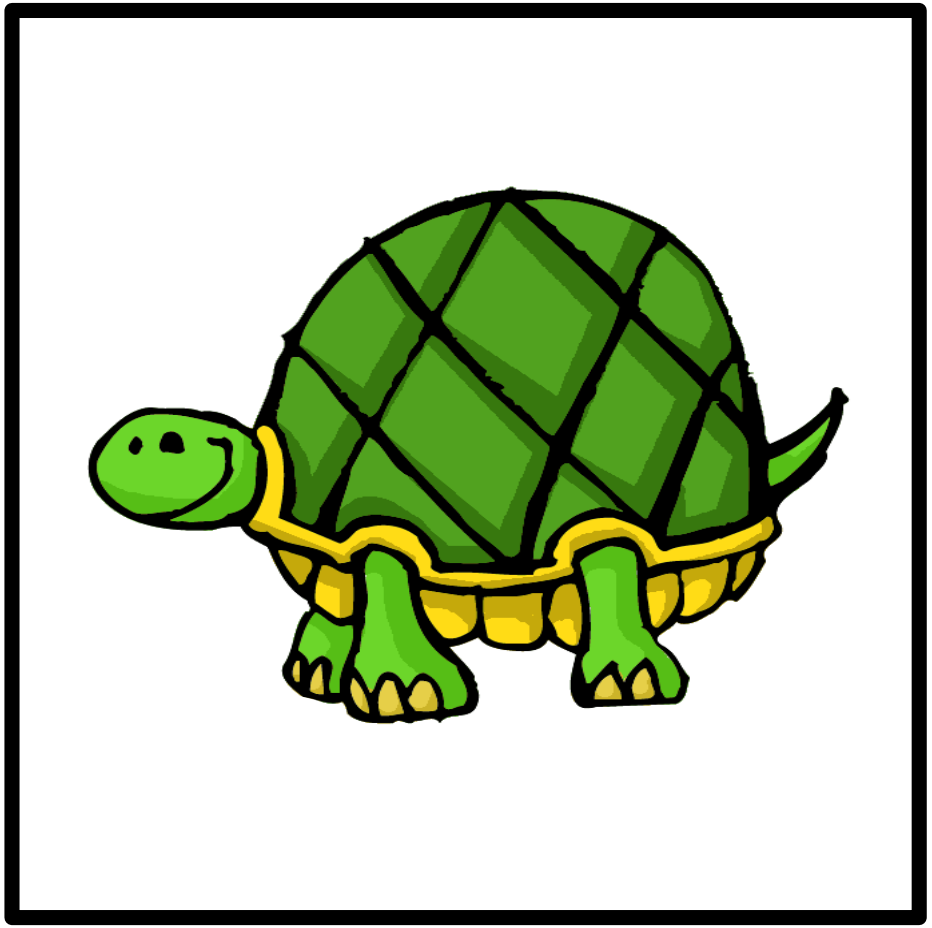

C'est la tortue.

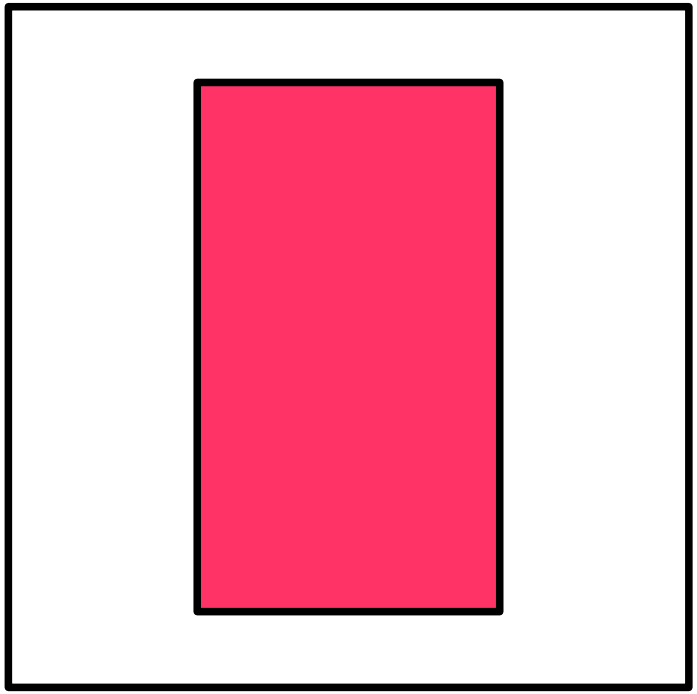

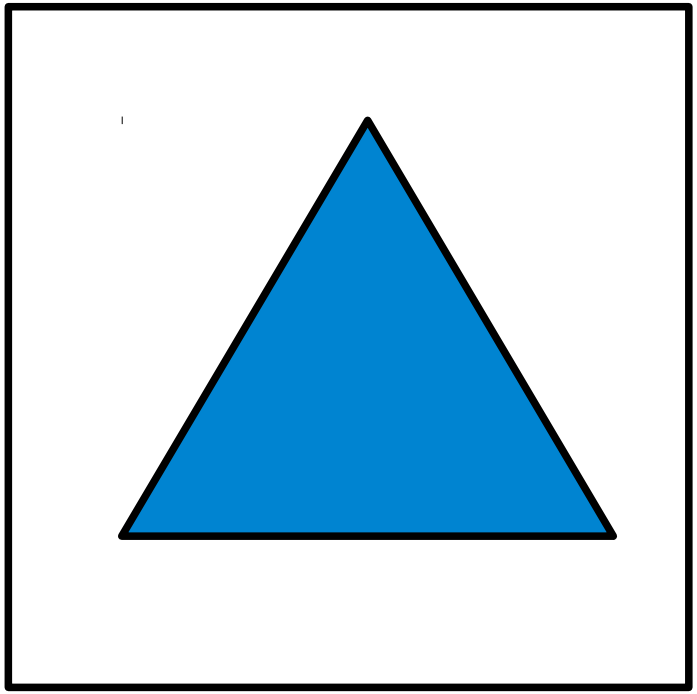

Emeline choisit une forme.
Elle prend celle qui n'est pas bleue.

Quelle forme Emeline a-t-il prise ?

Travail sur la non propriété

Chercher la bonne réponse en procédant par élimination.

A.2

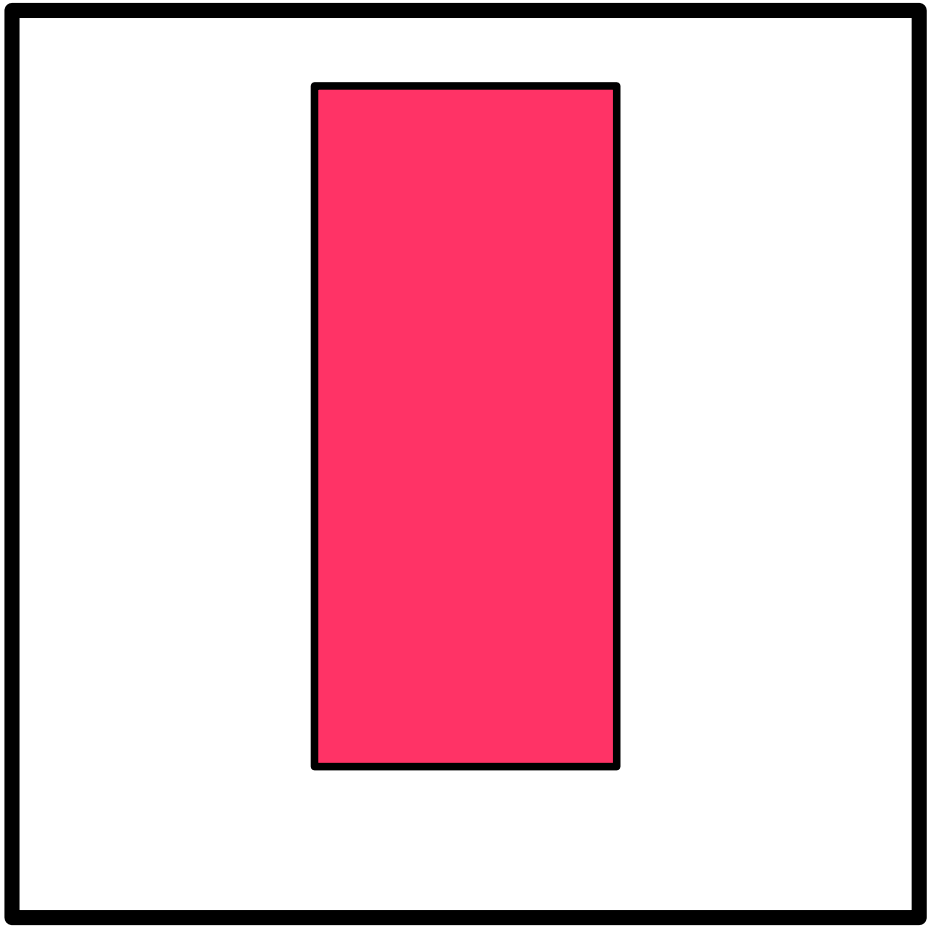

Emeline a choisi le rectangle.

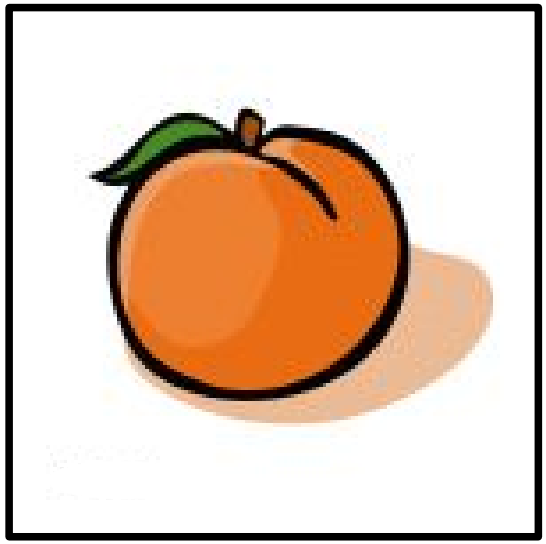

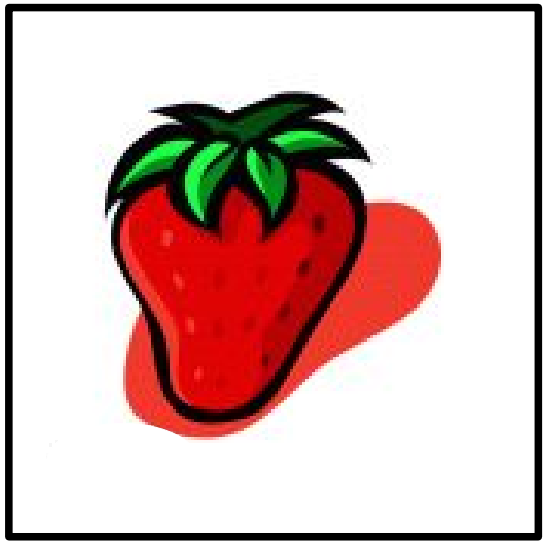

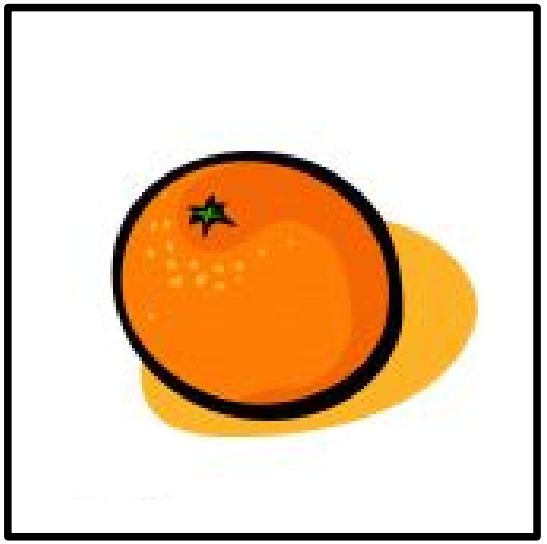

Le fruit que Louis a mangé n'est pas rond.

Quel fruit a-t-il mangé ?

Travail sur la non propriété

Chercher la bonne réponse en procédant par élimination.

A.3

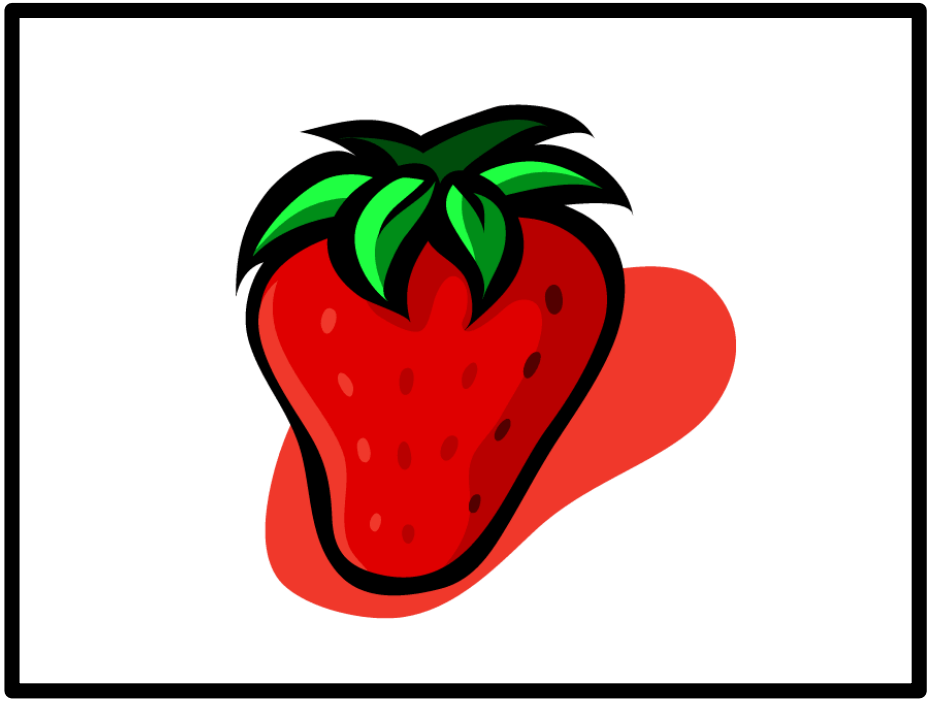

Louis a mangé une fraise.

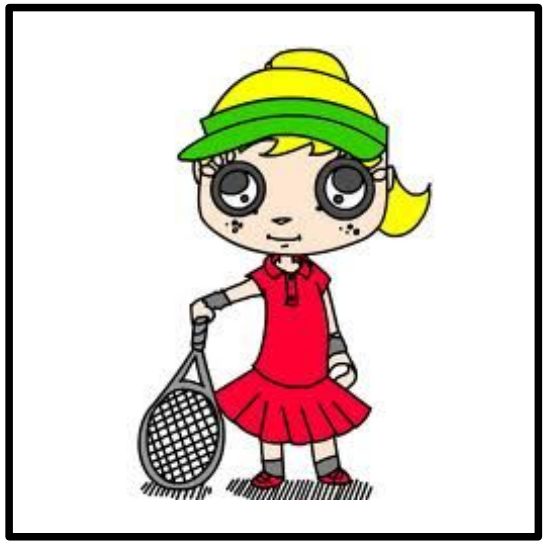

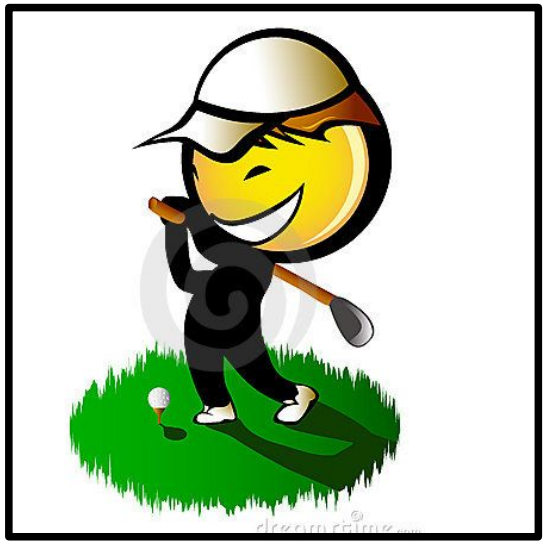

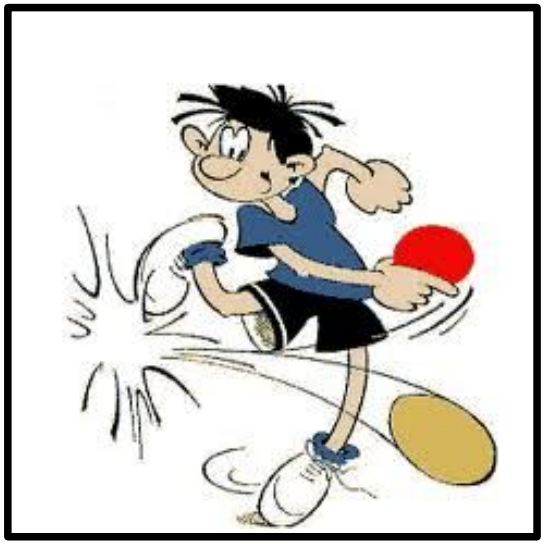

Côme fait du sport.
Son sport préféré ne se joue pas avec une raquette.

Quel est le sport préféré de Côme ?

Travail sur la non propriété

Chercher la bonne réponse en procédant par élimination.

A.4

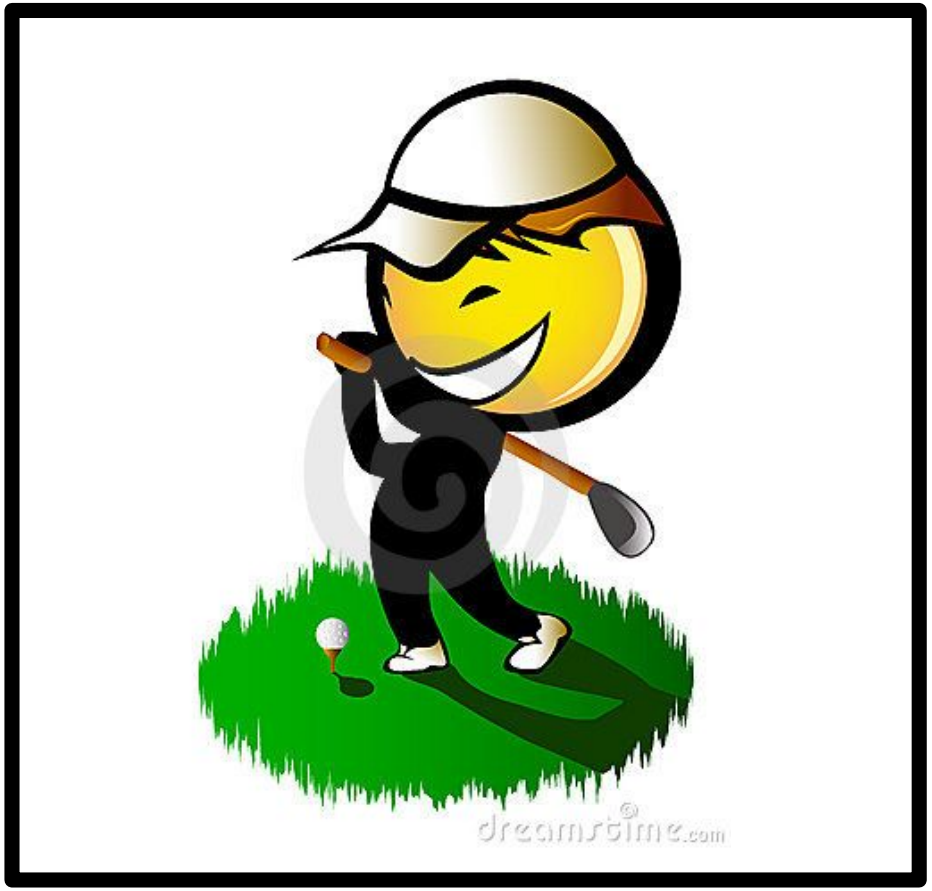

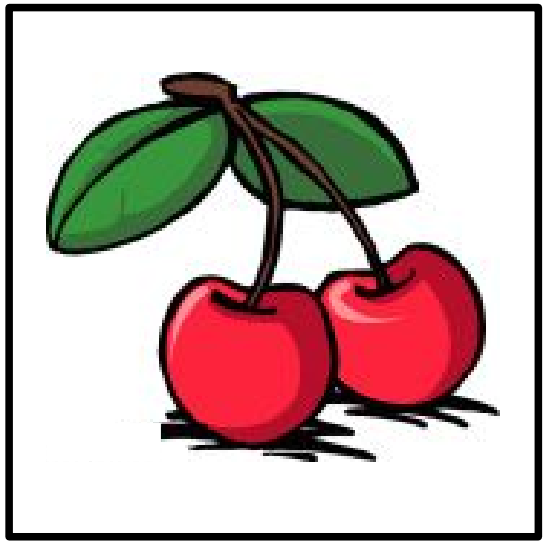

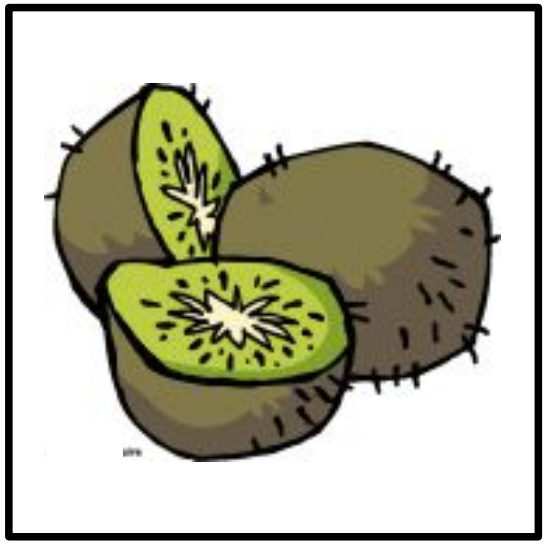

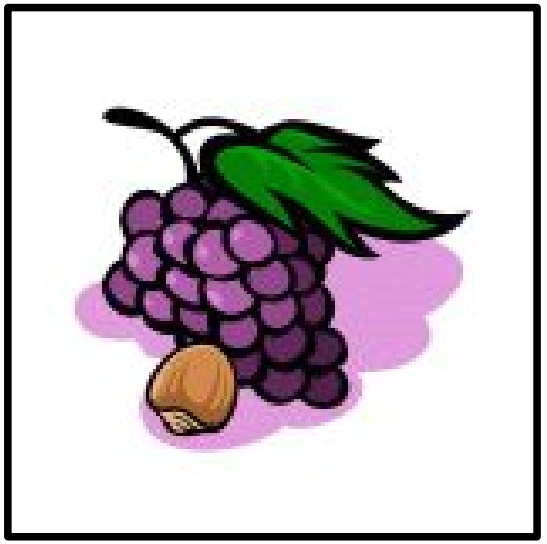

Côme fait du golf.

Julie a acheté des fruits au marché.
Ils n'ont pas de pépins.

Quels fruits a-t-elle achetés ?

Travail sur la non propriété

Chercher la bonne réponse en procédant par élimination.

A.5

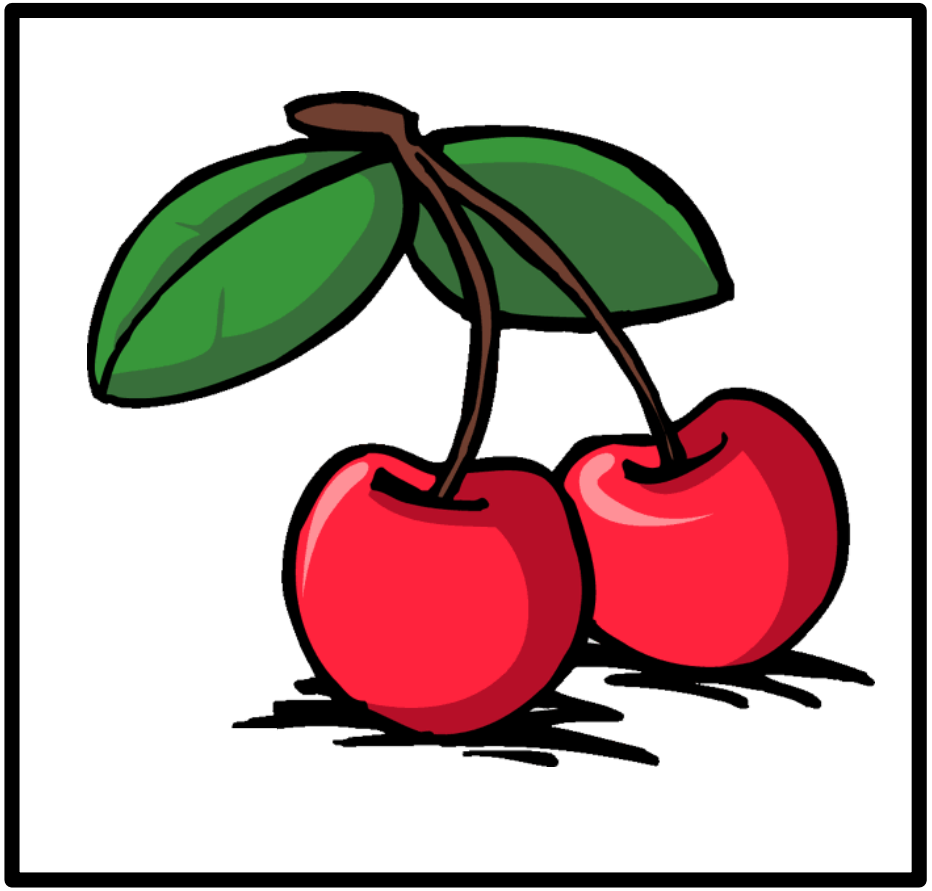

Julie a acheté des cerises.

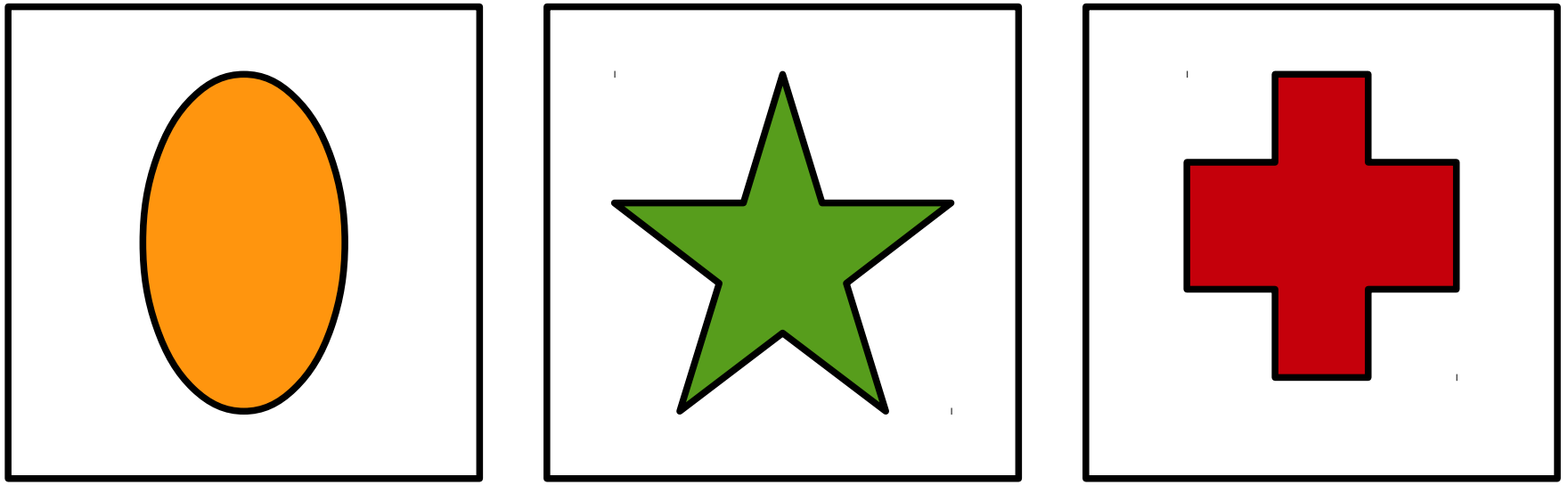

Observe bien ces 3 formes.
Je choisis celle qui n'a pas de côté.

Quelle est cette forme ?

Travail sur la non propriété

Chercher la bonne réponse en procédant par élimination.

A.6

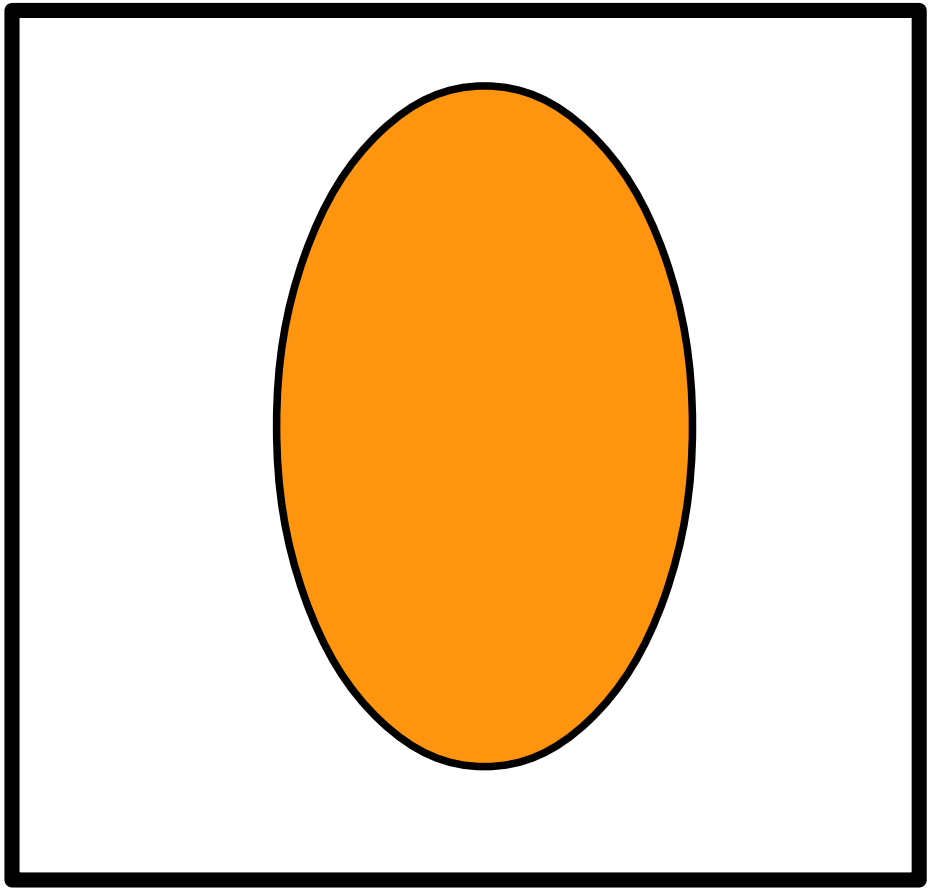

J'ai choisi l'ovale.

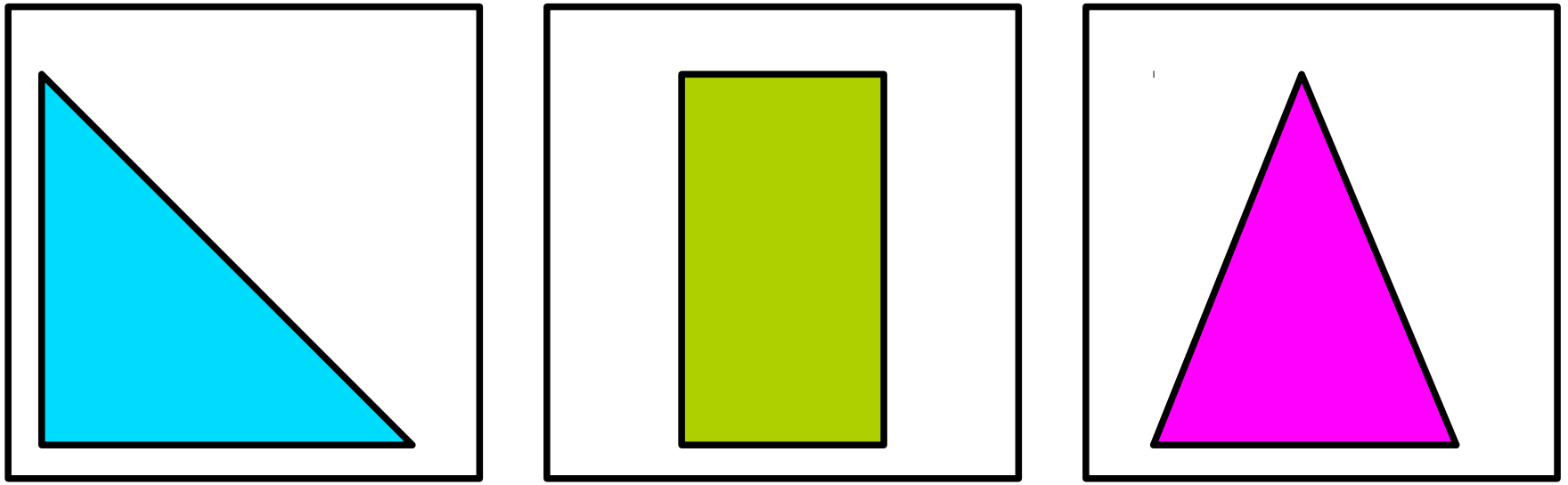

Observe bien ces 3 formes.
J'en choisis une.
Celle que je choisis n'a pas 3 côtés.

Quelle est cette forme ?

Travail sur la non propriété

Chercher la bonne réponse en procédant par élimination.

A.7

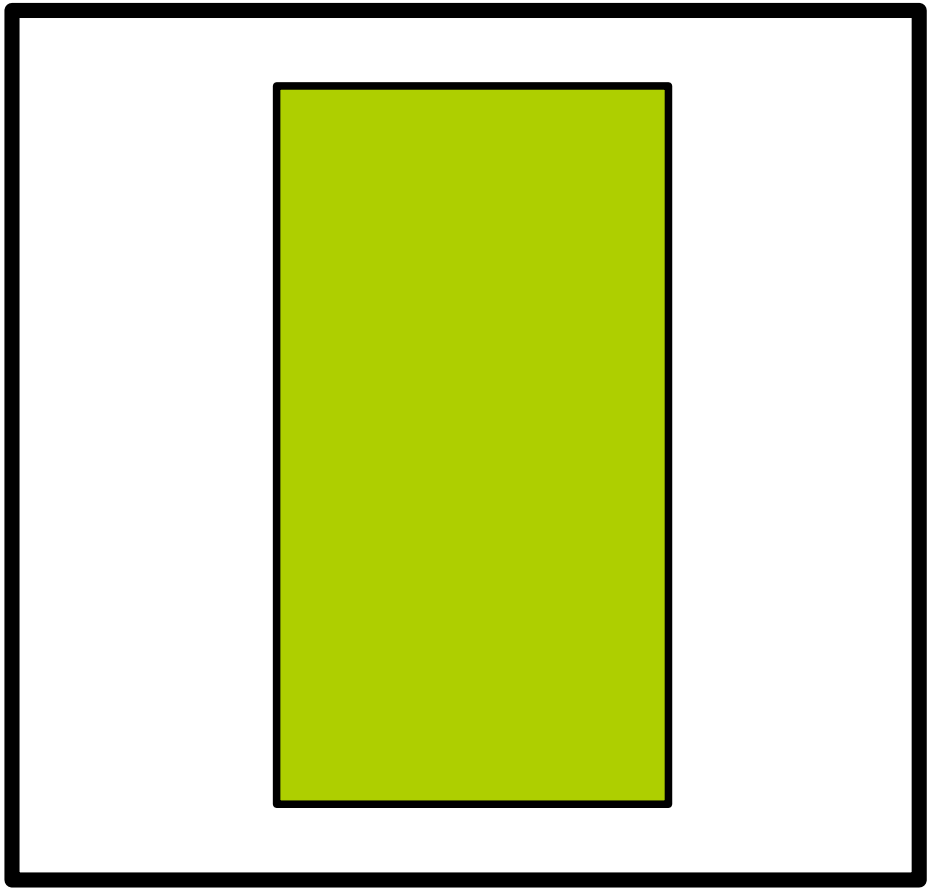

Je choisis le rectangle.

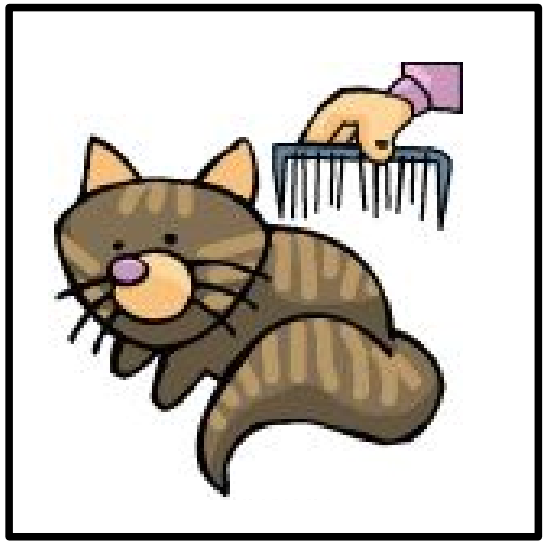

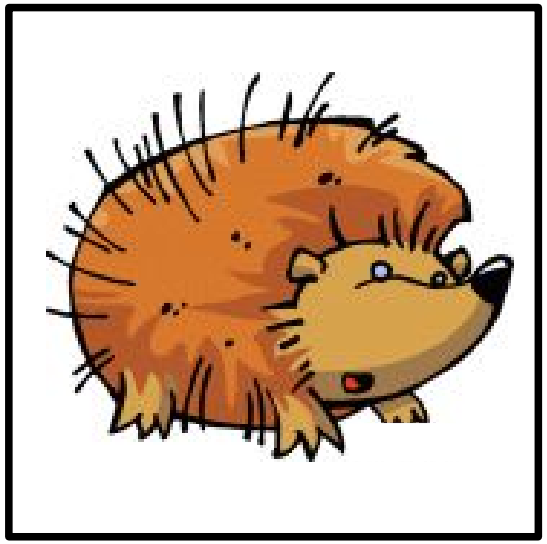

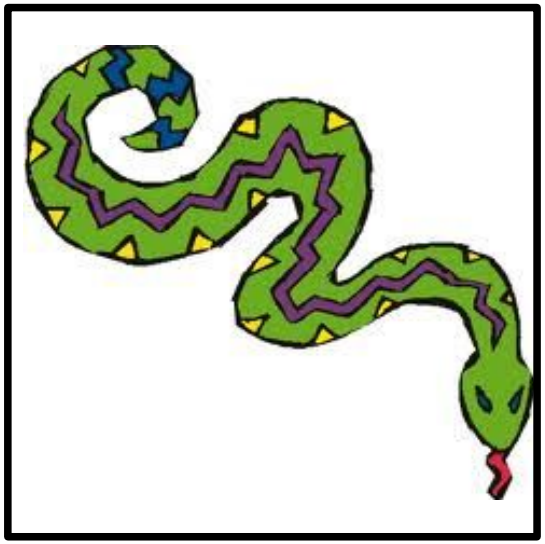

Aurélie a trouvé un animal.
Il n'a pas de poil.
Il n'a pas de d'écaille.

Quel animal Aurélie a-t-elle trouvé ?

Travail sur la non propriété

Chercher la bonne réponse en procédant par élimination.

A.8

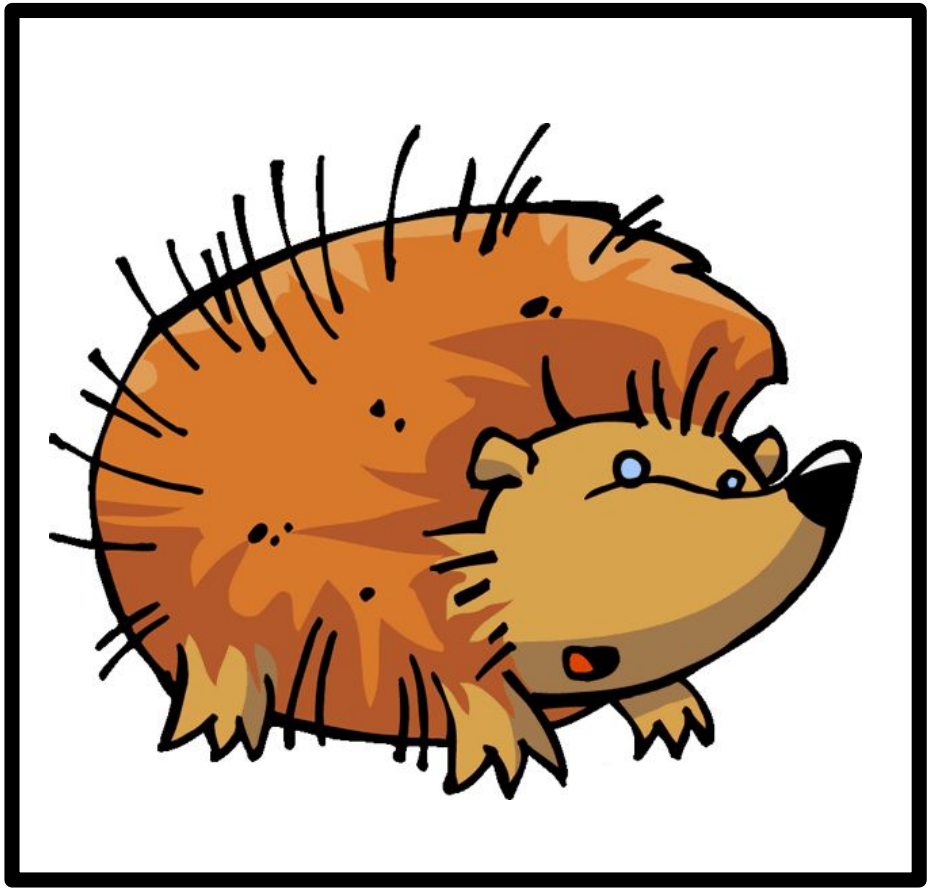

Aurélie a trouvé un hérisson.

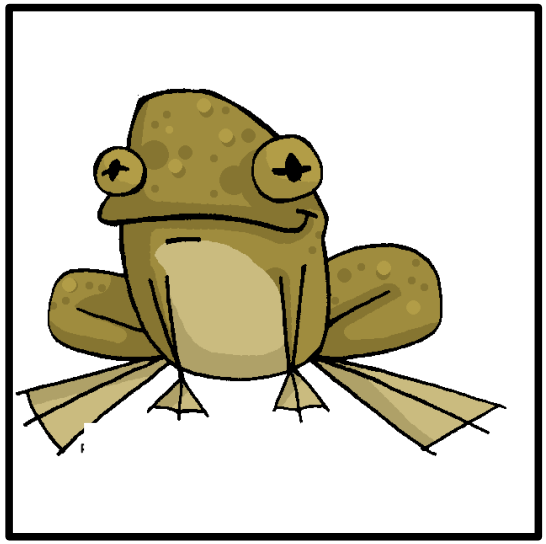

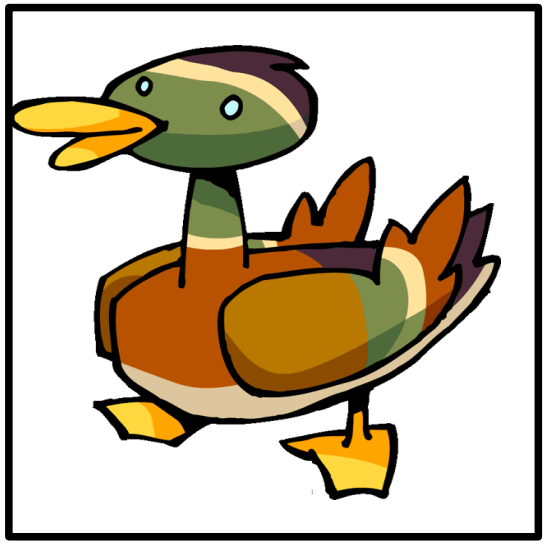

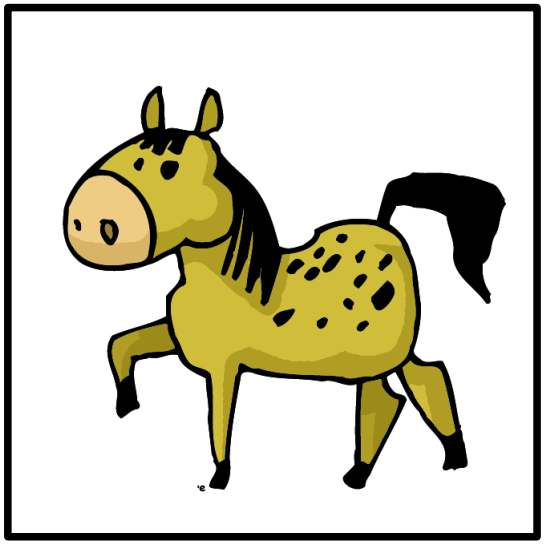

Cherche quel est mon animal préféré.
Il ne caquète pas !
Il ne hennit pas !

De quel animal s'agit-il ?

Travail sur la non propriété

Chercher la bonne réponse en procédant par élimination.

A.9

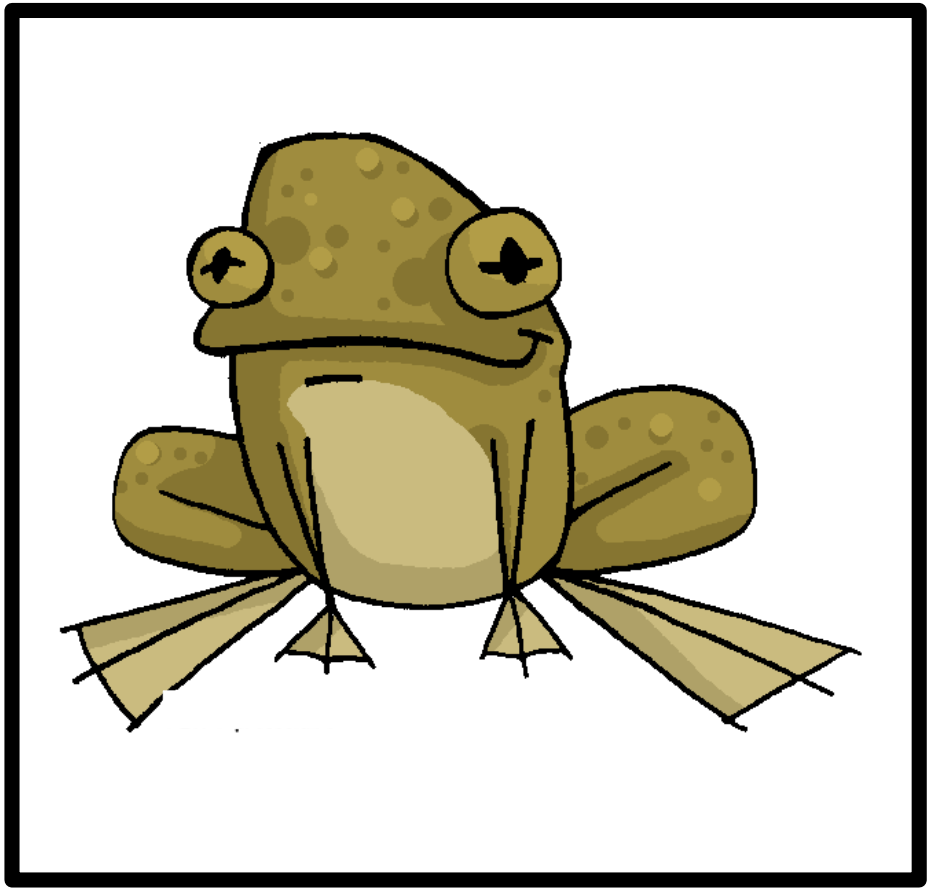

C'est le crapaud.

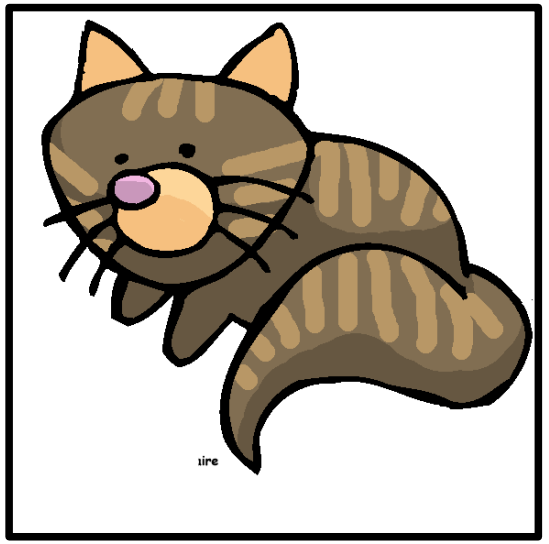

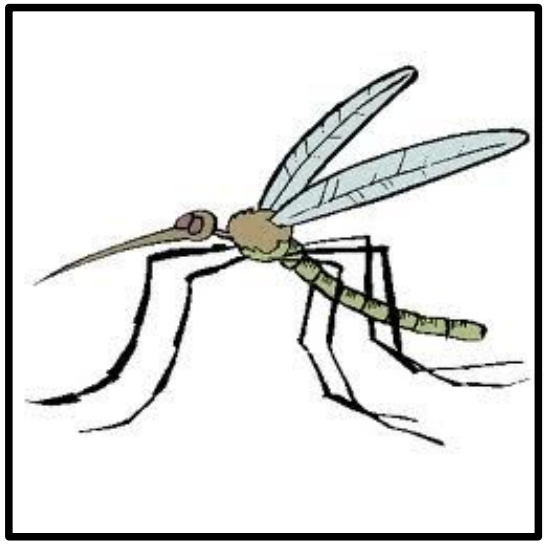

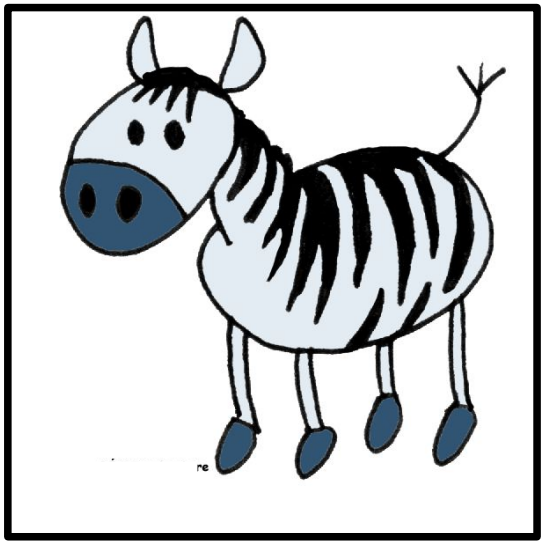

Cherche l'animal que Vincent apprécie.
Il ne pique pas.
Il ne griffe pas.

De quel animal s'agit-il ?

Travail sur la non propriété

Chercher la bonne réponse en procédant par élimination.

A.10

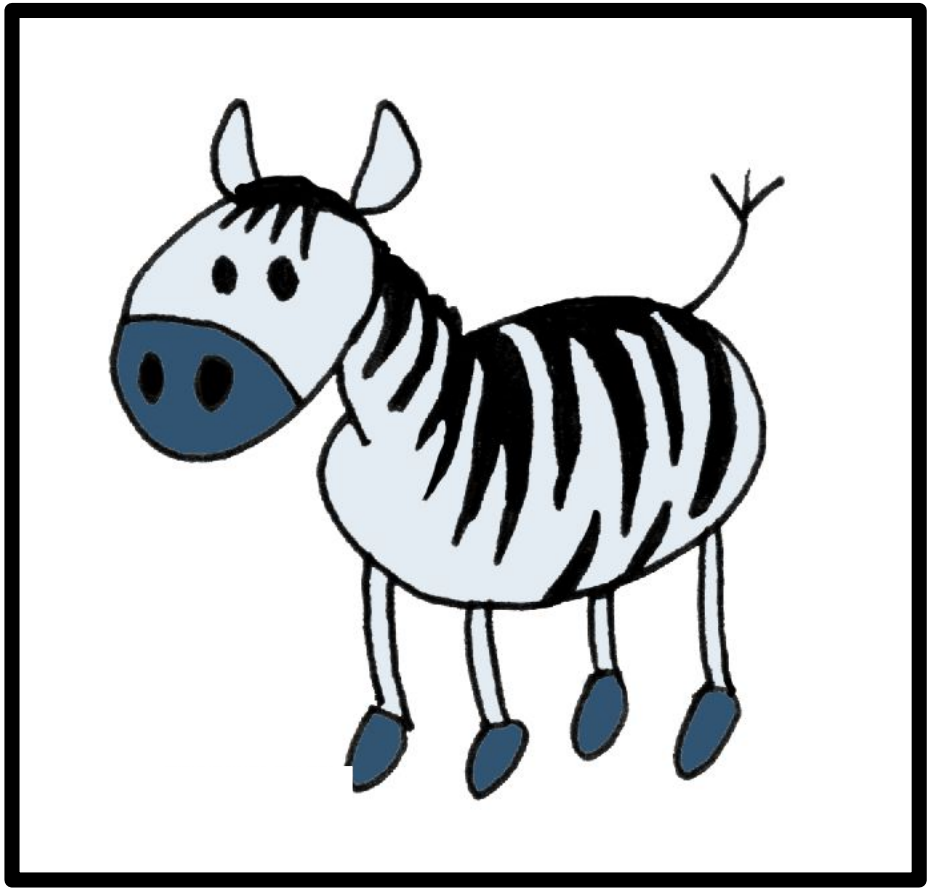

Vincent apprécie le zèbre.