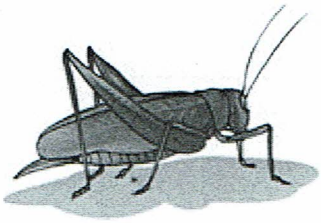

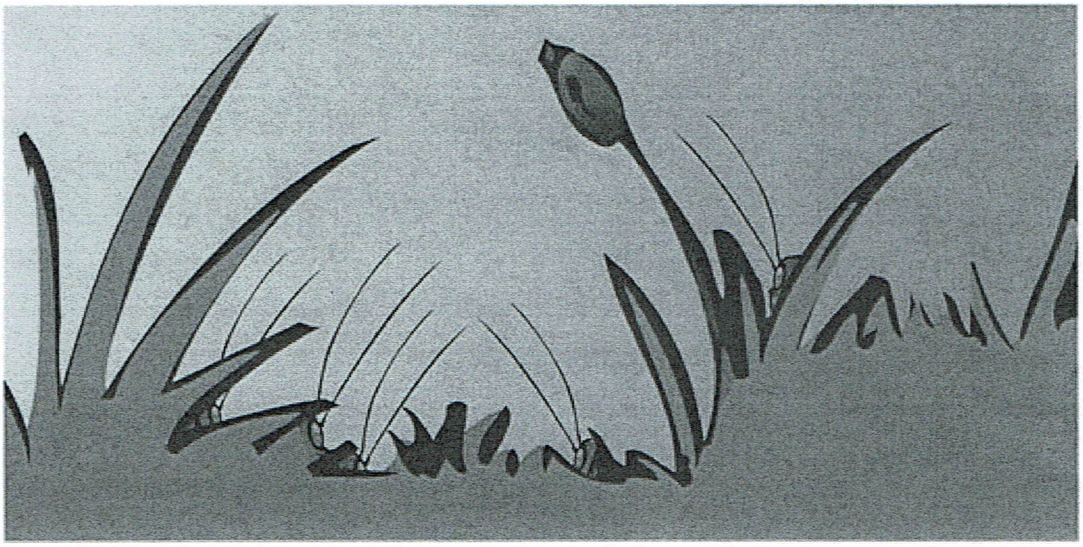

1

Observe cette sauterelle.

D'après toi,
combien de sauterelles sont cachées dans l'herbe ?

2

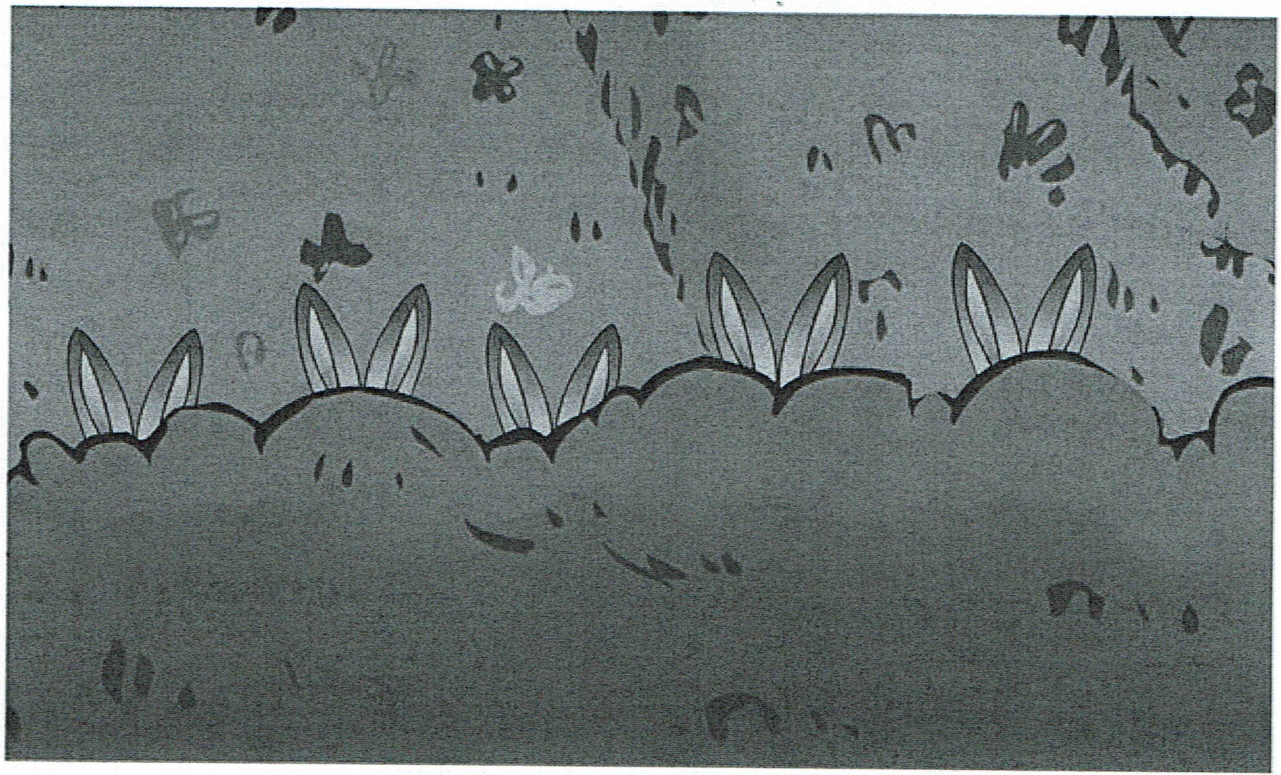

Combien de lapins se cachent derrière la haie ?

3

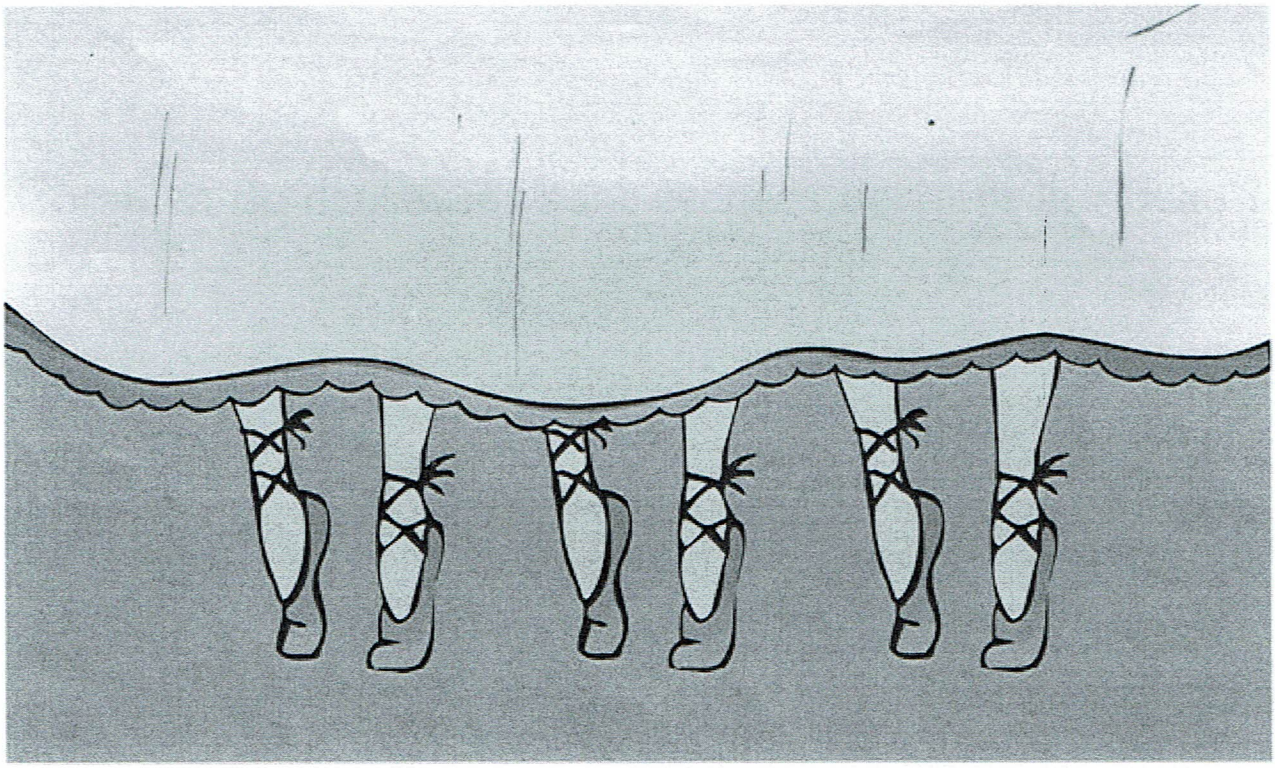

Combien de danseuses sont cachées derrière le rideau ?

4

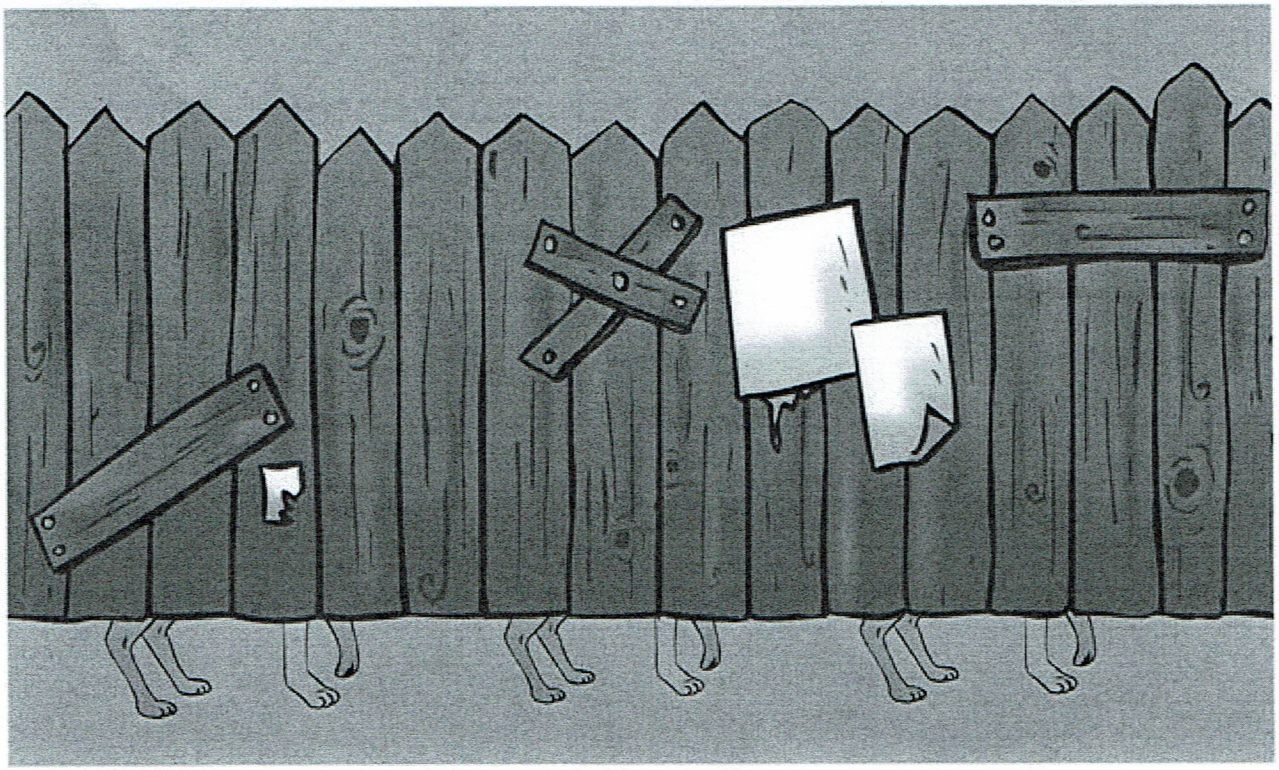

Observe bien les pattes des loups.

D'après toi, combien y a-t-il de loups ?

5

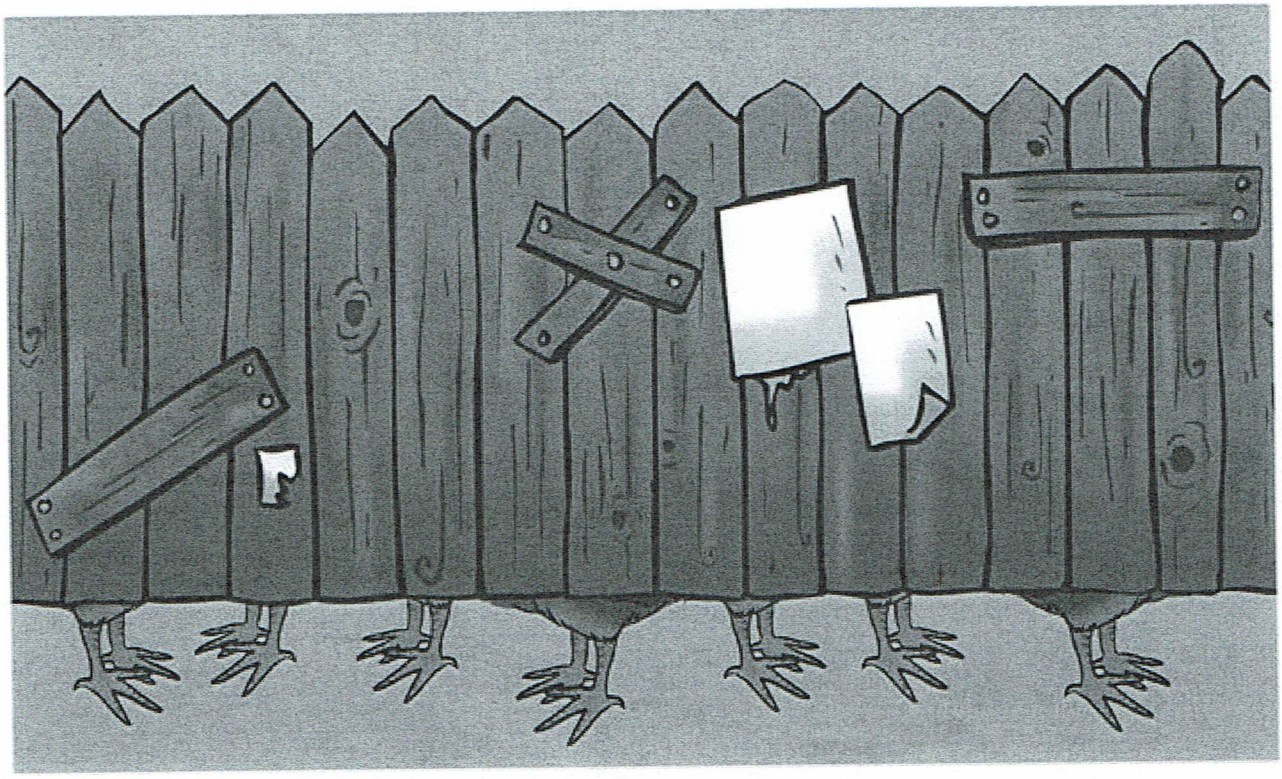

Combien y a-t-il de coqs cachés derrière la barrière ?

6

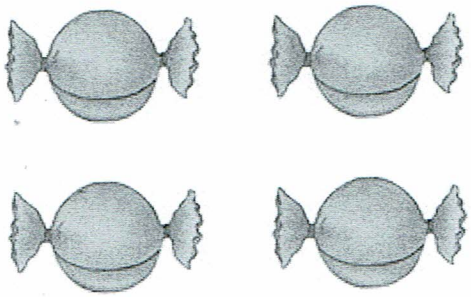

Il y a 4 bonbons

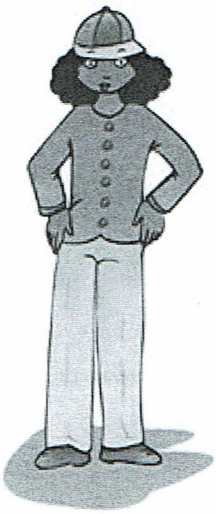

Voici Djamila

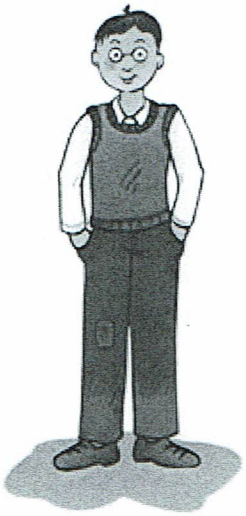

Voici Nicolas

On distribue tous les bonbons.
Djamila veut avoir plus de bonbons que Nicolas.

Combien doit-elle en prendre ?

7

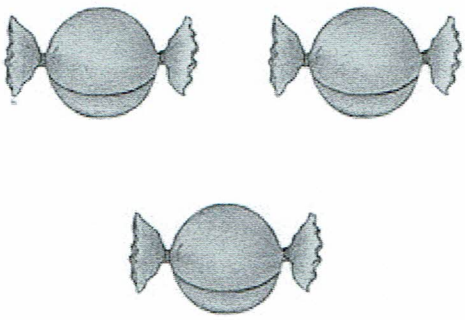

Il y a 3 bonbons

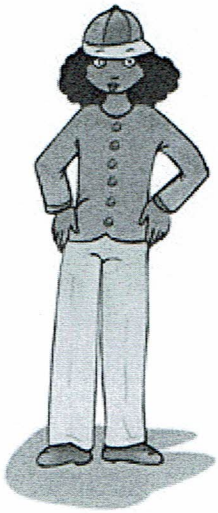

Voici Djamila

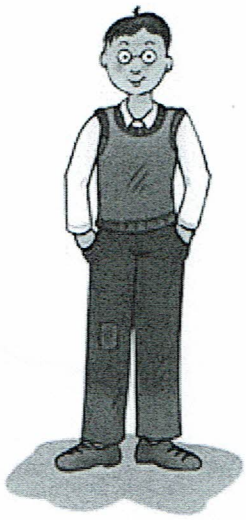

Voici Nicolas

On distribue tous les bonbons.
Djamila veut avoir moins de bonbons que Nicolas.

Combien doit-elle en prendre ?

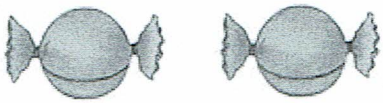

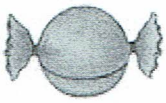

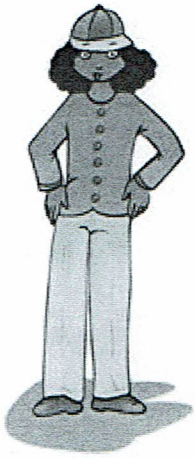

Voici Djamila

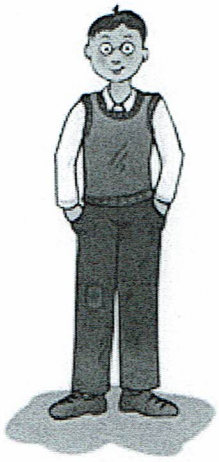

Voici Nicolas

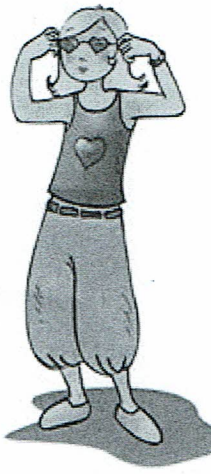

Voici Camille

8

Djamila a 2 bonbons. Nicolas a 1 bonbon.
Camille veut un bonbon de plus que Djamila.

Combien Camille doit-elle prendre de bonbons ?

9

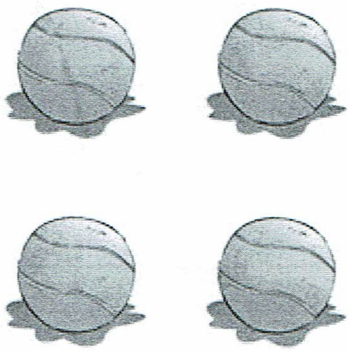

Il y a 4 balles

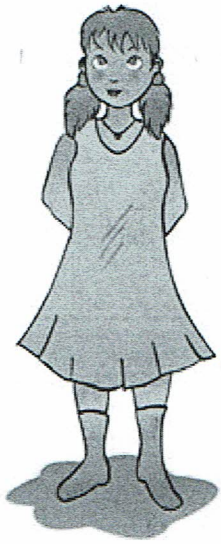

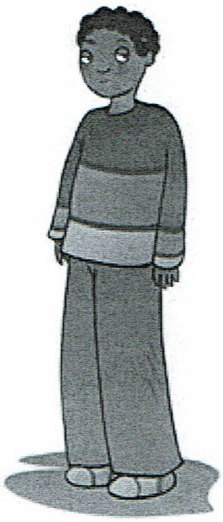

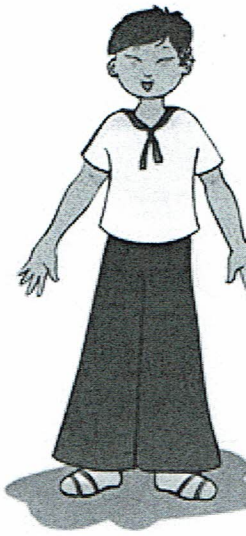

Combien les enfants doivent-ils prendre de balles pour que chacun en ait autant que les autres ?

10

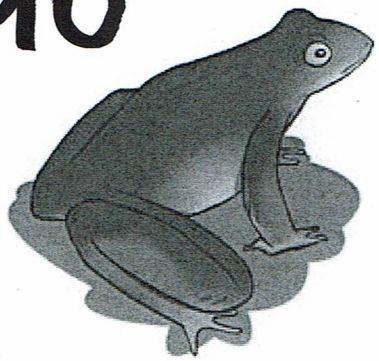

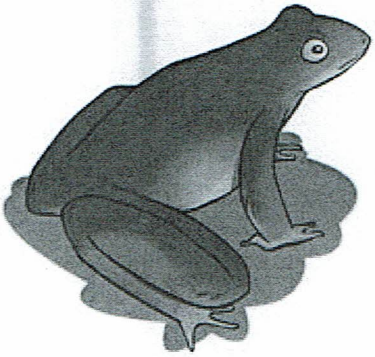

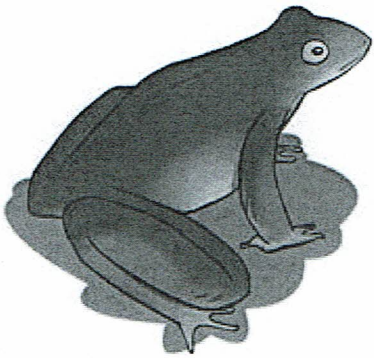

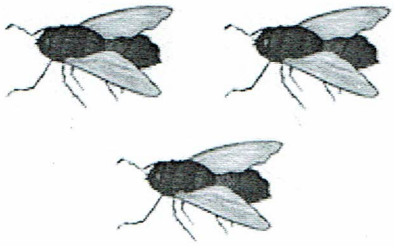

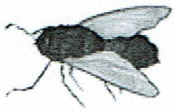

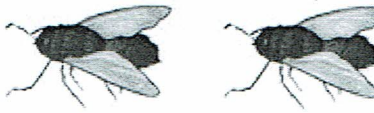

La première grenouille a attrapé 3 mouches.
La deuxième en a attrapé 1 seule.
La troisième en a attrapé 2.

Combien la deuxième et la troisième grenouille doivent-elle encore attraper de mouches pour en avoir autant que la première ?