Représenter l'espace

Objectif : se repérer dans un quadrillage	Consigne : indique la position de la case occupée par chaque animal.

	1	2	3	4	5	6	7
A						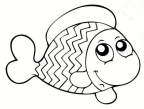	
B			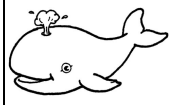				
C	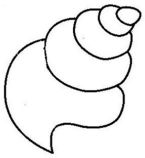						
D							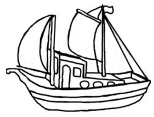
E				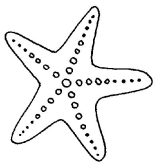			
F					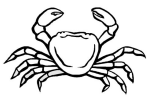		
G		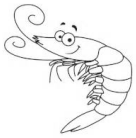					

Exemple : la baleine est en B3.