Connaissance des nombres

- comprendre et déterminer la valeur des chiffres en fonction de leur position dans un nombre
- représentation des dizaines et des unités

Entoure le nombre qui correspond à la représentation.

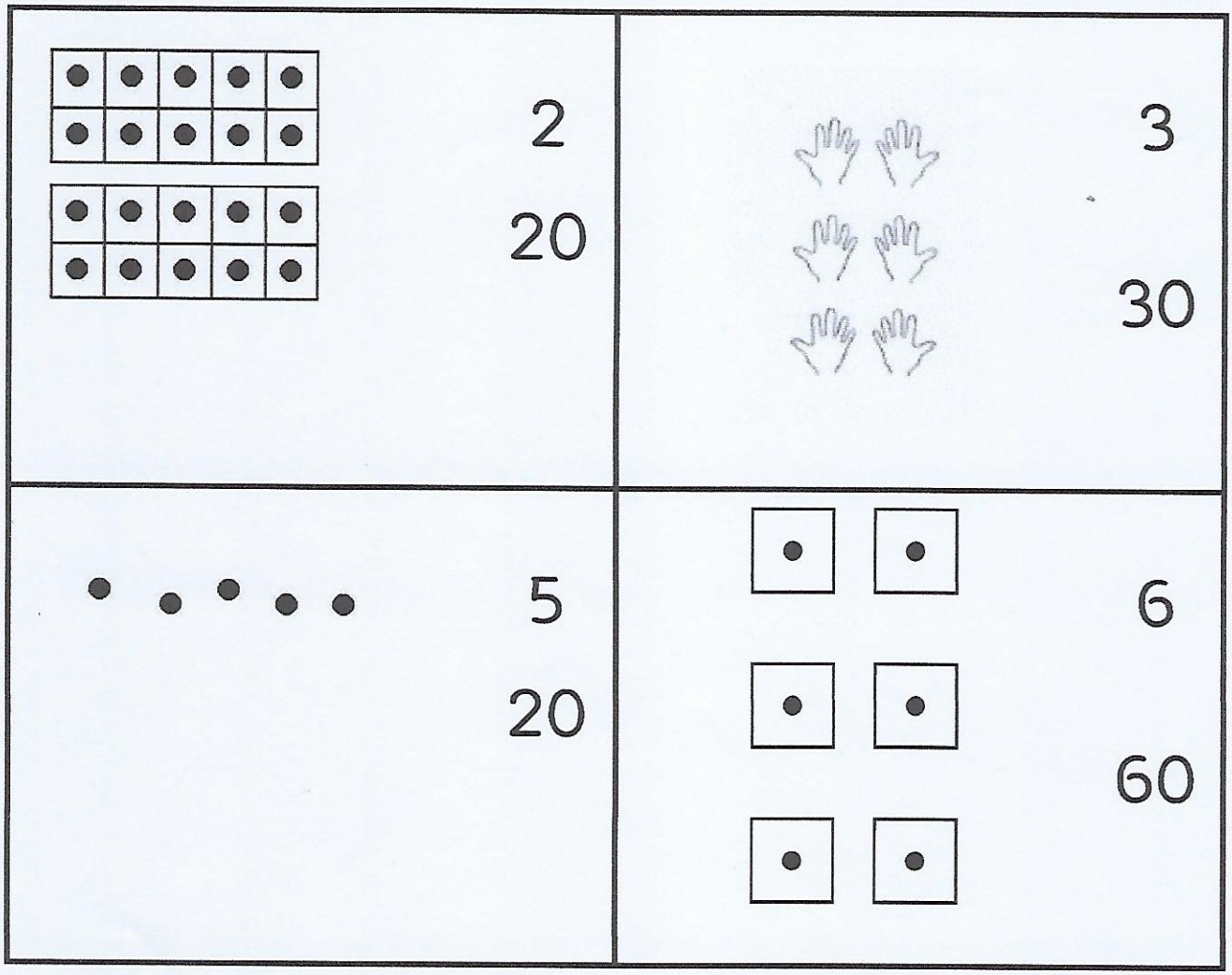

Ecris le nombre qui correspond à la représentation.

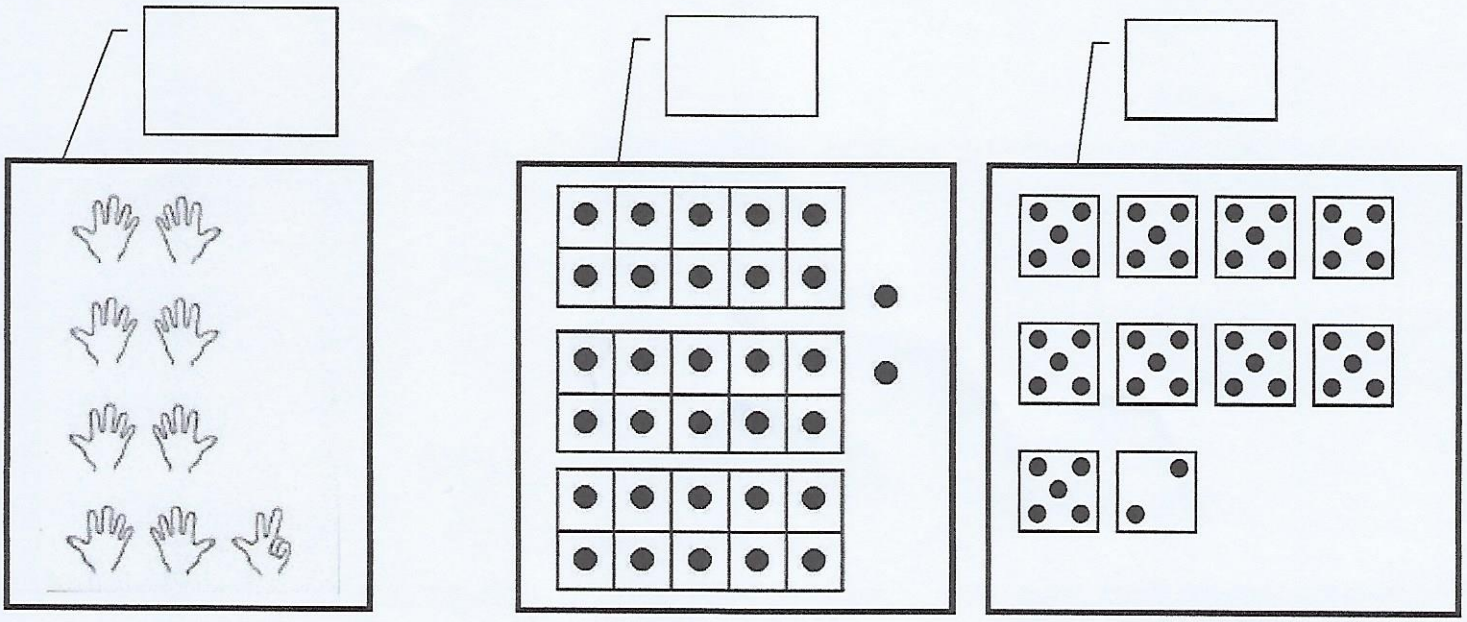