Photofiche

S33 Le tableau des nombres inférieurs à 70

Fichier CP
Leçon 89

Compétence : Repérer les régularités de la numération décimale pour les nombres inférieurs à 70.

Prénom ..... **Date** .....

1 **Complète** les cases vides du tableau.

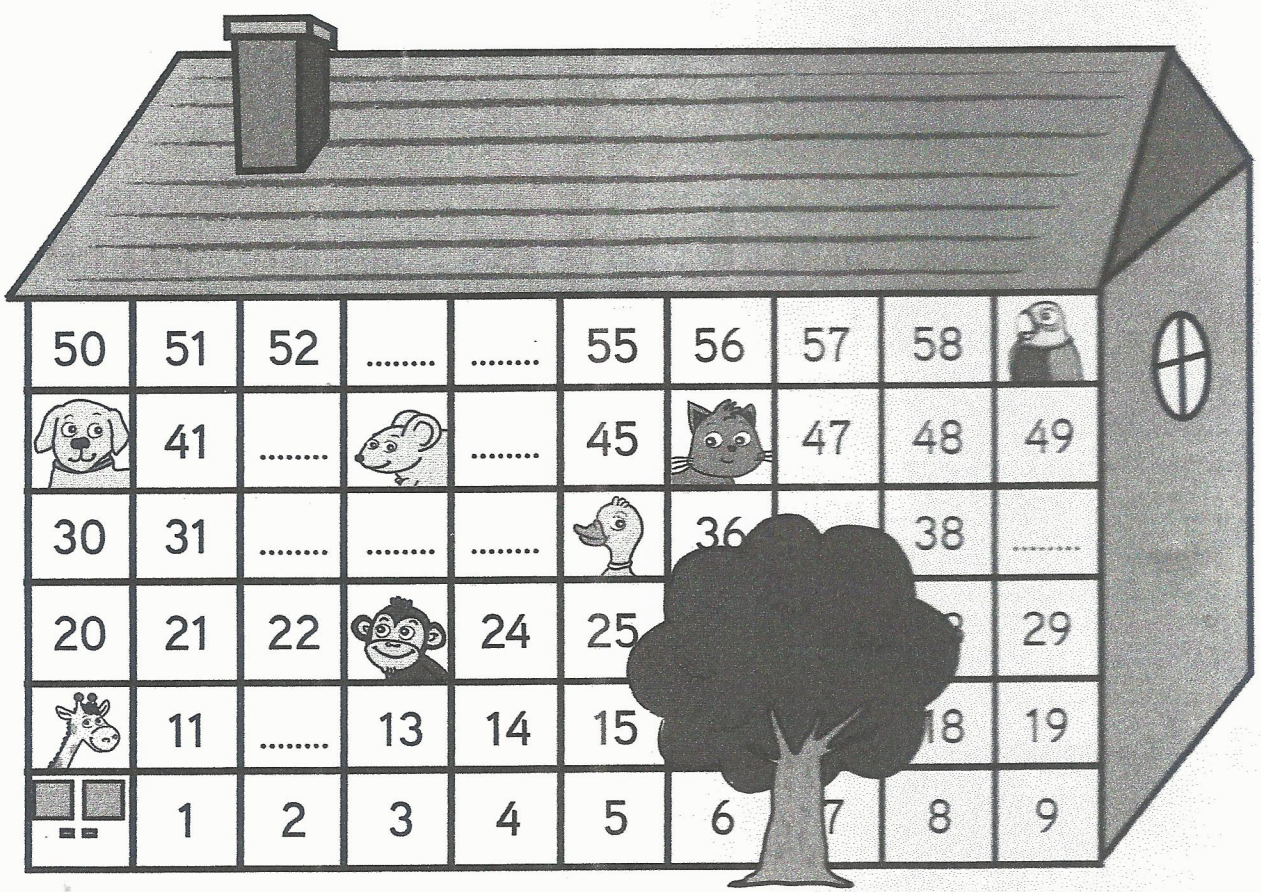

2 **Écris** le nombre caché par chaque animal.

Le singe 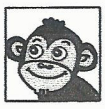 cache le nombre ..... .

La souris 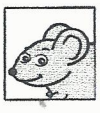 cache le nombre ..... .

Le perroquet 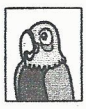 cache le nombre ..... .

Le chat 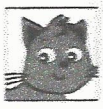 cache le nombre ..... .

Le chien 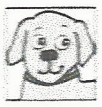 cache le nombre ..... .

La girafe 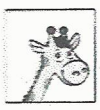 cache le nombre ..... .

Le canard 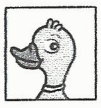 cache le nombre ..... .

© Hachette Livre 2016 - Pour comprendre les mathématiques Photofiches CP - Reproduction autorisée pour une classe seulement.