Cm2

Nom : .....

Date : .....

- Reconnaître, décrire et nommer les figures et solides usuels

Fiche 13a

Géométrie

Corrigé

Reconnaître et décrire des solides

1 Classe ces solides en deux groupes

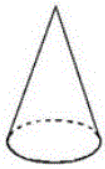
1 Le cône

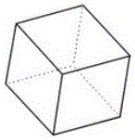
2 Le cube

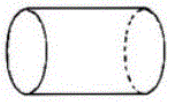
3 Le cylindre

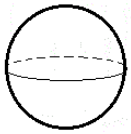
4 La sphère

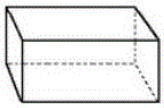
5 Le pavé

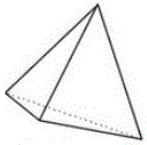
6 Le tétraèdre

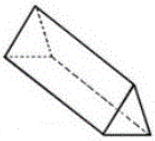
7 Le prisme

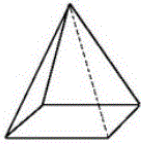
8 La pyramide

Les polyèdres :

2 -5 -6 -7 -8

Les non polyèdres

1 -3 -4

2 Complète le tableau

Solide	Nombre de faces	Nombre de sommets	Nombre d'arêtes
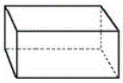 pavé	6	8	12
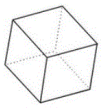 cube	6	8	12
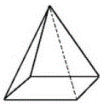 pyramide	5	5	8
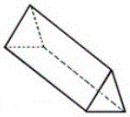 prisme	5	6	9
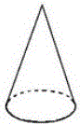 cône	2	1	1