Nombres et quantités : de 0 à 80

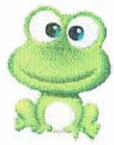

1

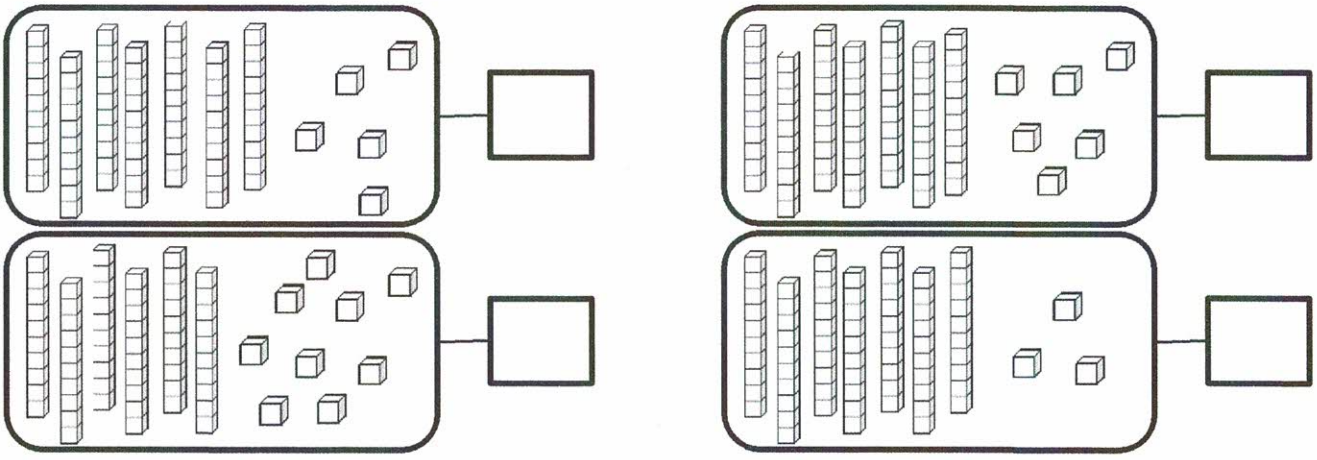

Complète avec le bon nombre :

2

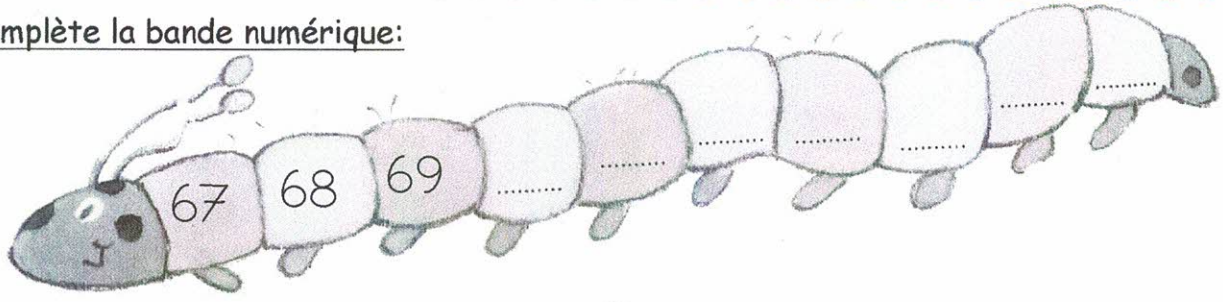

Complète la bande numérique:

Nombres et quantités : de 0 à 80

1 Complète les cases grises du tableau des nombres

	31								
						46			
		52							
60					65				
									79

2

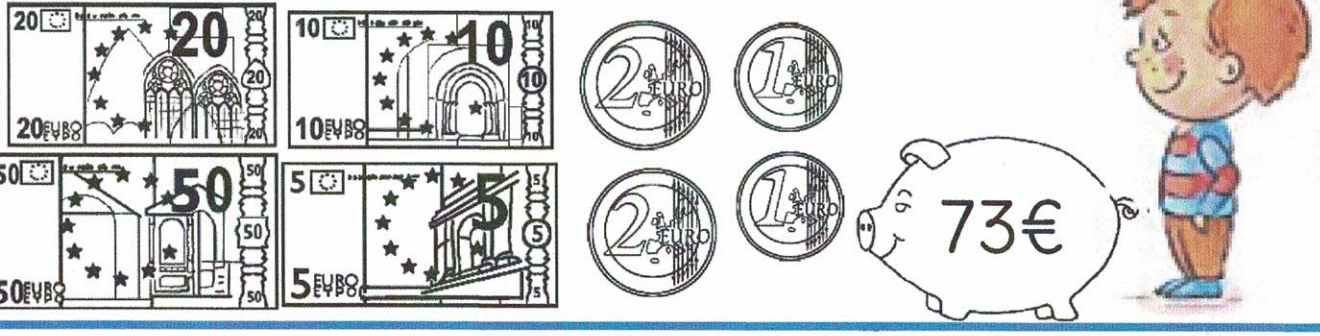

Colorie les pièces et billets correspondants à la somme dans la tirelire :

Nombres et quantités : de 0 à 80

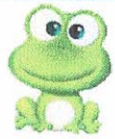

1 Relie les nombres à leur place sur la droite graduée

38 58 54 79 76

40 50 60 70 80

2

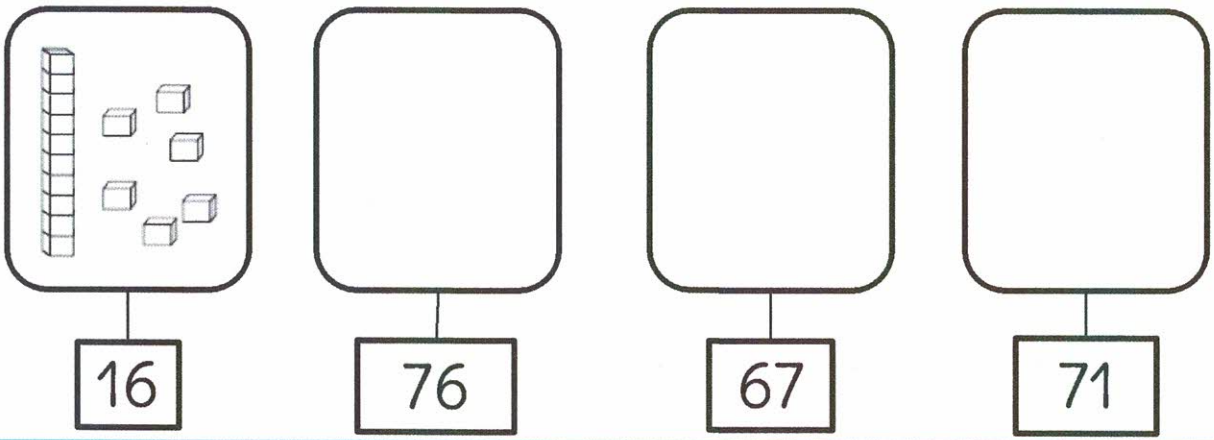

Dessine le nombre en barres

Nombres et quantités : de 0 à 80

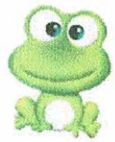

1

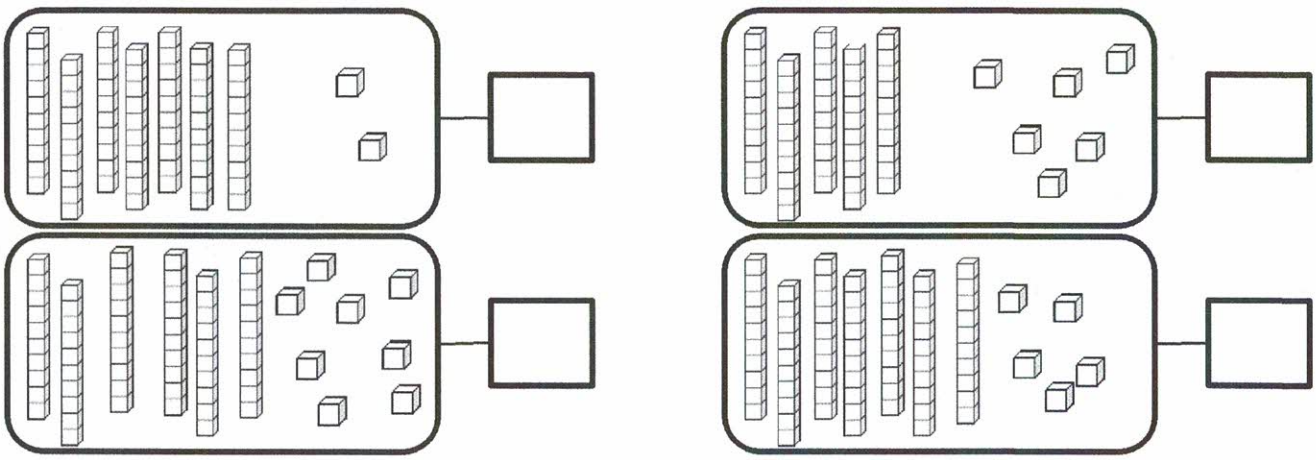

Complète avec le bon nombre :

2

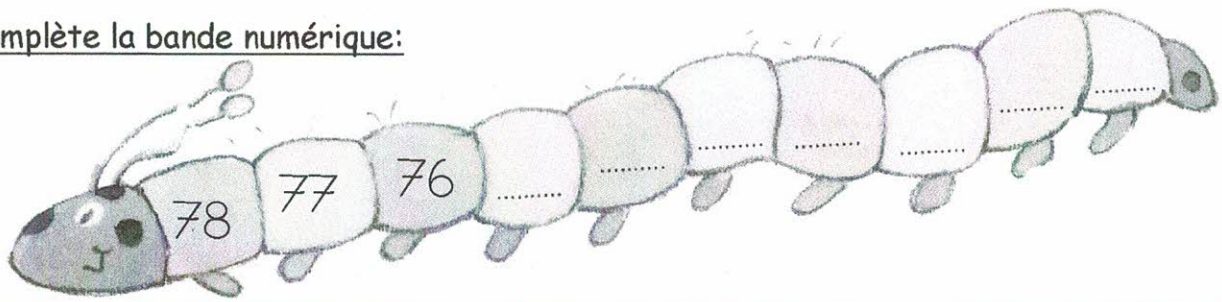

Complète la bande numérique: