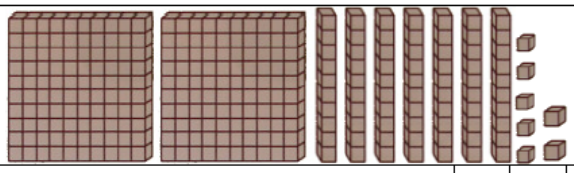

- **Dénombre les quantités suivantes :**

....

C	D	U
.....	.....	.....

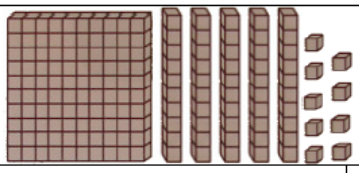

....

C	D	U
.....	.....	.....

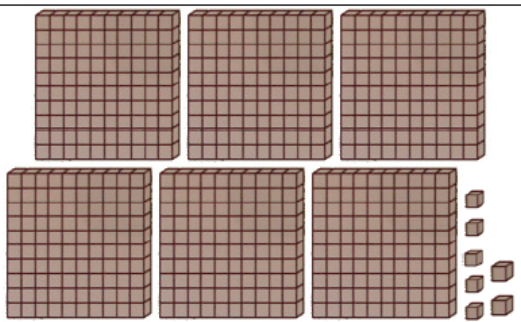

....

C	D	U
.....	.....	.....

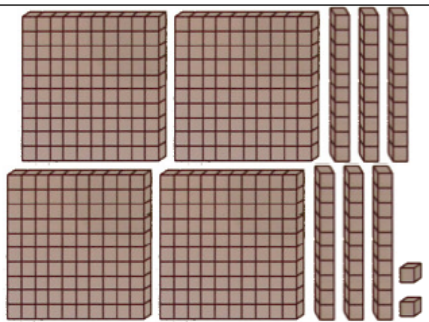

....

C	D	U
.....	.....	.....

- **Retrouve les nombres suivant l'exemple :**

400 + 50 + 8 = 458

100 + 10 + 1 = ...

300 + 90 + 3 = ...

900 + 70 + 8 = ...

900 + 10 = ...

500 + 50 + 5 = ...

600 + 40 + 3 = ...

800 + 30 + 2 = ...

200 + 10 + 9 = ...

700 + 7 = ...

- **Décompose les nombres suivant l'exemple :**

458 = 400 + 50 + 8

111 = ...

956 = ...

878 = ...

321 = ...

295 = ...

310 = ...

484 = ...

701 = ...

536 = ...

- **Complète le tableau suivant :**

Nombres donnés		Chiffre des…		
		centaines	dizaines	unités
trois cent vingt-cinq	**325**	**3**	**2**	**5**
cinq cent quatre-vingt-douze				
deux cent trente				
huit cent quatre				

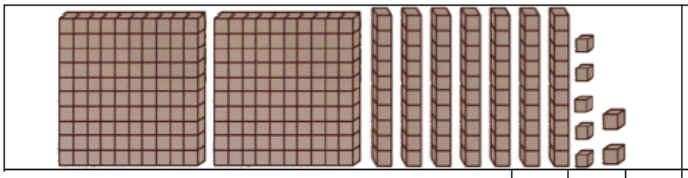

- **Dénombre les quantités suivantes :**

200 + 70 + 7
277

C	D	U
2	7	7

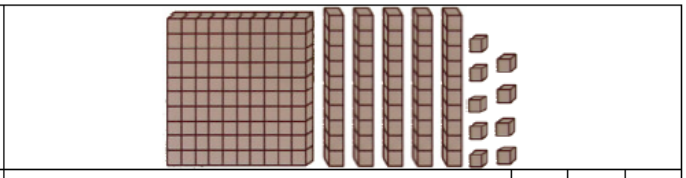

100 + 50 + 9
159

C	D	U
1	5	9

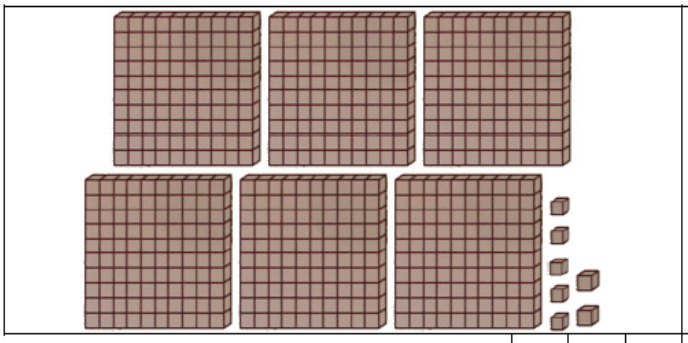

600 + 0 + 7
607

C	D	U
6	0	7

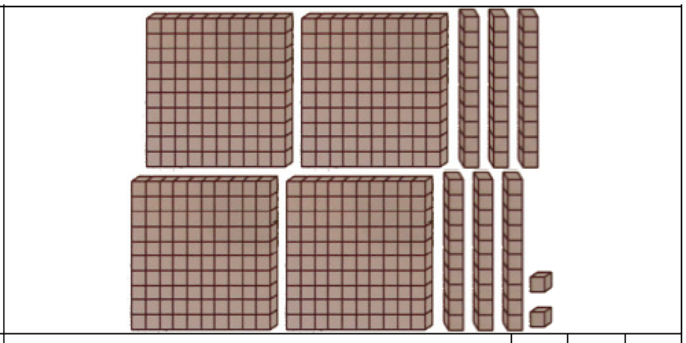

400 + 60 + 2
462

C	D	U
4	6	2

- **Retrouve les nombres suivant l'exemple :**

400 + 50 + 8 = 458

100 + 10 + 1 = 111

300 + 90 + 3 = 393

900 + 70 + 8 = 978

900 + 10 = 910

500 + 50 + 5 = 555

600 + 40 + 3 = 643

800 + 30 + 2 = 832

200 + 10 + 9 = 219

700 + 7 = 707

- **Décompose les nombres suivant l'exemple :**

458 = 400 + 50 + 8

111 = 100 + 10 + 1

956 = 900 + 50 + 6

878 = 800 + 70 + 8

321 = 300 + 20 + 1

295 = 200 + 90 + 5

310 = 300 + 10

484 = 400 + 80 + 4

701 = 700 + 1

536 = 500 + 30 + 6

- **Complète le tableau suivant :**

Nombres donnés		Chiffre des…		
		centaines	dizaines	unités
trois cent vingt-cinq	**325**	**3**	**2**	**5**
cinq cent quatre-vingt-douze	592	5	9	2
deux cent trente	230	2	3	0
huit cent quatre	804	8	0	4

- **Je compte de … en … en avançant :**

De 2 en 2…						De 5 en 5…						De 10 en 10…					
0	2	4	.....	.....	.....	0	5	.....	.....	.....	.....	0	.....	20	.....	40	.....
.....	.....	.....	18	20	22	.....	.....	.....	.....	50	55	.....	70	.....	90	.....	110
24	26	28	.....	.....	.....	.....	.....	.....	.....	.....	.....	120	.....	140	.....	160	.....
.....	.....	.....	42	44	46	90	95	.....	.....	.....	.....	.....	190	.....	210	.....	230
48	50	52	.....	.....	.....	.....	.....	.....	.....	140	145	240	.....	260	.....	280	.....
.....	.....	.....	66	68	70	.....	.....	.....	.....	.....	.....	.....	310	.....	330	.....	350
72	74	76	.....	.....	.....	180	185	.....	.....	.....	.....	360	.....	380	.....	400	.....

- **Je compte de … en … en reculant :**

De 2 en 2…						De 5 en 5…						De 10 en 10…					
100	98	96	.....	.....	.....	250	245	.....	.....	230	225	500	490	480	.....	.....	.....
.....	.....	.....	82	80	78	.....	.....	.....	.....	.....	.....	.....	.....	.....	.....	.....	.....
76	74	72	.....	.....	.....	190	185	.....	.....	170	165	.....	.....	.....	350	340	330
.....	.....	.....	58	56	54	.....	.....	.....	.....	.....	.....	.....	.....	.....	.....	.....	.....
52	50	48	.....	.....	.....	130	125	.....	.....	110	105	260	250	240	.....	.....	.....
.....	.....	.....	34	32	30	.....	.....	.....	.....	.....	.....	.....	.....	.....	.....	.....	.....
28	26	24	.....	.....	.....	.....	.....	60	55	.....	.....	.....	.....	.....	110	100	90

- **J'ajoute (+) ou j'enlève (-) :**

•	**0**	$\xrightarrow{+2}$	**2**	$\xrightarrow{+2}$	**4**	$\xrightarrow{+3}$	**7**	$\xrightarrow{+3}$	**10**	$\xrightarrow{+5}$	**15**
•	**2**	$\xrightarrow{+2}$	.....	$\xrightarrow{+2}$	.....	$\xrightarrow{+3}$	.....	$\xrightarrow{+3}$	.....	$\xrightarrow{+5}$	**17**
•	**3**	$\xrightarrow{+2}$	.....	$\xrightarrow{+2}$	.....	$\xrightarrow{+3}$	.....	$\xrightarrow{+3}$	.....	$\xrightarrow{+5}$	**18**
•	**5**	$\xrightarrow{+2}$	.....	$\xrightarrow{+2}$	.....	$\xrightarrow{+3}$	.....	$\xrightarrow{+3}$	.....	$\xrightarrow{+10}$	**25**
•	**10**	$\xrightarrow{+2}$	.....	$\xrightarrow{+2}$	.....	$\xrightarrow{+3}$	.....	$\xrightarrow{+3}$	.....	$\xrightarrow{+10}$	**30**
•	**100**	$\xrightarrow{+2}$	.....	$\xrightarrow{+5}$	.....	$\xrightarrow{+5}$	.....	$\xrightarrow{+10}$	.....	$\xrightarrow{+10}$	**132**

•	**100**	$\xrightarrow{-2}$	**98**	$\xrightarrow{-2}$	**95**	$\xrightarrow{-3}$	**92**	$\xrightarrow{-3}$	**89**	$\xrightarrow{-5}$	**84**
•	**150**	$\xrightarrow{-2}$	.....	$\xrightarrow{-2}$	.....	$\xrightarrow{-3}$	.....	$\xrightarrow{-3}$	.....	$\xrightarrow{-5}$	**135**
•	**200**	$\xrightarrow{-2}$	.....	$\xrightarrow{-2}$	.....	$\xrightarrow{-3}$	.....	$\xrightarrow{-3}$	.....	$\xrightarrow{-5}$	**185**
•	**250**	$\xrightarrow{-2}$	.....	$\xrightarrow{-2}$	.....	$\xrightarrow{-3}$	.....	$\xrightarrow{-3}$	.....	$\xrightarrow{-10}$	**230**
•	**500**	$\xrightarrow{-2}$	.....	$\xrightarrow{-5}$	.....	$\xrightarrow{-5}$	.....	$\xrightarrow{-10}$	.....	$\xrightarrow{-10}$	**468**

- **Je compte de … en … en avançant :**

De 2 en 2…						De 5 en 5…						De 10 en 10…					
0	2	4	6	8	10	0	5	10	15	20	25	0	10	20	30	40	50
12	14	16	18	20	22	30	35	40	45	50	55	60	70	80	90	100	110
24	26	28	30	32	34	60	65	70	75	80	85	120	130	140	150	160	170
36	38	40	42	44	46	90	95	100	105	110	115	180	190	200	210	220	230
48	50	52	54	56	58	120	125	130	135	140	145	240	250	260	270	280	290
60	62	64	66	68	70	150	155	160	165	170	175	300	310	320	330	340	350
72	74	76	78	80	82	180	185	190	195	200	205	360	370	380	390	400	410

- **Je compte de … en … en reculant :**

De 2 en 2…						De 5 en 5…						De 10 en 10…					
100	98	96	94	92	90	250	245	240	235	230	225	500	490	480	470	460	450
88	86	84	82	80	78	220	215	210	205	200	195	440	430	420	410	400	390
76	74	72	70	68	66	190	185	180	175	170	165	380	370	360	350	340	330
64	62	60	58	56	54	160	155	150	145	140	135	320	310	300	290	280	270
52	50	48	46	44	42	130	125	120	115	110	105	260	250	240	230	220	210
40	38	36	34	32	30	100	95	90	85	80	75	200	190	180	170	160	150
28	26	24	22	20	18	70	65	60	55	50	45	140	130	120	110	100	90

- **J'ajoute (+) ou j'enlève (-) :**

- 0 $\xrightarrow{+2}$ 2 $\xrightarrow{+2}$ 4 $\xrightarrow{+3}$ 7 $\xrightarrow{+3}$ 10 $\xrightarrow{+5}$ 15
- 2 $\xrightarrow{+2}$ 4 $\xrightarrow{+2}$ 6 $\xrightarrow{+3}$ 9 $\xrightarrow{+3}$ 12 $\xrightarrow{+5}$ 17
- 3 $\xrightarrow{+2}$ 5 $\xrightarrow{+2}$ 7 $\xrightarrow{+3}$ 10 $\xrightarrow{+3}$ 13 $\xrightarrow{+5}$ 18
- 5 $\xrightarrow{+2}$ 7 $\xrightarrow{+2}$ 9 $\xrightarrow{+3}$ 12 $\xrightarrow{+3}$ 15 $\xrightarrow{+10}$ 25
- 10 $\xrightarrow{+2}$ 12 $\xrightarrow{+2}$ 14 $\xrightarrow{+3}$ 17 $\xrightarrow{+3}$ 20 $\xrightarrow{+10}$ 30
- 100 $\xrightarrow{+2}$ 102 $\xrightarrow{+5}$ 107 $\xrightarrow{+5}$ 112 $\xrightarrow{+10}$ 122 $\xrightarrow{+10}$ 132

- 100 $\xrightarrow{-2}$ 98 $\xrightarrow{-2}$ 95 $\xrightarrow{-3}$ 92 $\xrightarrow{-3}$ 89 $\xrightarrow{-5}$ 84
- 150 $\xrightarrow{-2}$ 148 $\xrightarrow{-2}$ 146 $\xrightarrow{-3}$ 143 $\xrightarrow{-3}$ 140 $\xrightarrow{-5}$ 135
- 200 $\xrightarrow{-2}$ 198 $\xrightarrow{-2}$ 196 $\xrightarrow{-3}$ 193 $\xrightarrow{-3}$ 190 $\xrightarrow{-5}$ 185
- 250 $\xrightarrow{-2}$ 248 $\xrightarrow{-2}$ 246 $\xrightarrow{-3}$ 243 $\xrightarrow{-3}$ 240 $\xrightarrow{-10}$ 230
- 500 $\xrightarrow{-2}$ 498 $\xrightarrow{-5}$ 493 $\xrightarrow{-5}$ 488 $\xrightarrow{-10}$ 478 $\xrightarrow{-10}$ 468