FICHES D'AUTONOMIE MATHEMATIQUES

Respecte la présentation de ton travail. Sur ton cahier ou sur une feuille, tu écris la date à 2 carreaux. Vas à la ligne, écris le titre de la fiche à 4 carreaux. Ecris la consigne au début de la ligne. Et enfin tu repasses à la ligne pour écrire tes résultats. (Respecter l'amplitude des lettres et les interlignes).

De 60 à 100

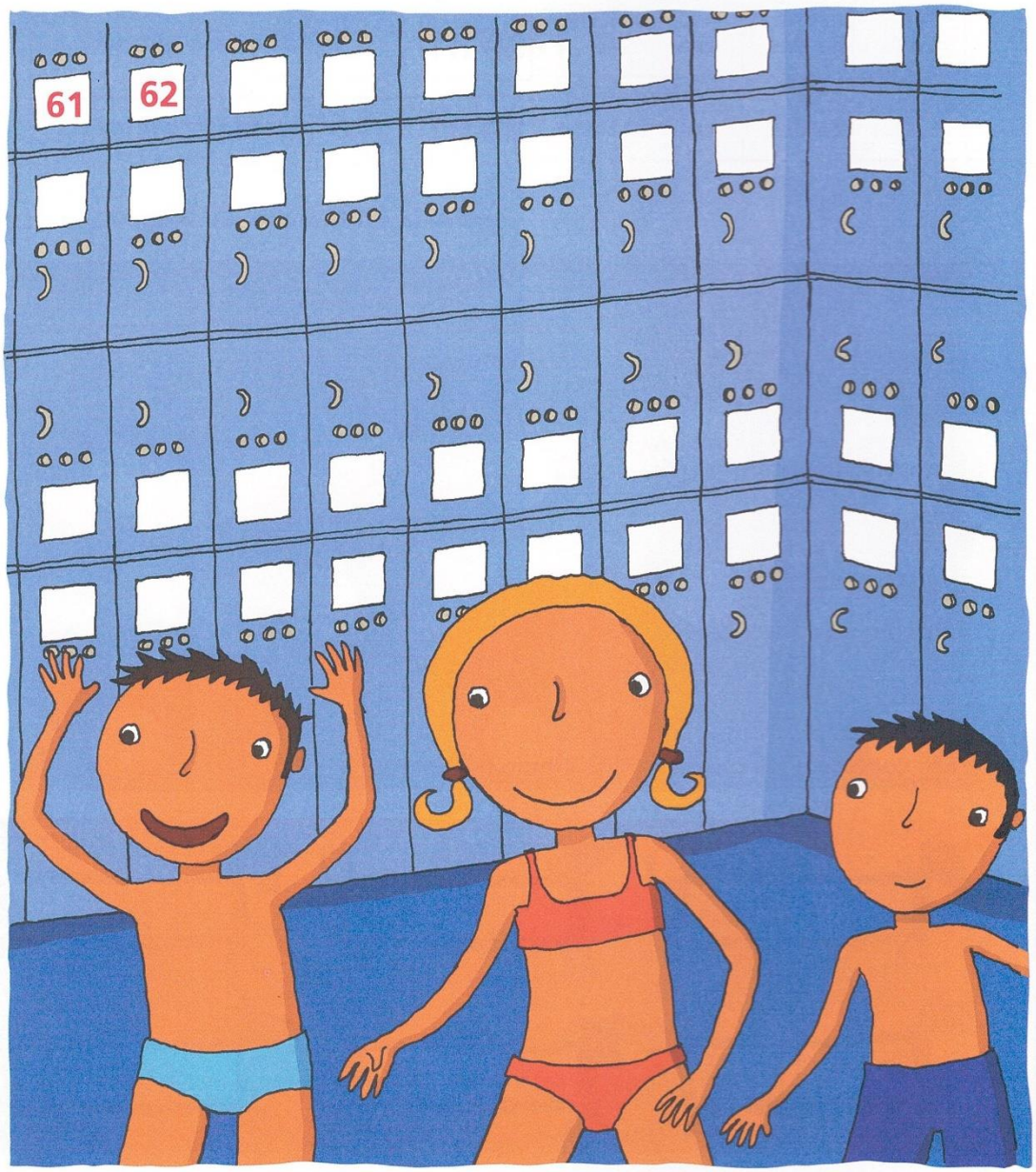

Je complète le dessin en écrivant les nombres qui manquent.

À continuer

Je complète les suites.

1

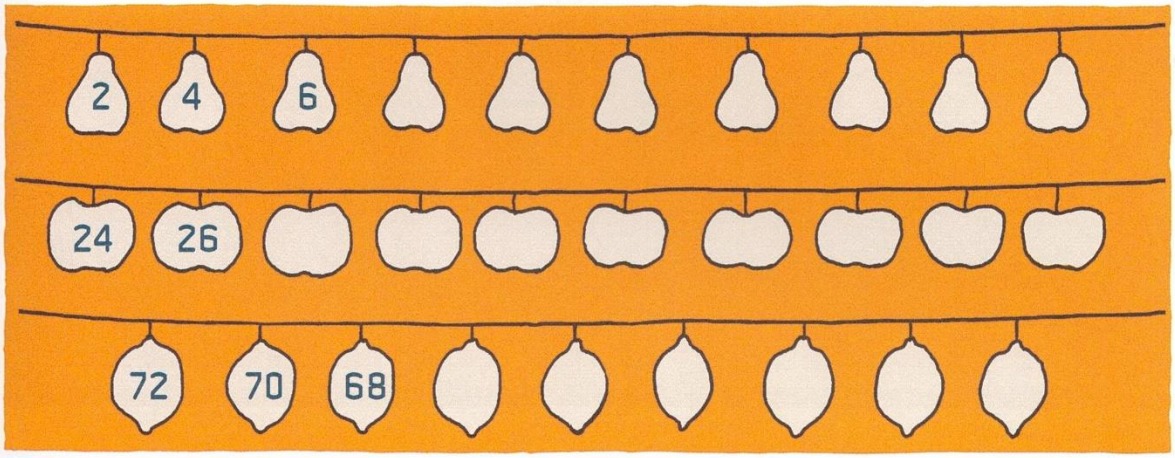

2

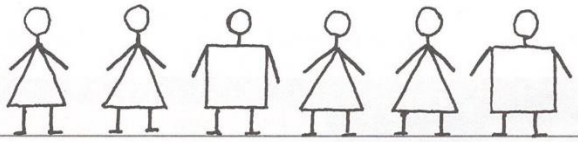

3

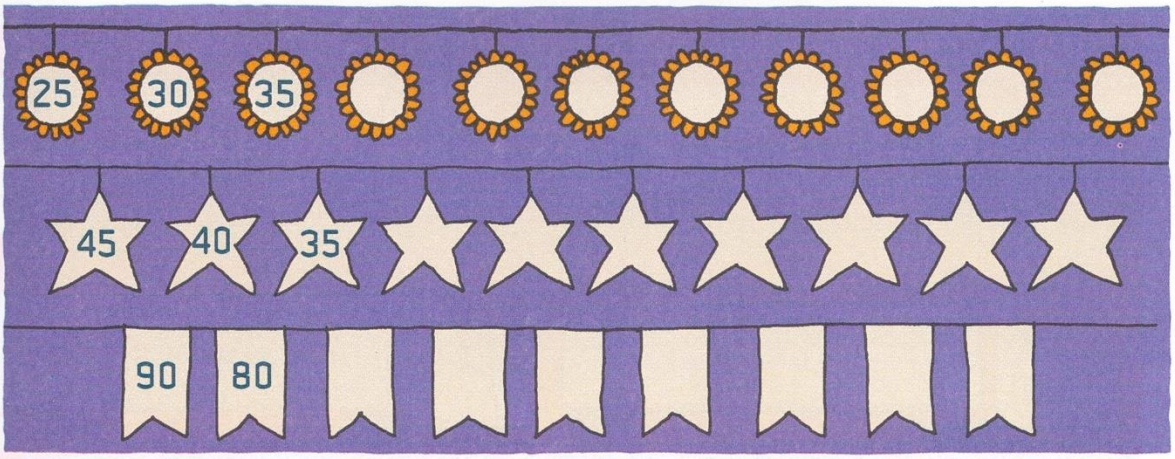

4

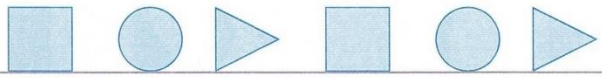

À compléter

Je trouve la règle puis je complète.

1

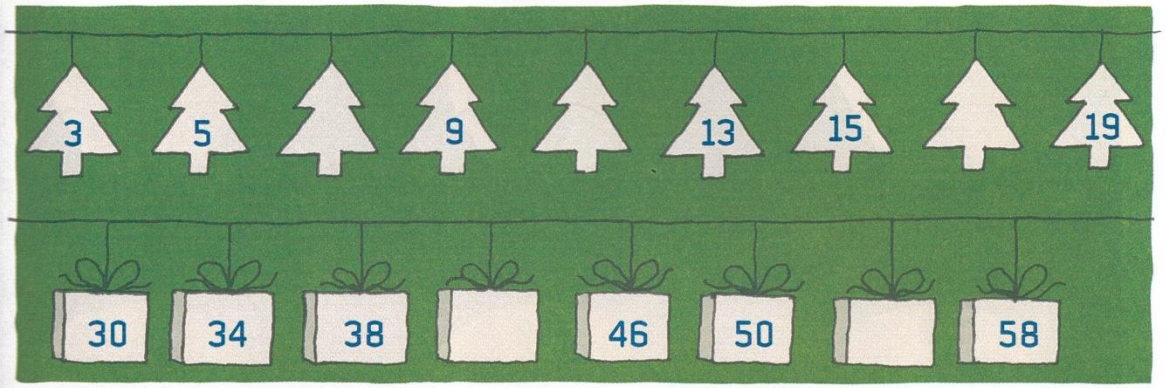

2

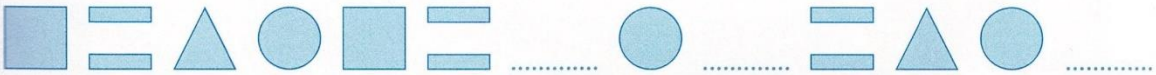

3

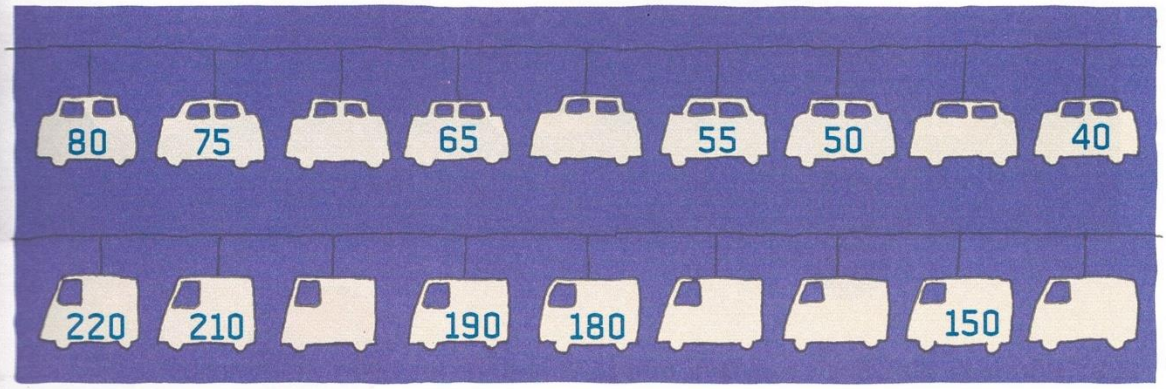

4

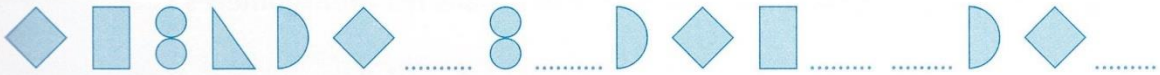

La consigne de gare

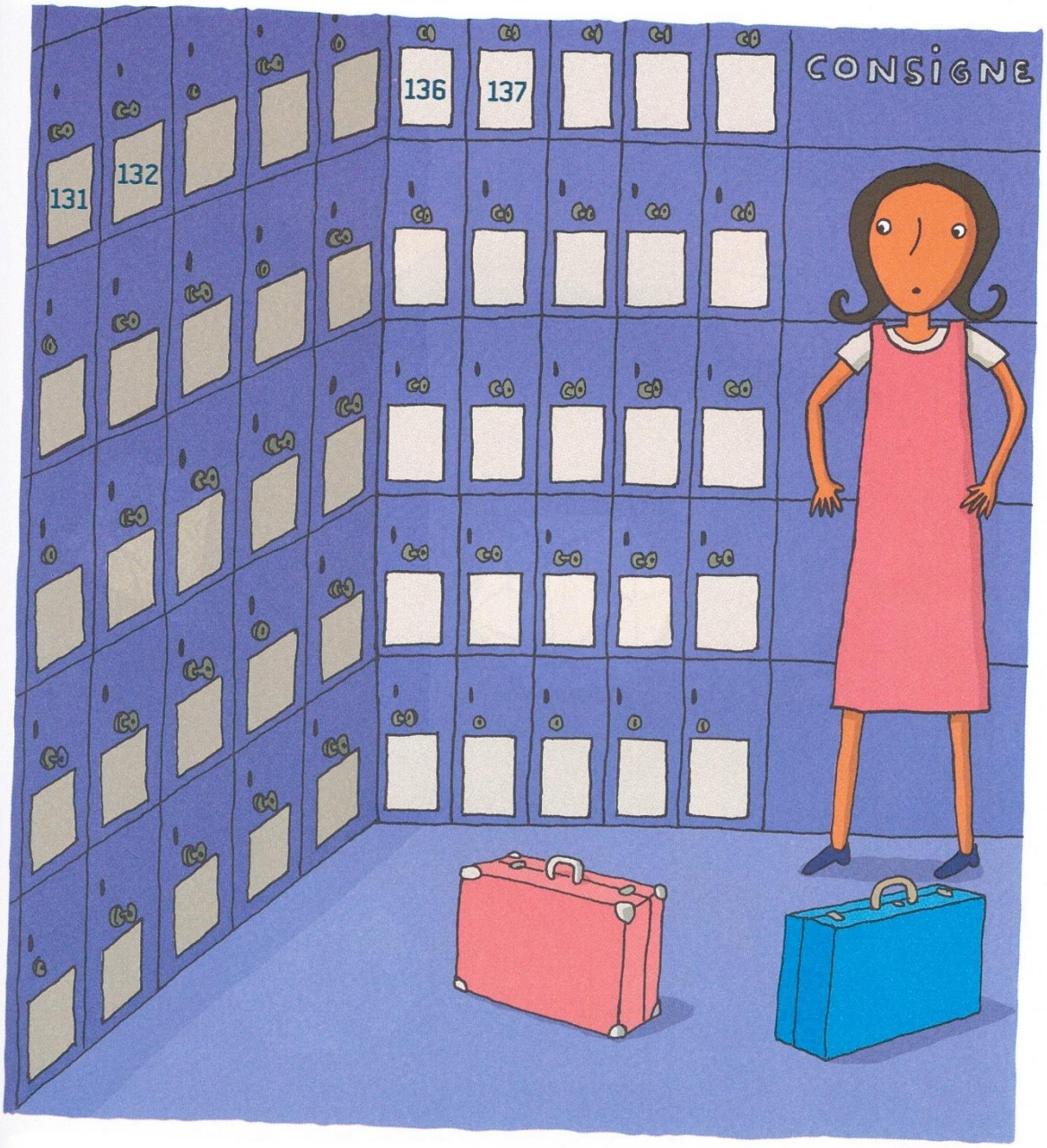

Je complète le dessin en écrivant les nombres qui manquent.

Date .....

Les montgolfières

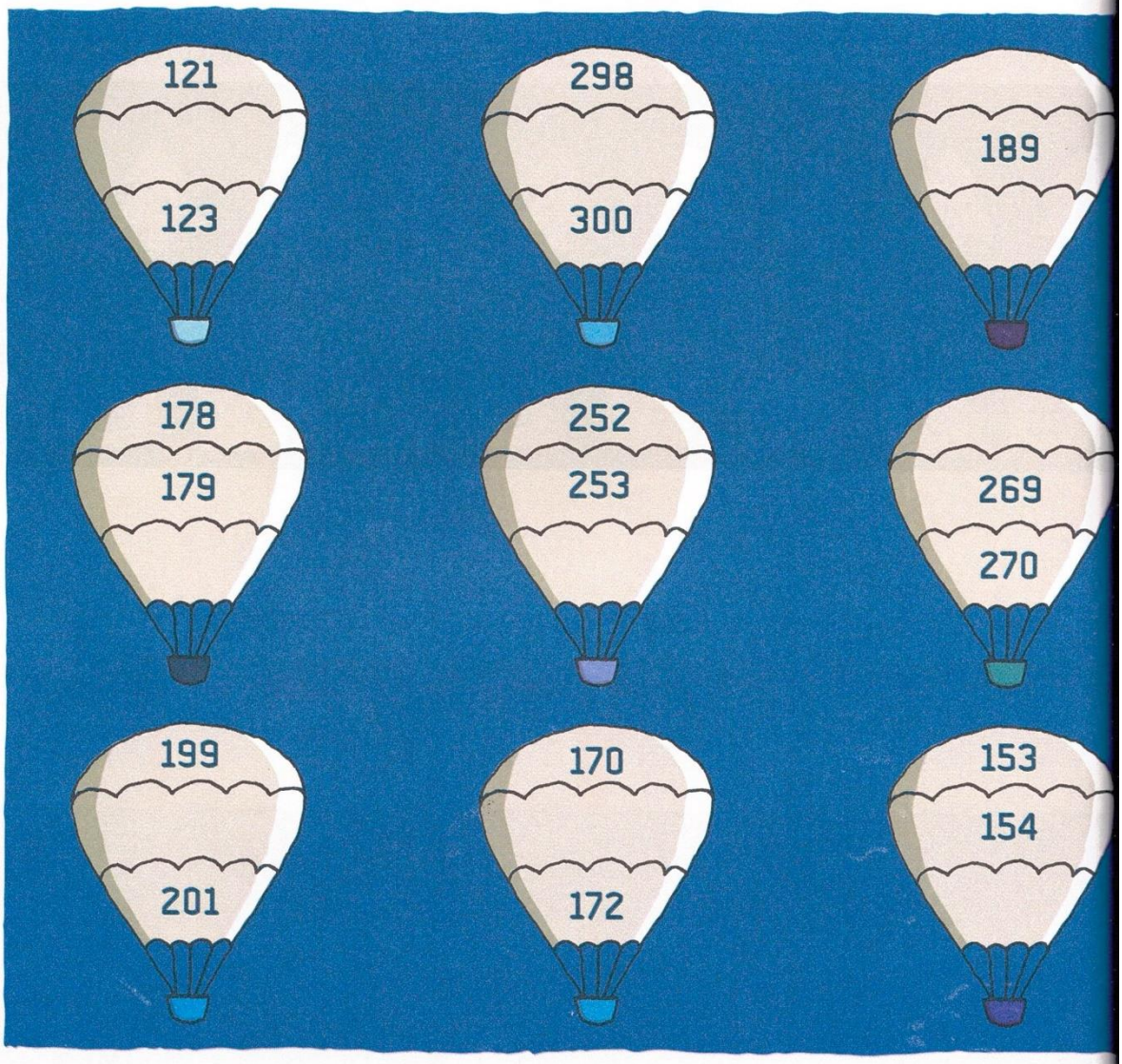

① Je trouve la règle puis je complète les montgolfières.

② J'écris le plus petit nombre que je vois dans les montgolfières : .....

③ J'écris le plus grand nombre que je vois dans les montgolfières :.....