Voici le gâteau d'anniversaire de Pauline. Quel âge a-t-elle ?

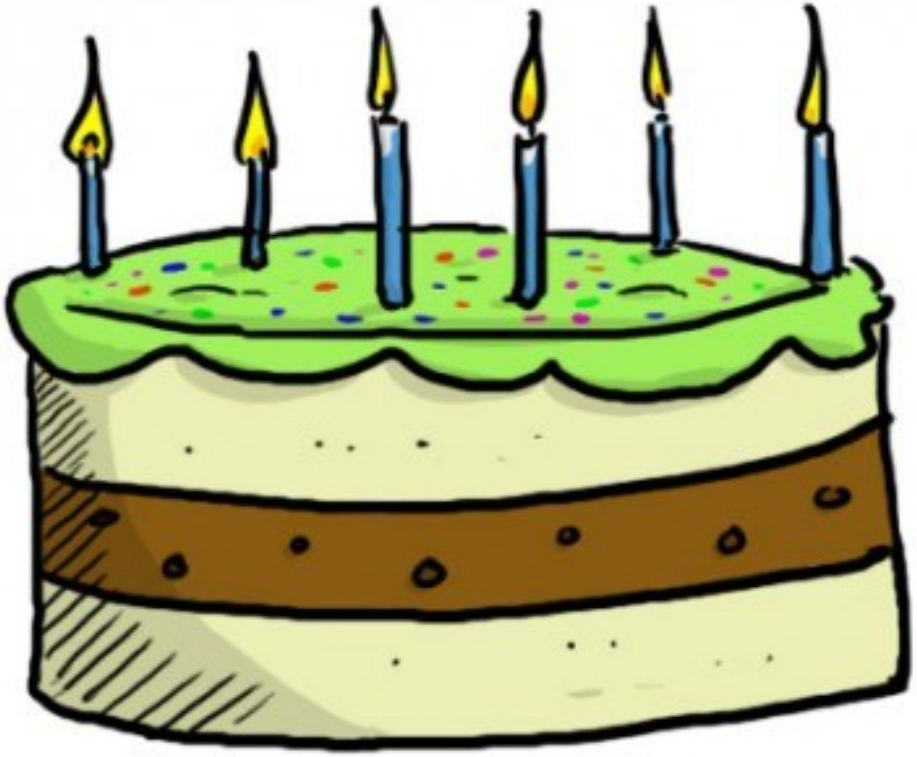

Rigolett

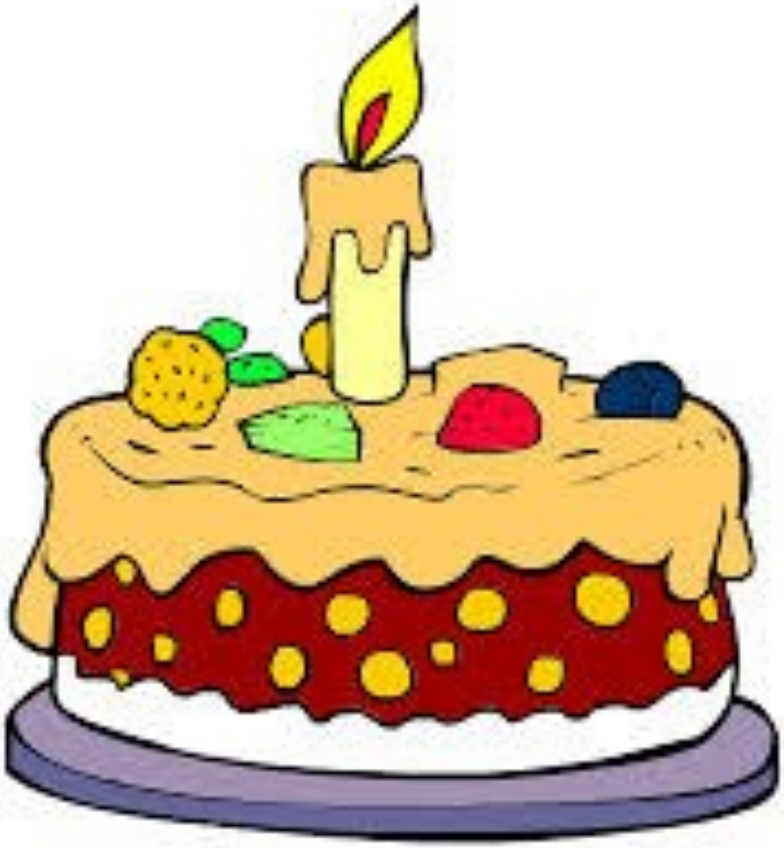

Indice

Voici le gâteau de Icham qui a 1 an

Rigolett

La sorcière veut acheter un lit pour chacun de ses animaux domestiques. Combien de lit devra-t-elle acheter ?

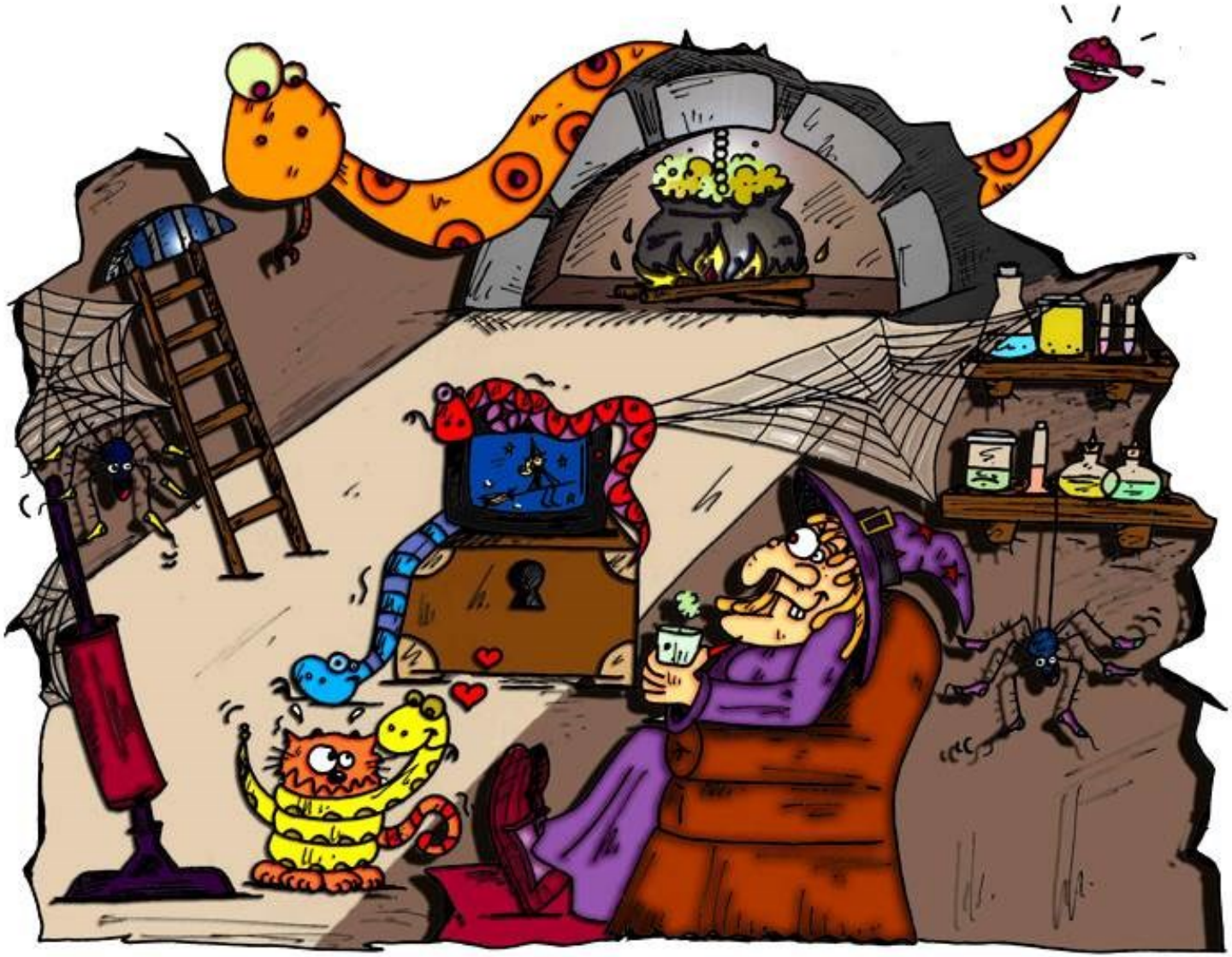

Rigolett

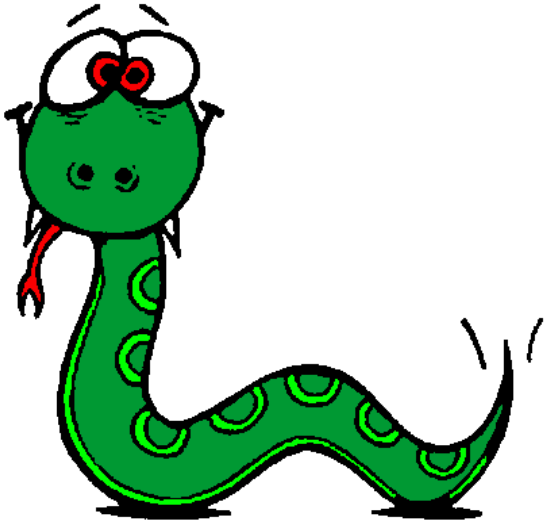

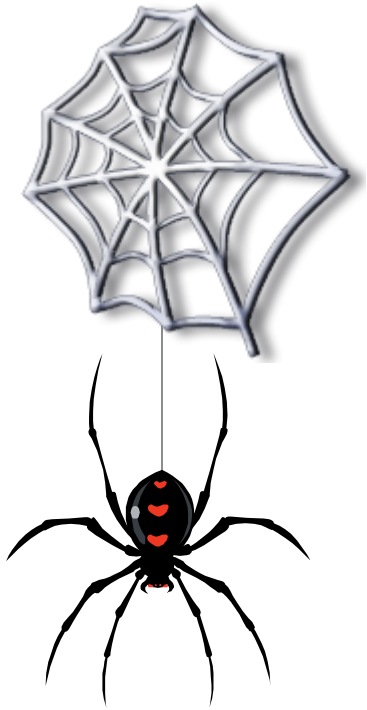

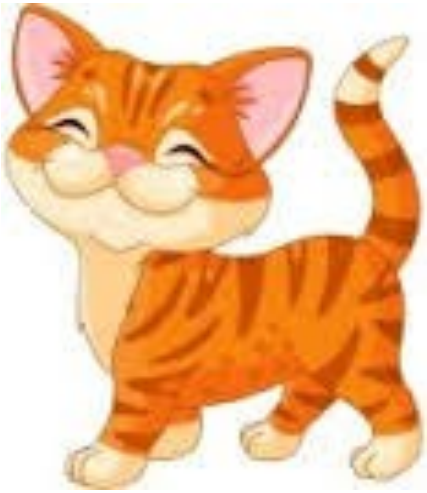

Indice

La sorcière a 3 sortes d'animaux.

Rigolett

J'aime que ma bibliothèque soit bien rangée. De quelle couleur doit être le dernier livre pour que mon rangement soit logique ?

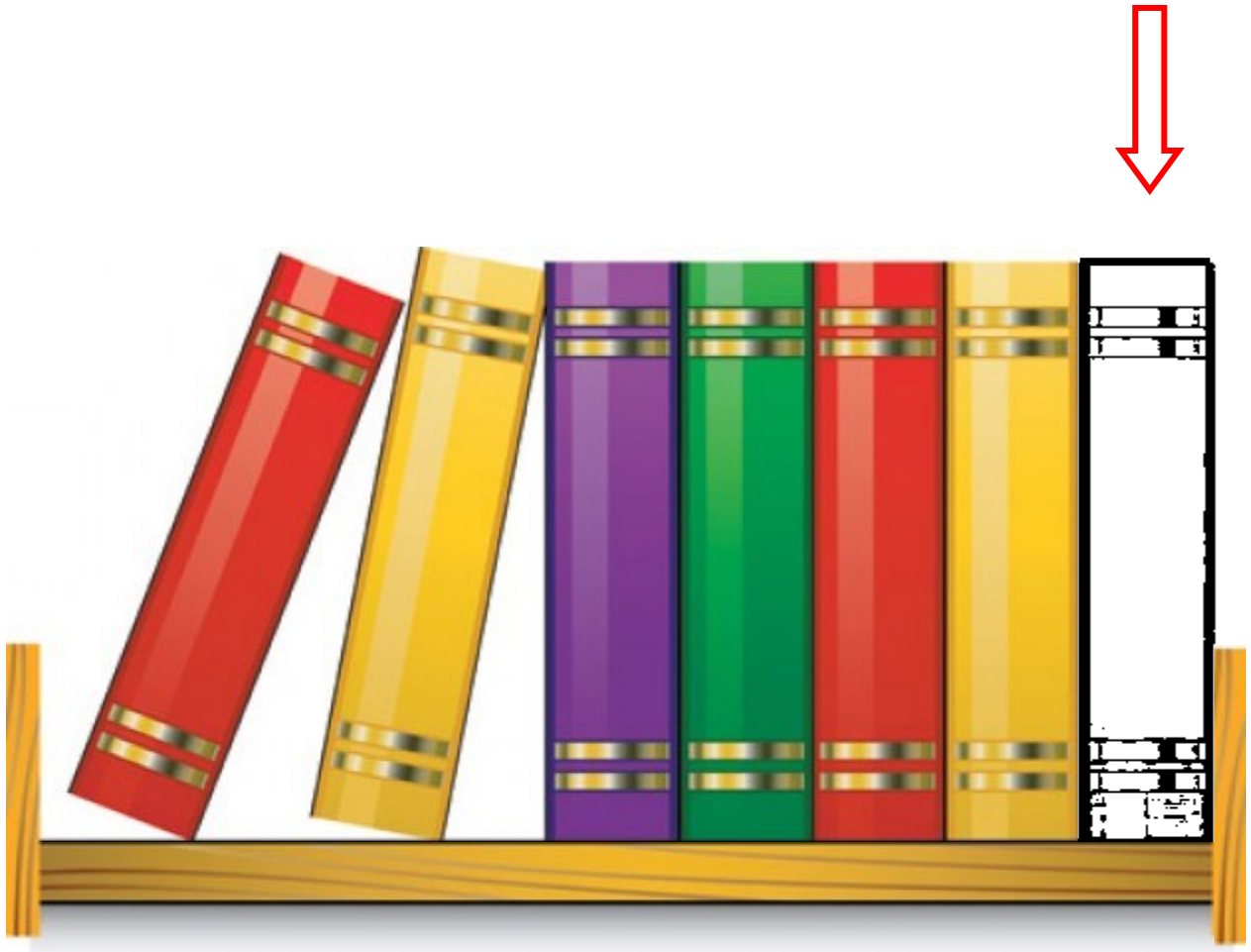

Rigolett

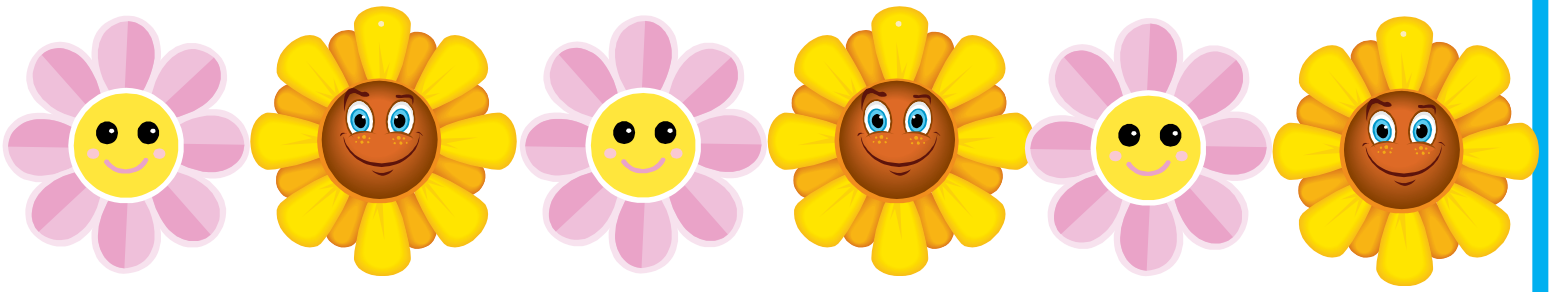

Indice

Je range mes livres de la même manière que mes fleurs !

Rigolett

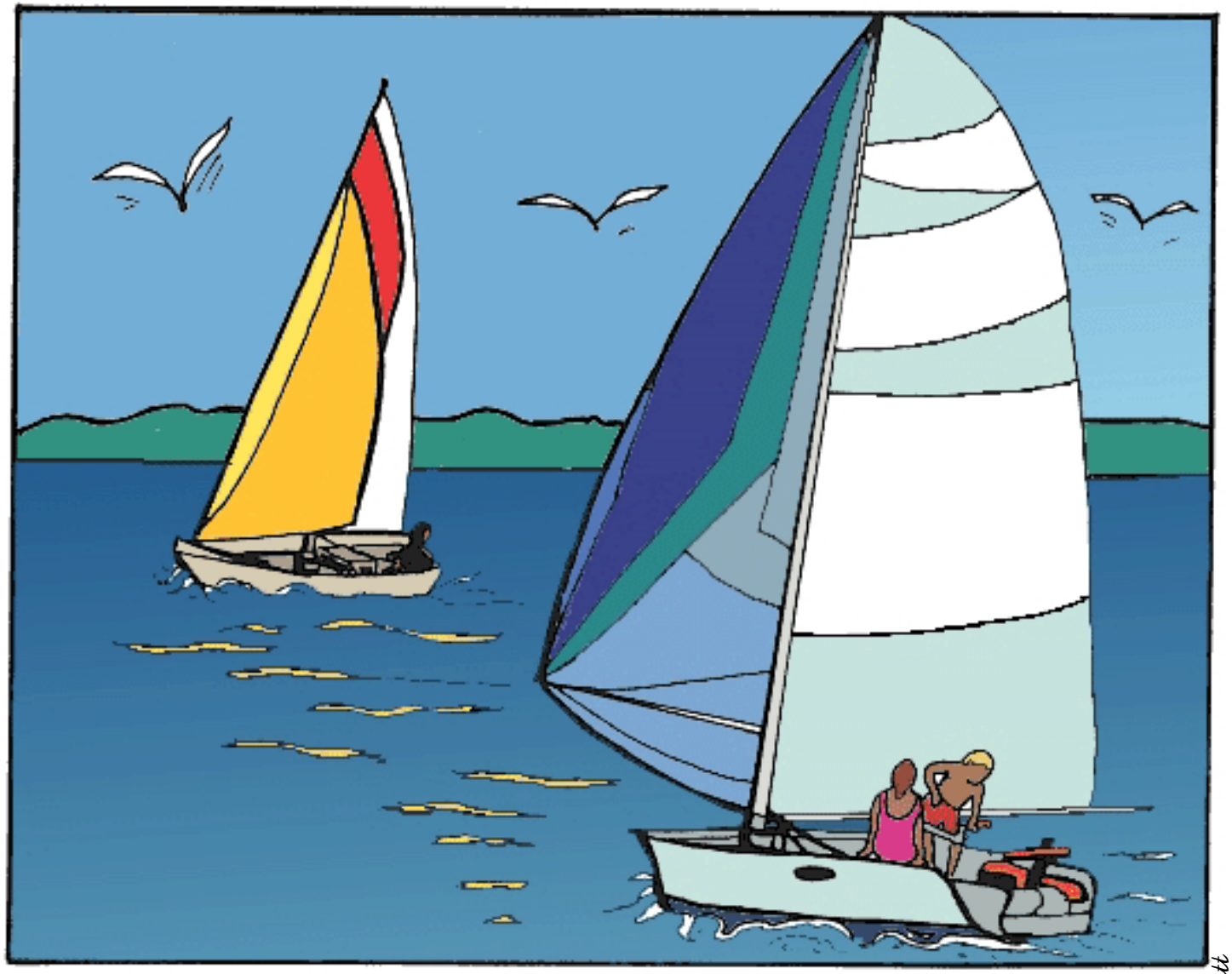

6 Bateaux sont encore au port. Combien de bateau y a-t-il en tout?

Rigolett

Indice

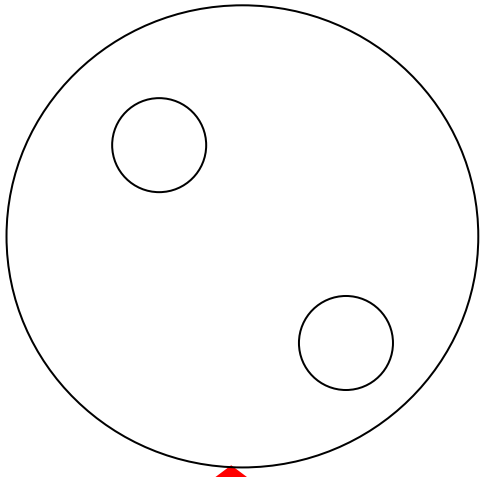

2 Bateaux sont en mer

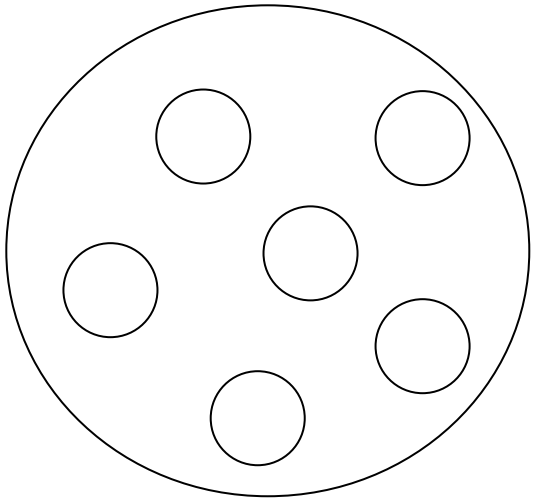

6 Bateaux sont au port

Rigolett

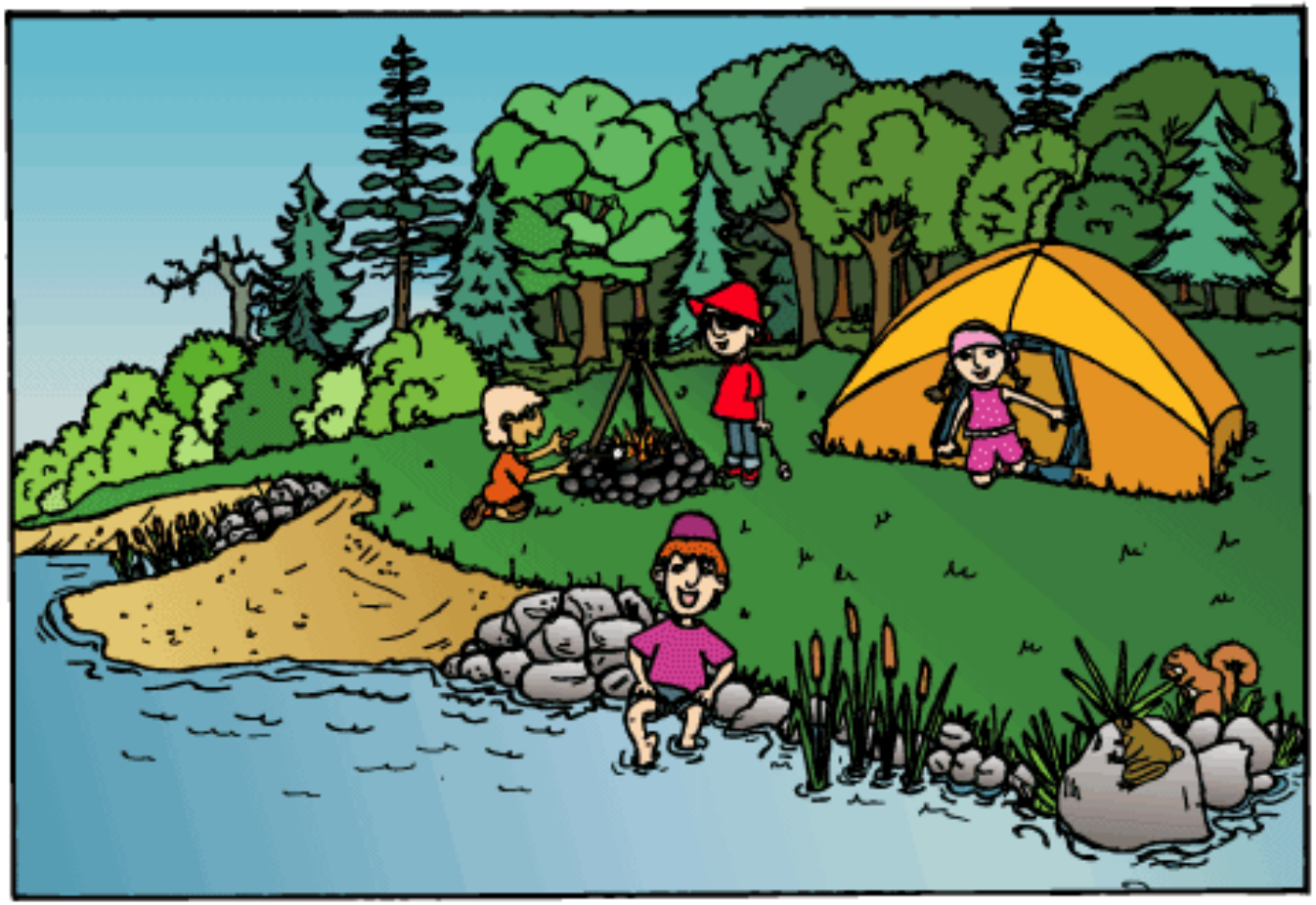

5 enfants sont partis en randonnée, combien y a t'il d'enfants en tout en vacances?

Rigolett

Indice

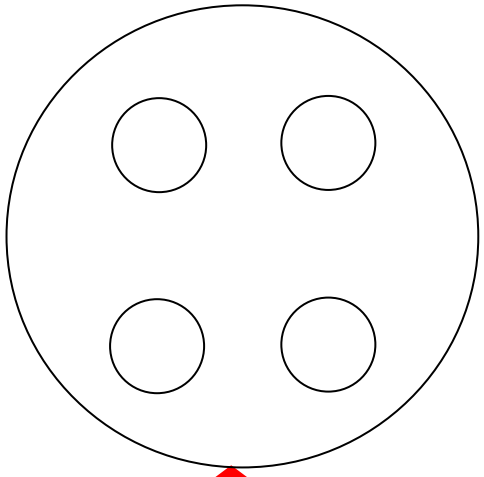

4 enfants sont restés au camping

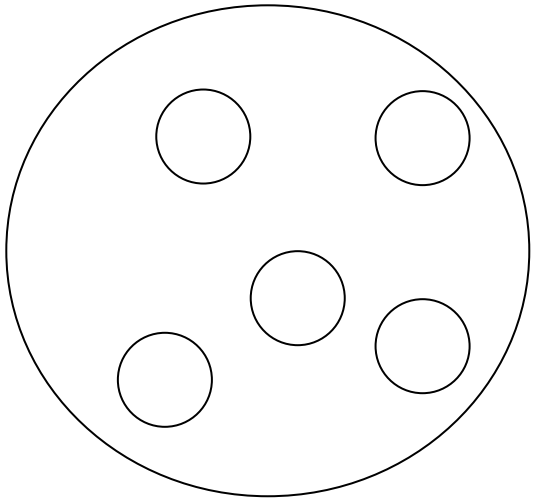

5 enfants sont en randonnée

Rigolett

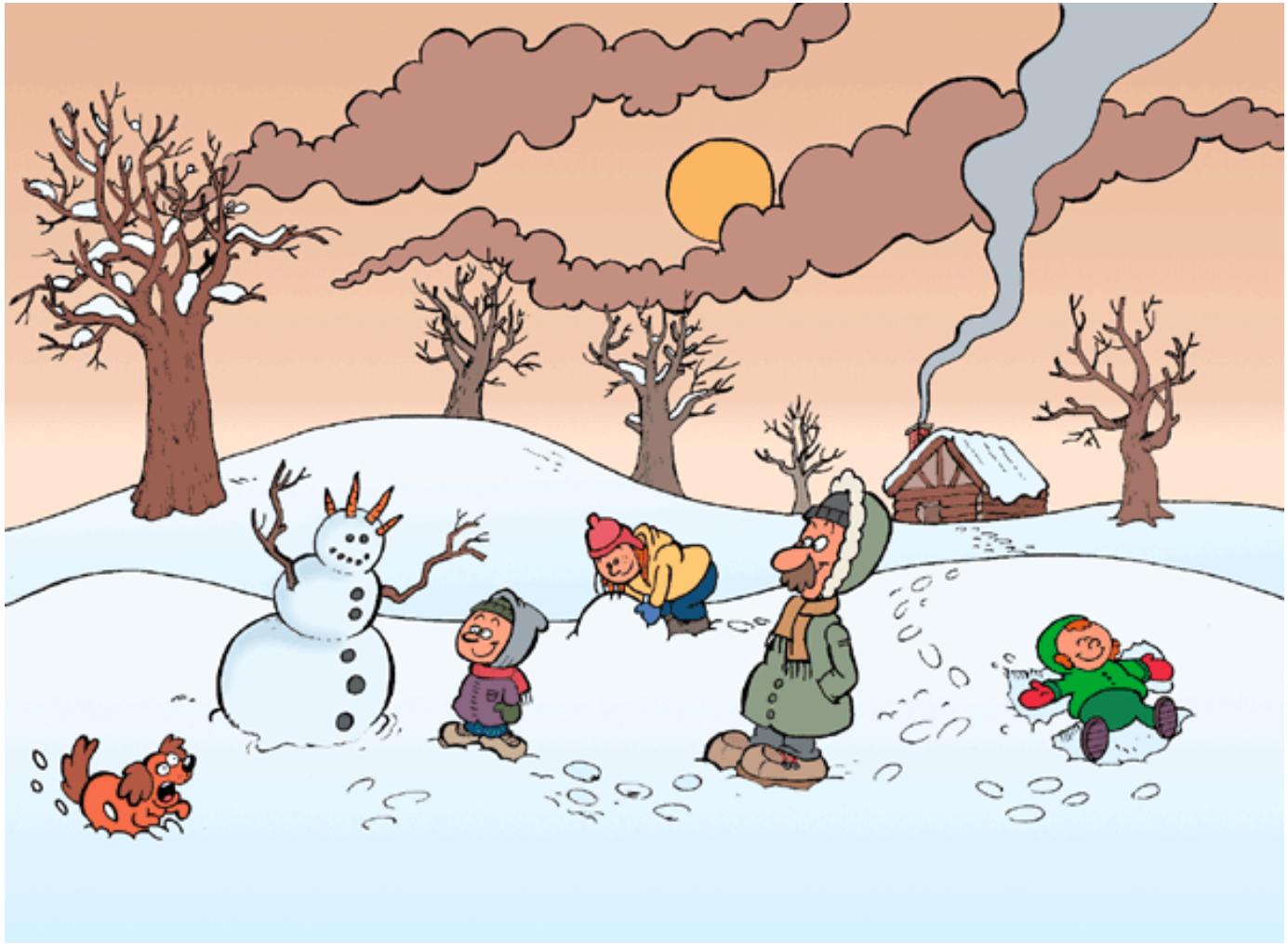

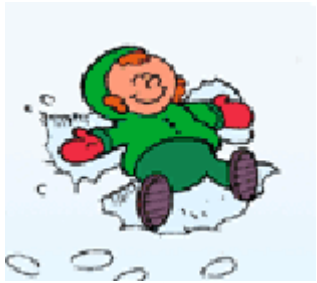

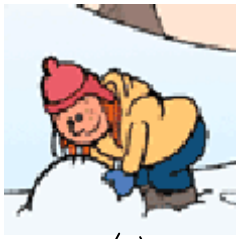

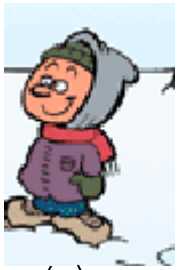

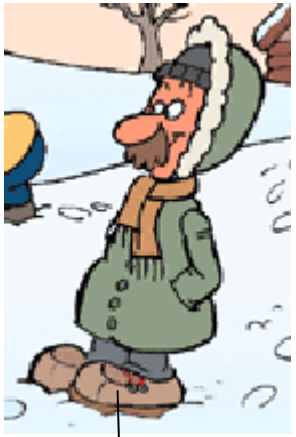

Les enfants ont décidé de construire chacun deux bonhommes de neige en plus de celui du papy. Combien de bonhomme de neige y aura-t-il?

Rigolett

Indice

Rigolett

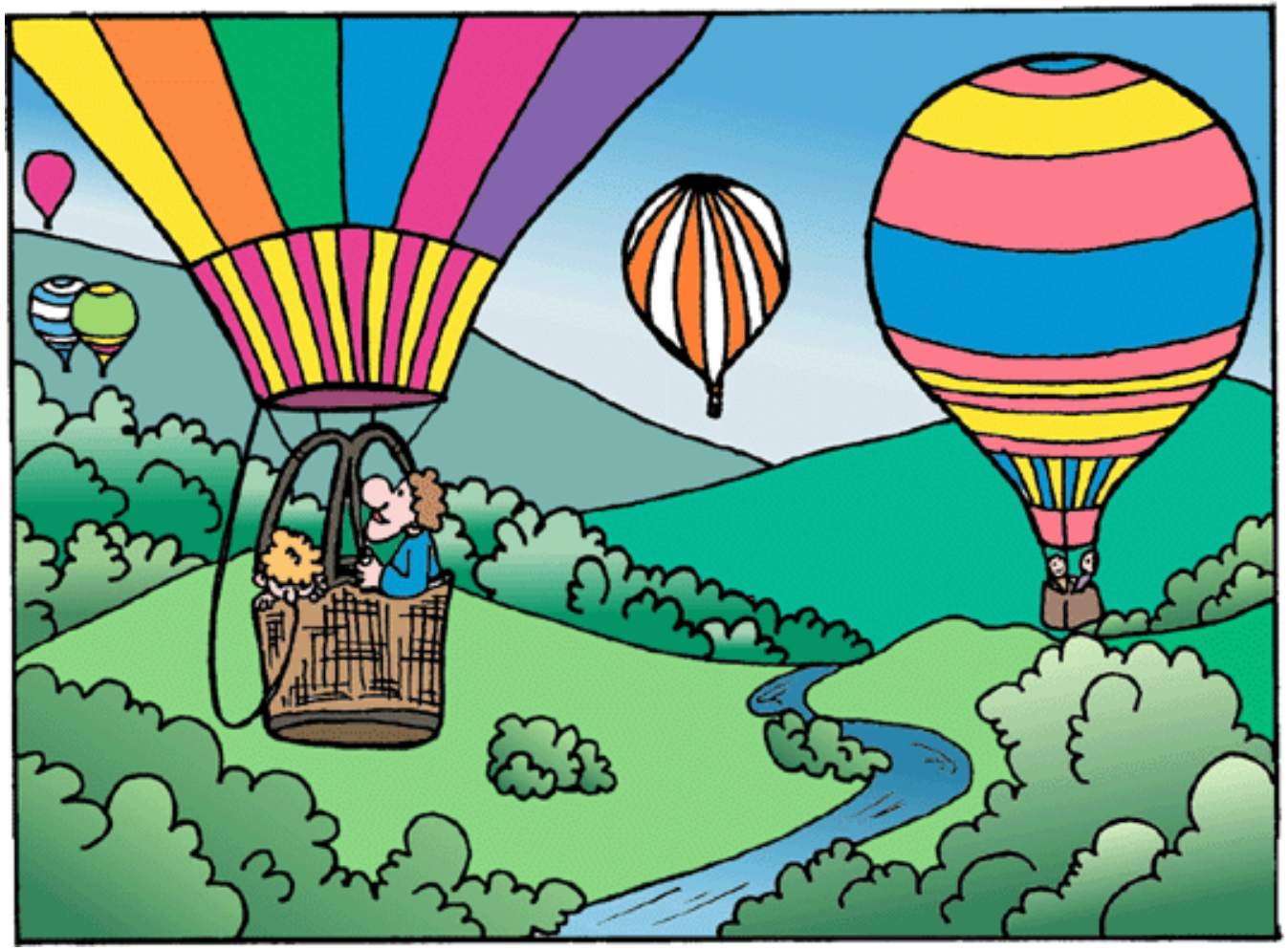

7 montgolfières n'ont pas encore décollé. Combien y aura-t-il de montgolfières dans le ciel lorsque tout le monde sera parti ?

Rigolett

Indice

1	2	3	4	5	6	7	8	9	10	11	12	13	14	15	16	17	18	19	20

Pour le moment, il y a 6 montgolfières dans le ciel.

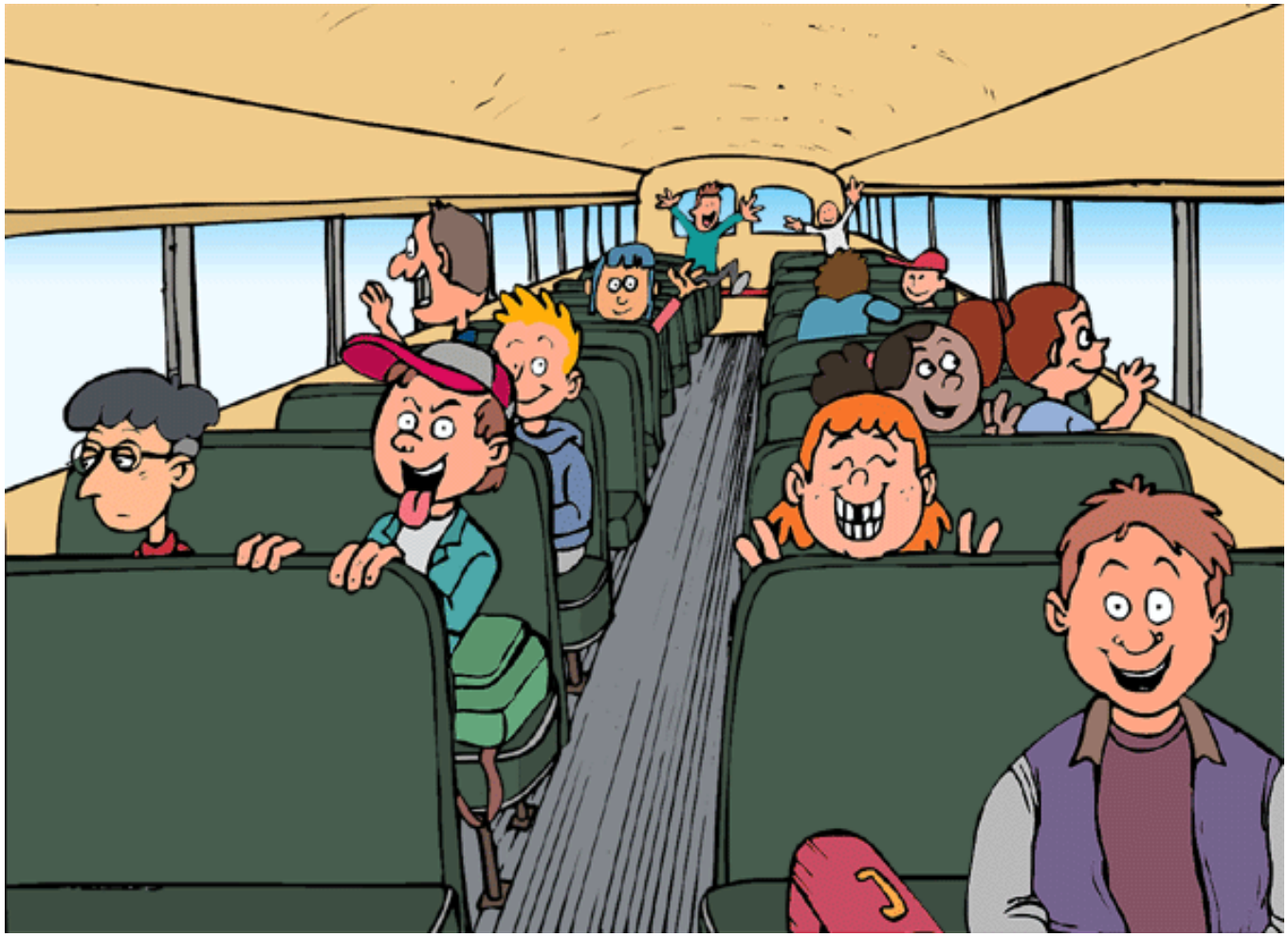

Rigolett

4 enfants doivent encore monter dans le bus. Combien d'élèves y aura-t-il en tout ?

Rigolett

Indice

1	2	3	4	5	6	7	8	9	10	11	12	13	14	15	16	17	18	19	20

Pour le moment, il y a
13 élèves dans le bus.

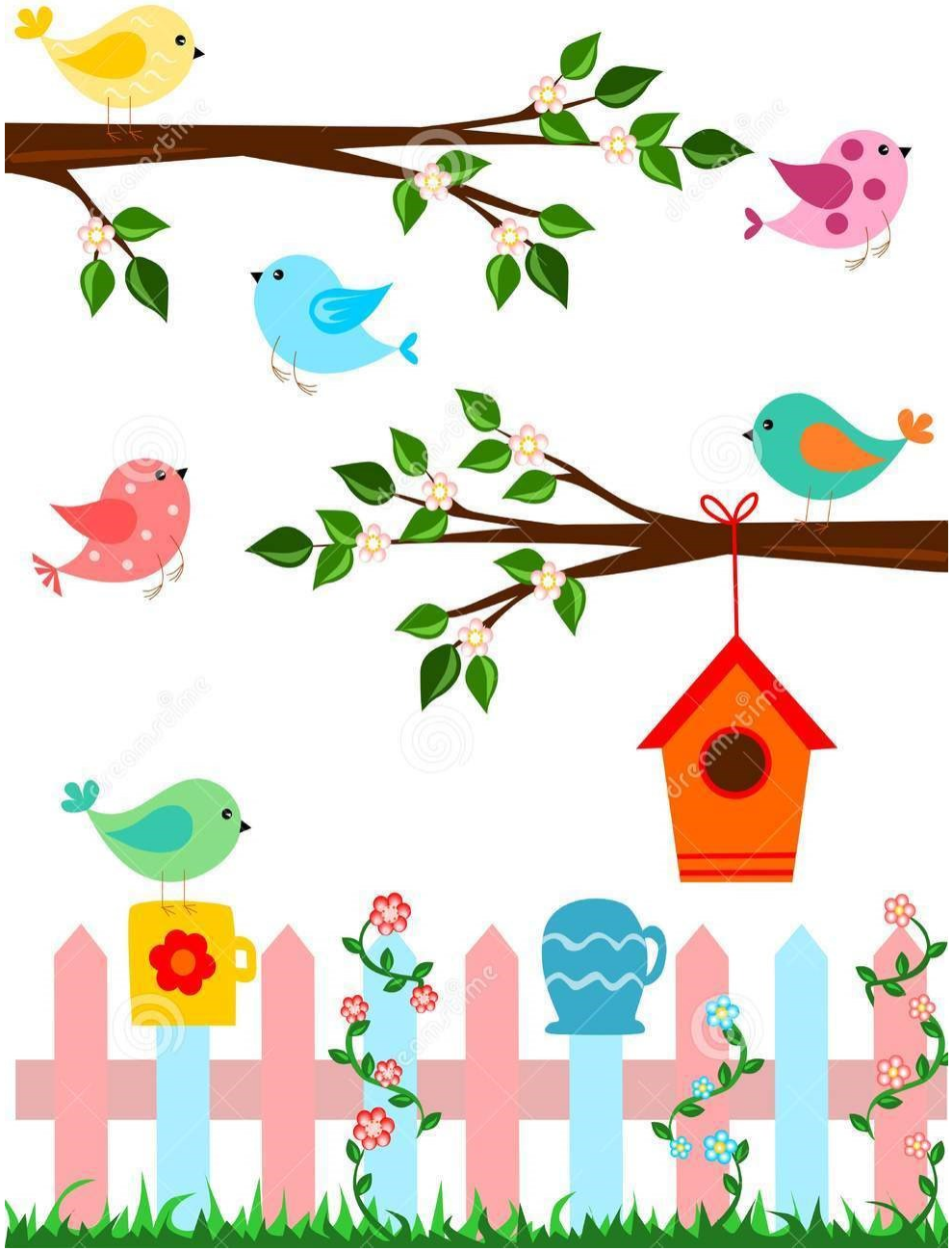

Rigolett

Avant que le chat ne passe et n'effraie les oiseaux, ils étaient 14. Combien d'oiseaux se sont enfuis?

Rigolett

Indice

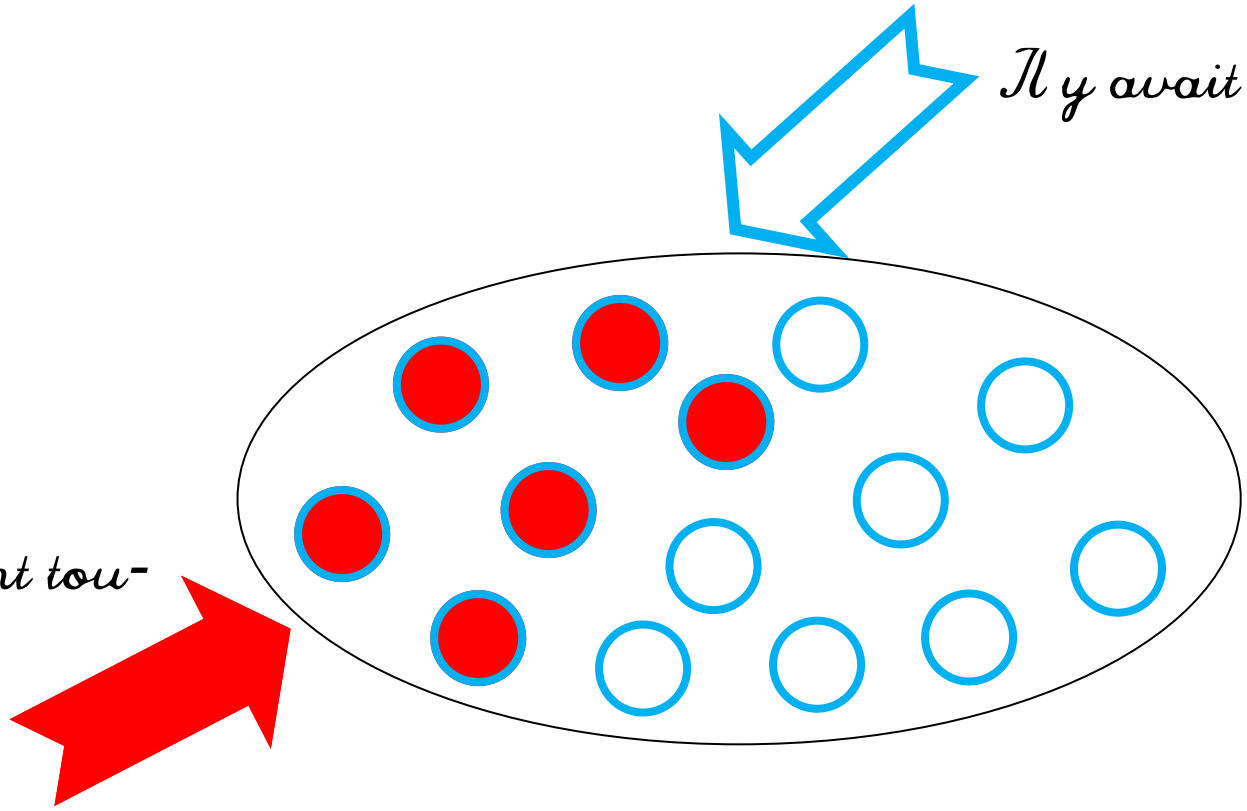

Il y avait 14 oiseaux

6 oiseaux sont tou-
jours là.

Rigolett

Combien y a-t-il de vaches dans cette étable ?

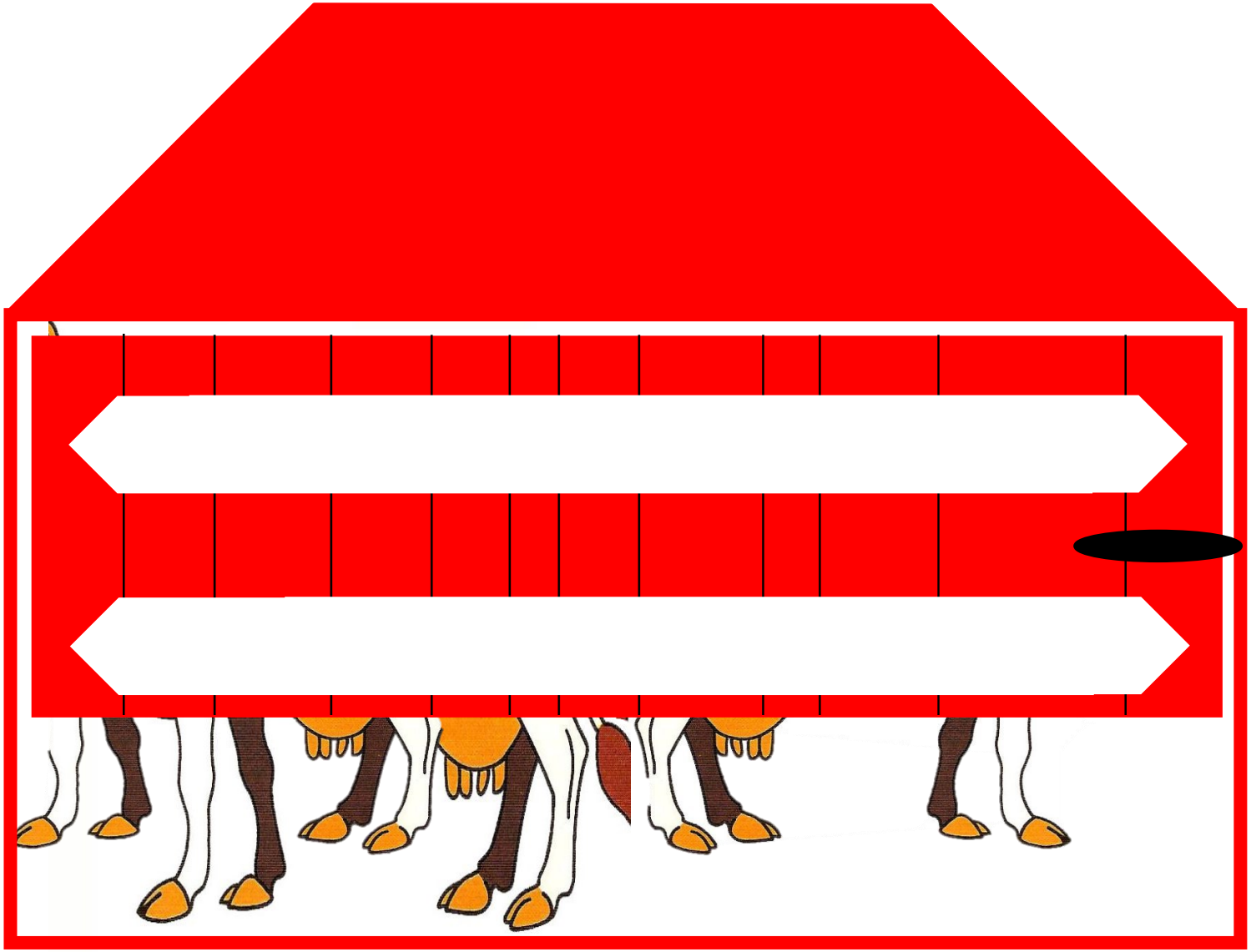

Rigolett

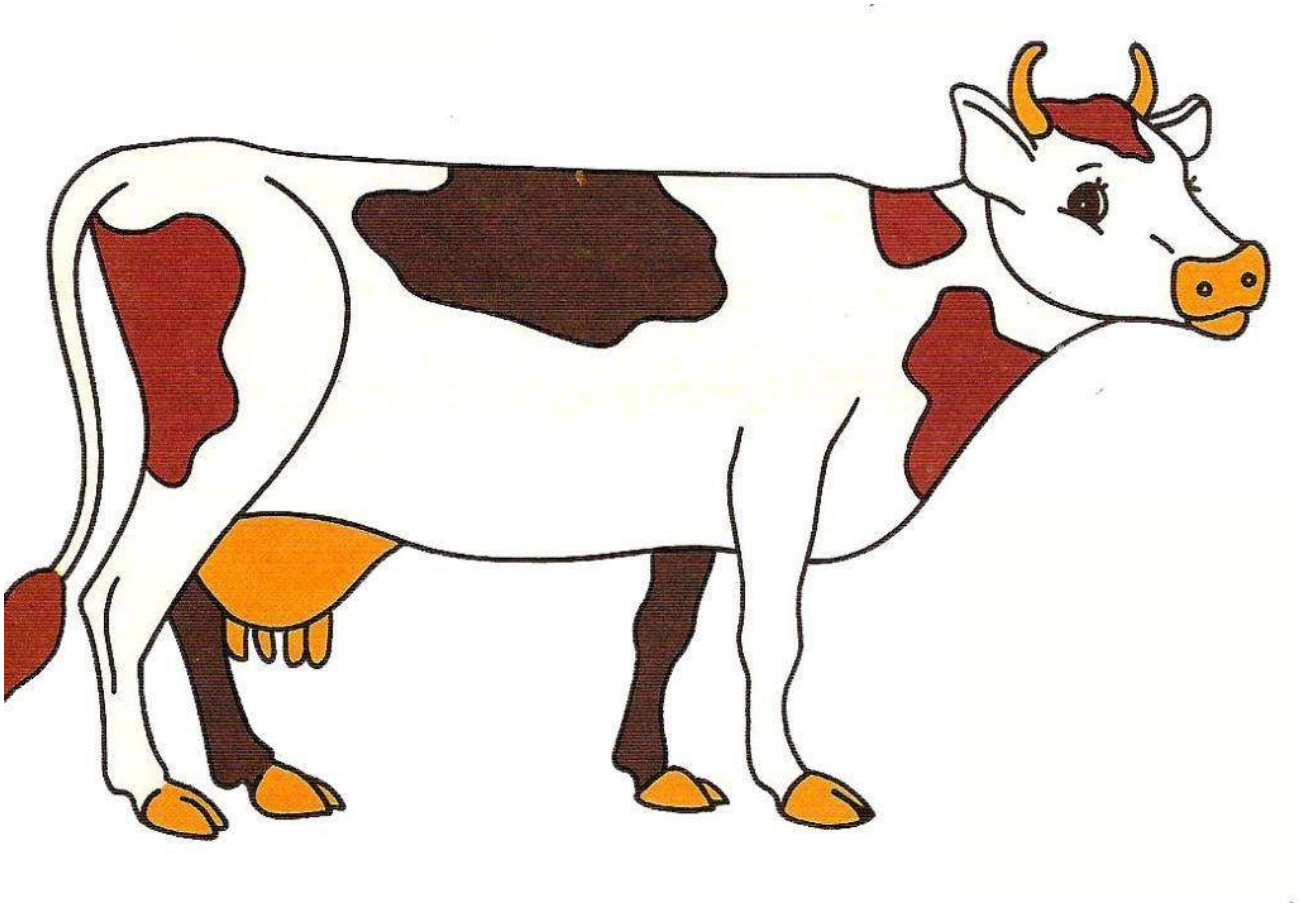

Indice

Rigolett

Les enfants dansent avec des foulards, combien de foulards faut-il pour que les enfants en aient un dans chaque main ?

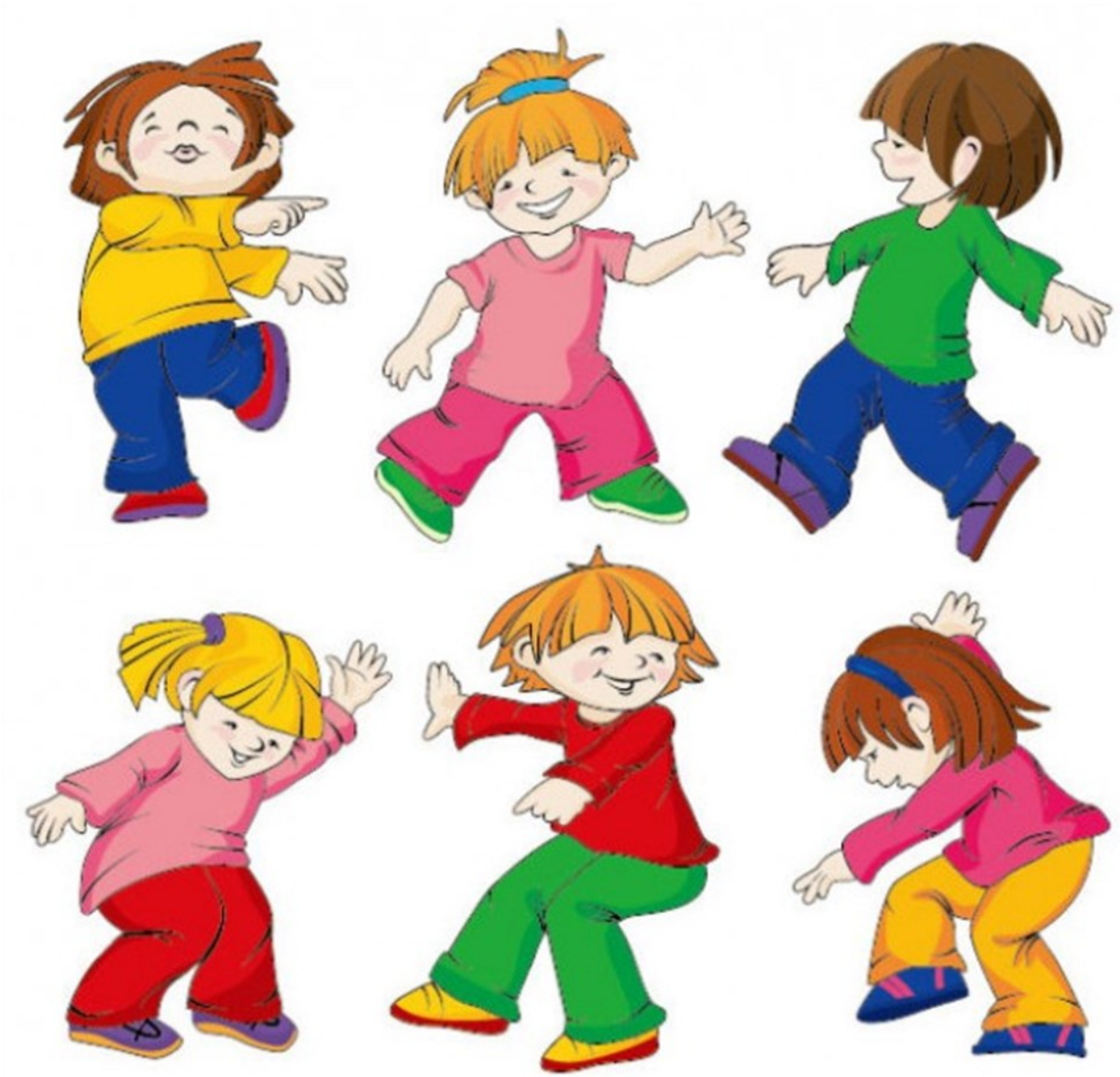

Rigolett

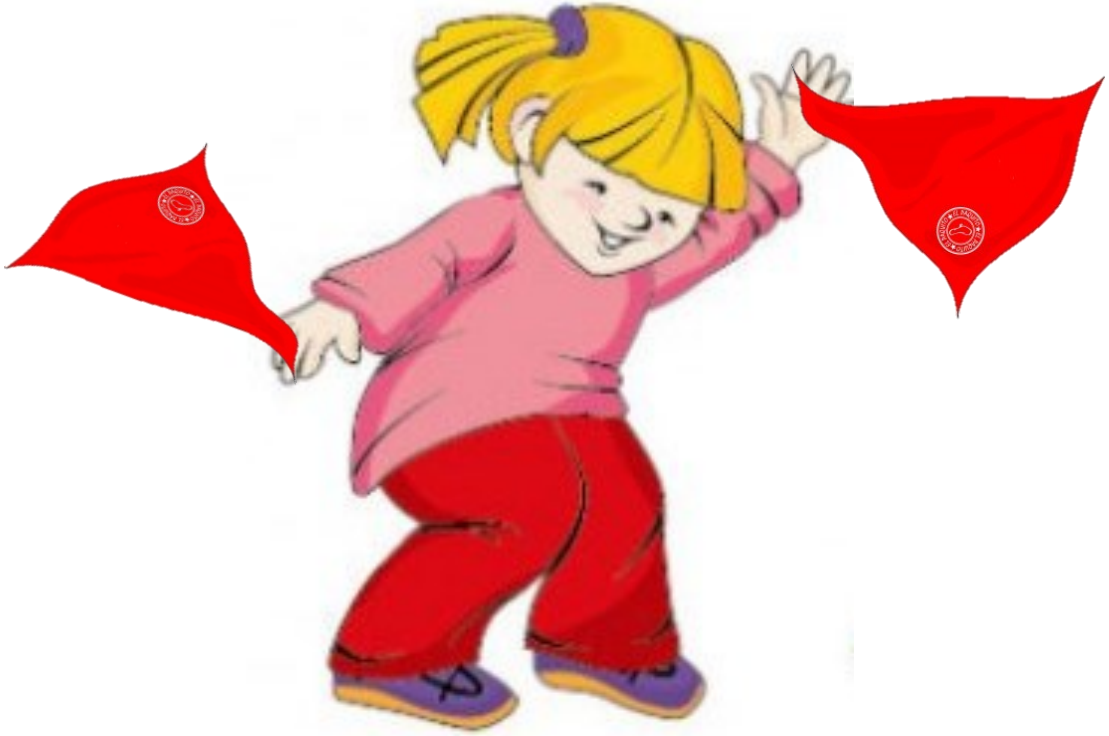

Indice

Rigolett

Valentin est le dernier dans l'eau, ses amis sont tous sortis. Dans leur groupe ils sont 8. Combien d'amis a Valentin?

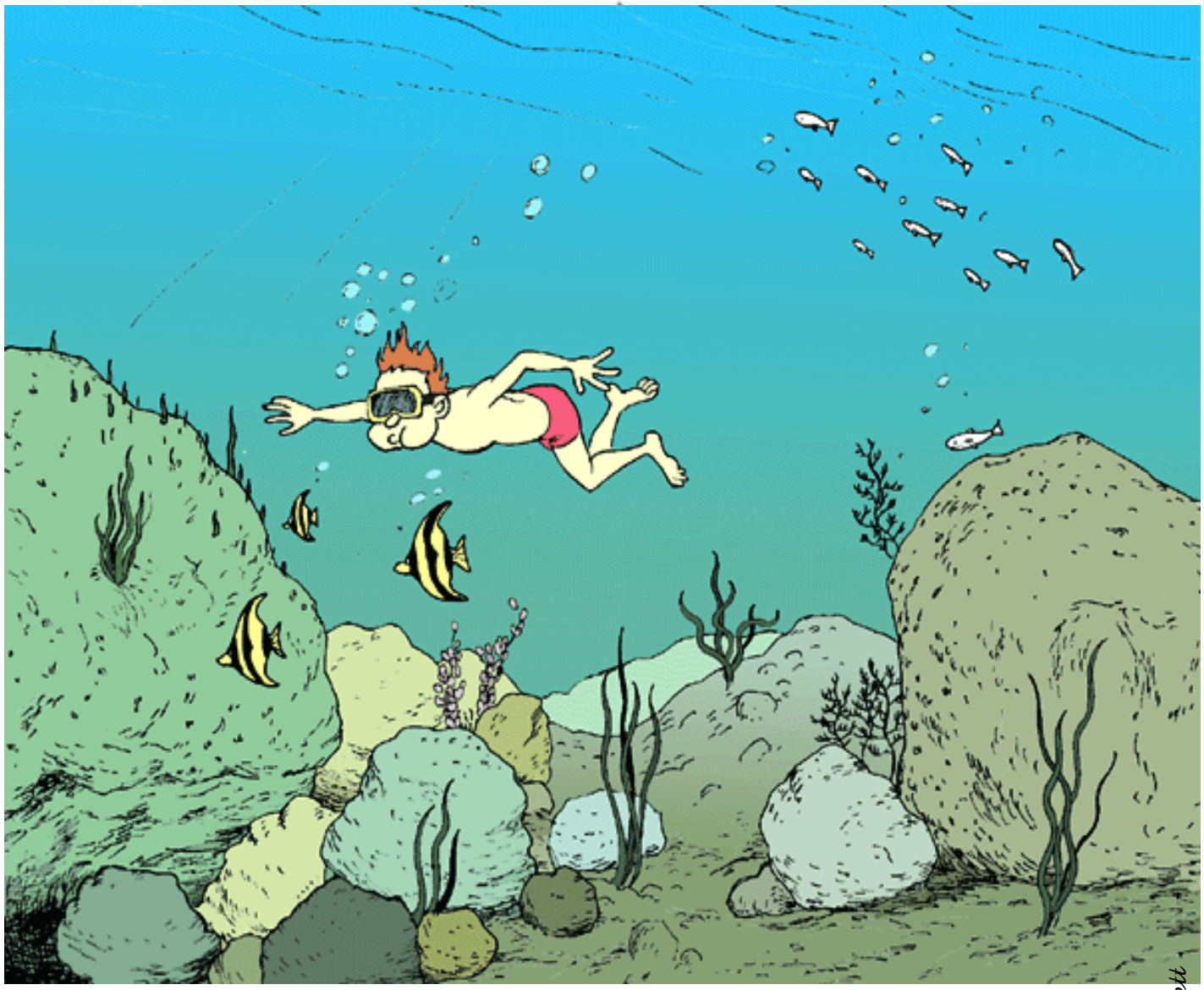

Rigolett

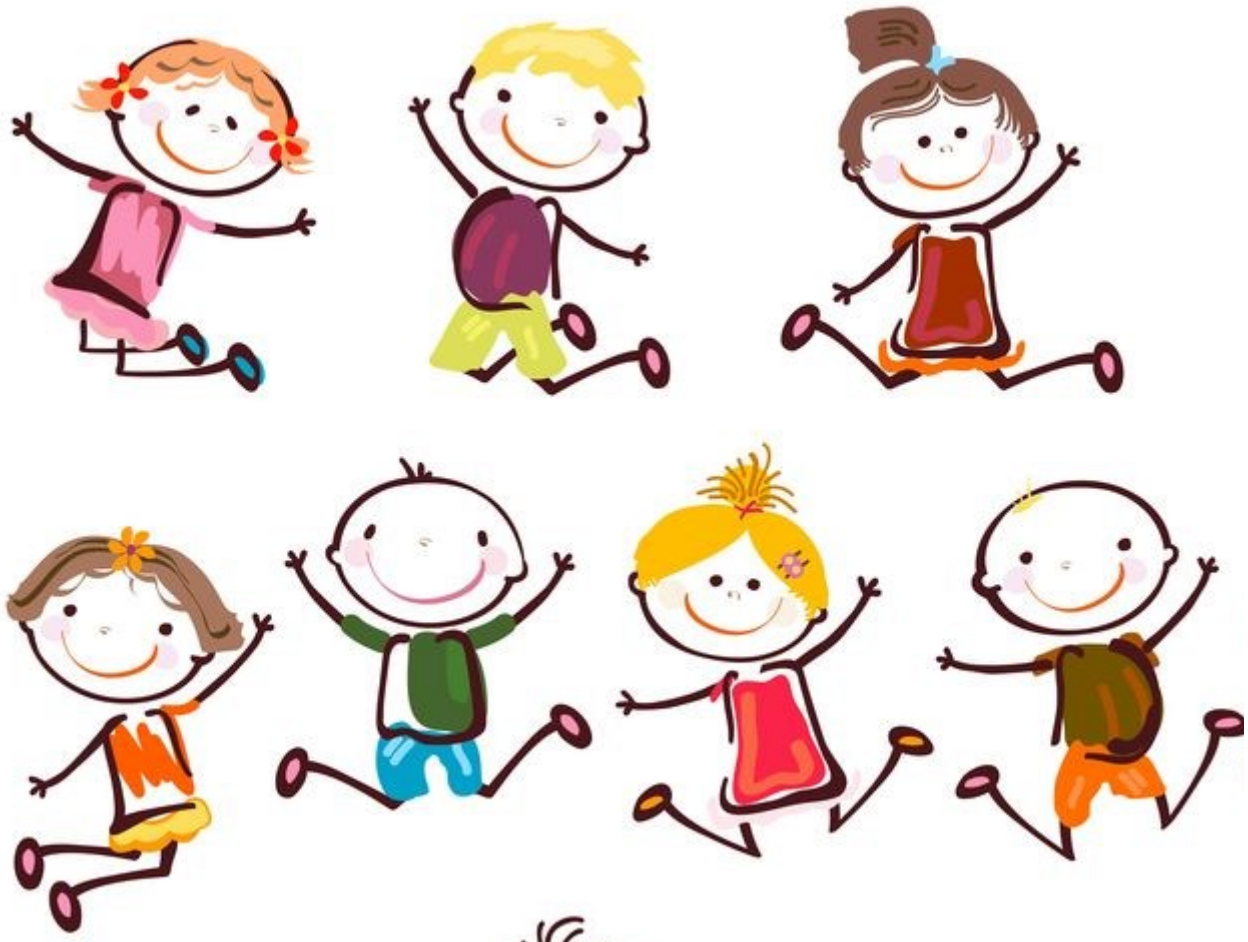

Voici 8 enfants

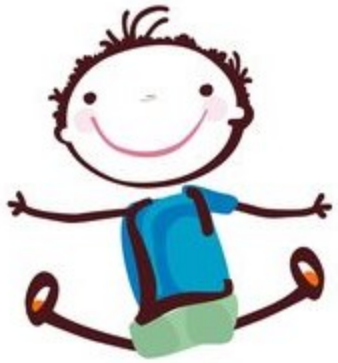

Rigolett

Indice