Géométrie CM1

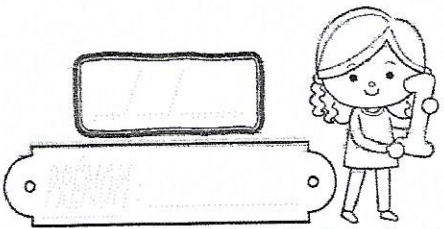

https://laclasseebleue.fr/

①

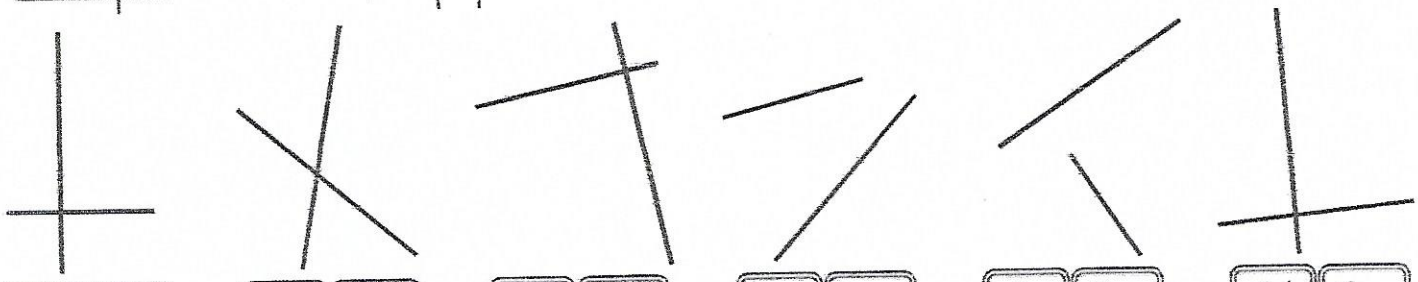

Ces couples de droites sont-ils perpendiculaires ?

Oui Non | Oui Non | Oui Non | Oui Non | Oui Non | Oui Non

②

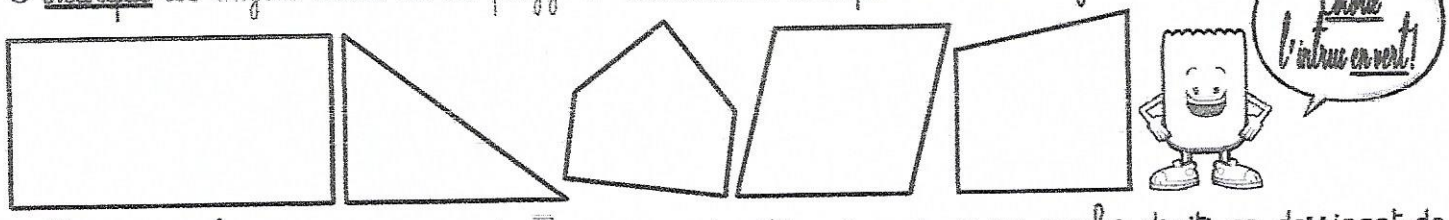

Marque les angles droits de ces polygones en dessinant de petits carrés rouges.

③ Dans ton cahier, trace un carré de 7 carreaux de côté, puis marque ses angles droits en dessinant de petits carrés rouges.

Géométrie/Droites perpendiculaires

Géométrie CM1

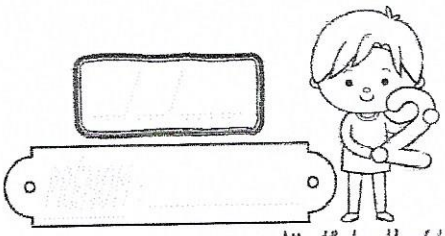

https://laclasseebleue.fr/

①

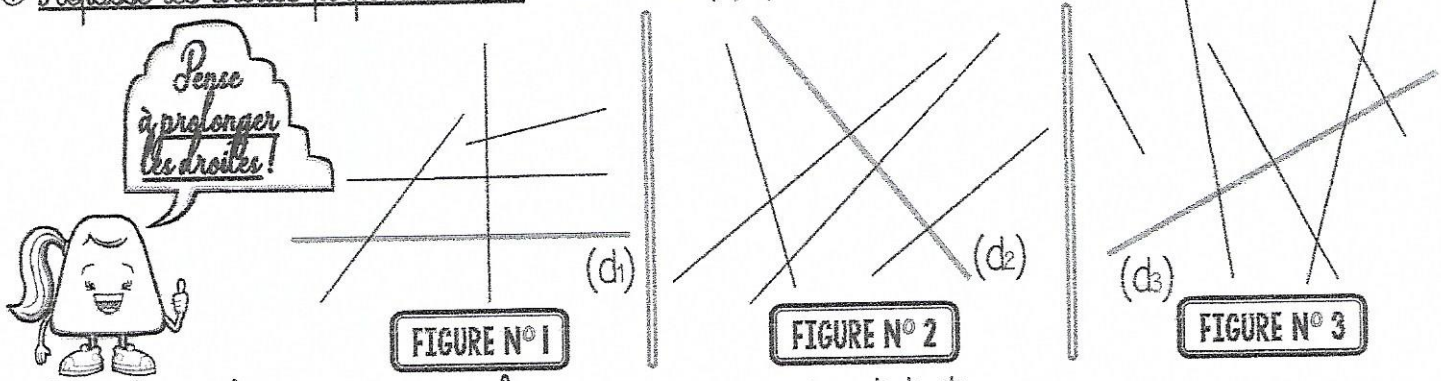

Repasse les droites perpendiculaires aux droites (d1), (d2) et (d3).

②

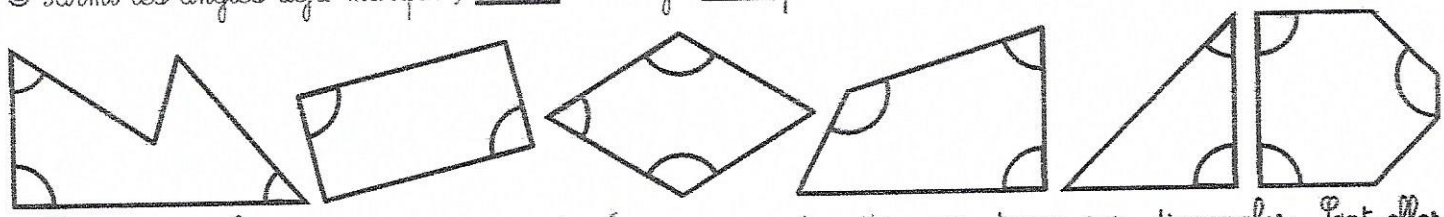

Parmi les angles déjà marqués, colorie en rouge ceux qui sont droits.

③ Dans ton cahier, trace un carré de 6 carreaux de côté, puis trace ses diagonales. Sont-elles perpendiculaires ?

Géométrie/Droites perpendiculaires