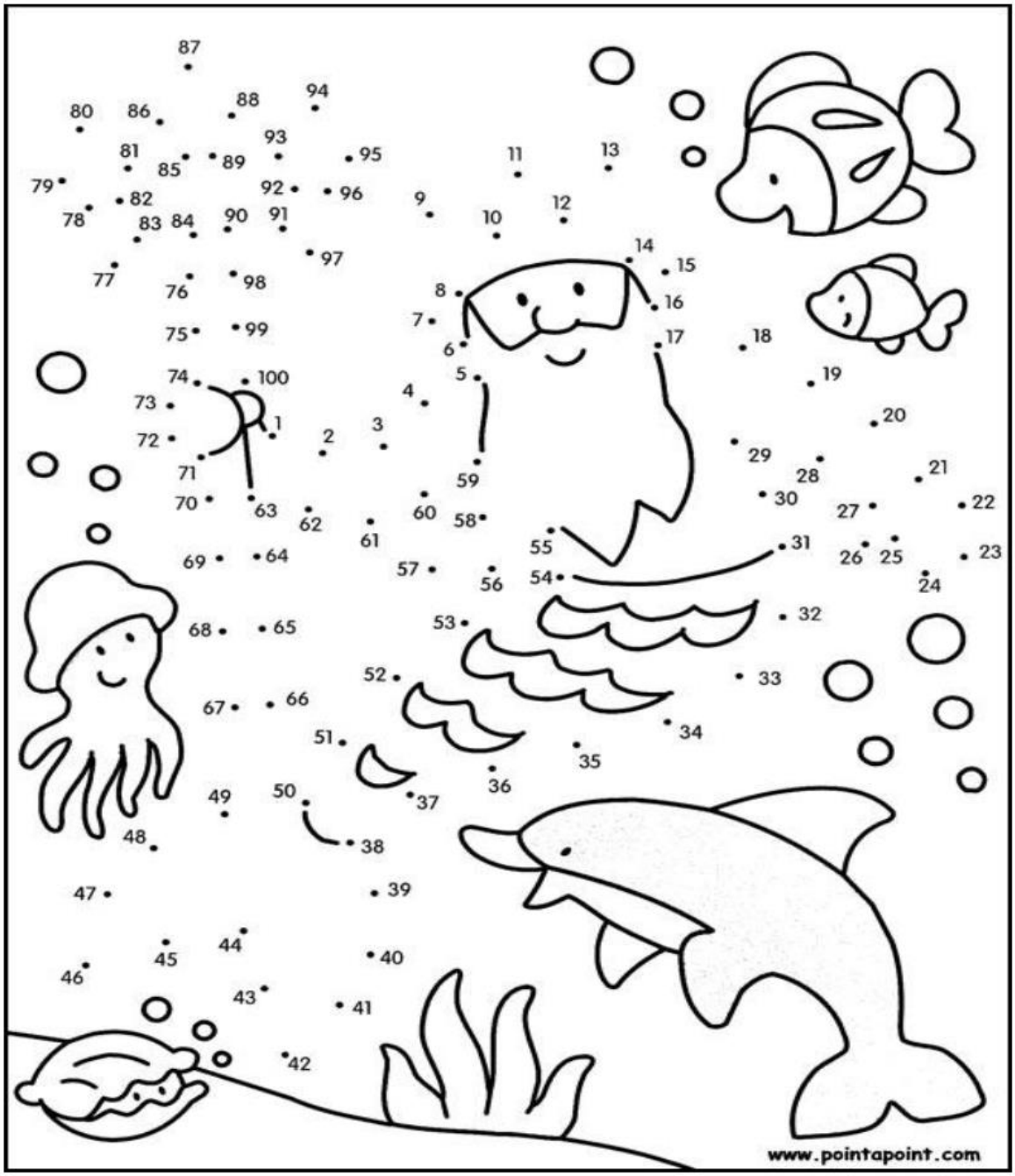

Relie les nombres dans l'ordre, de 1 à 100

Complète :

| | |
|---|---|
| 82 | 80 + 2 |
| 96 | |
| 87 | |
| 91 | |

| | |
|---|---|
| | 80 + 5 |
| | 90 + 3 |
| | 70 + 7 |
| | 90 + 9 |

Complète le tableau:

| nombre avant | nombre | nombre après |
|---|---|---|
| | 95 | |
| 98 | | |
| | | 91 |
| 97 | | |

Complète avec **<**, **>** ou **=**:

65 ..... 95  92 ..... 62

19 ..... 91  90 ..... 9  67 ..... 97

98 ..... 85  91 ..... 91  99 ..... 88

Relie les nombres à leur place sur la droite graduée

59  72  88  95  97

60  70  80  90  100

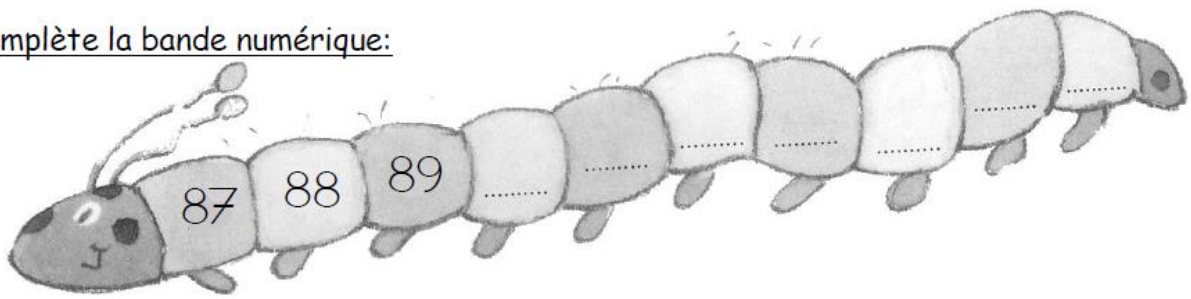

Complète la bande numérique:

Ecris les nombres manquants:

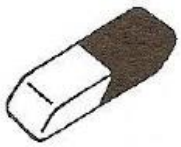

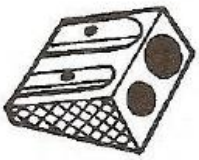

| | | | |
|---|---|---|---|
| 83 | .... | .... | 86 |
| | .... | | |
| | .... | | |
| | 89 | .... | .... | 92 |

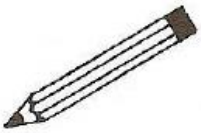

| | | | |
|---|---|---|---|
| | .... | .... | .... | 86 |
| | .... | | |
| | .... | | |
| 77 | .... | .... | .... | |

| | | | | | |
|---|---|---|---|---|---|
| | .... | .... | .... | | |
| | .... | | .... | | |
| 89 | .... | .... | | .... | .... | 99 |

| | | | | | |
|---|---|---|---|---|---|
| 85 | .... | .... | | .... | .... | 95 |
| | | .... | | .... | | |
| | | .... | .... | .... | | |

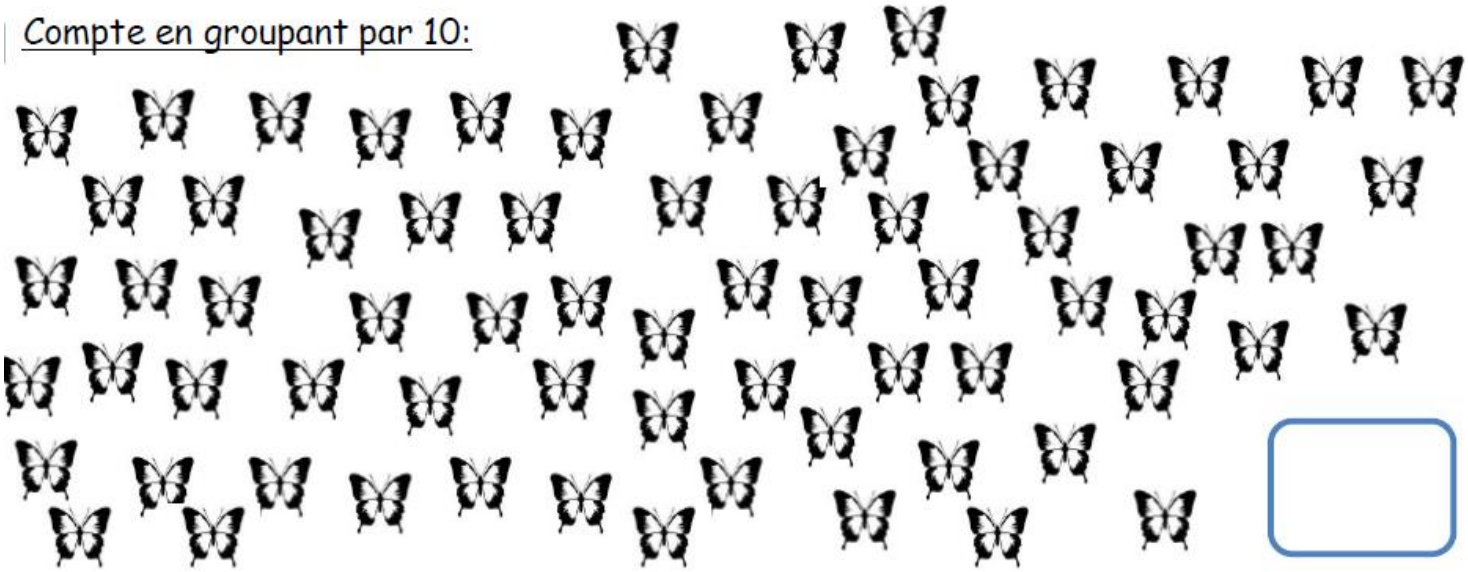

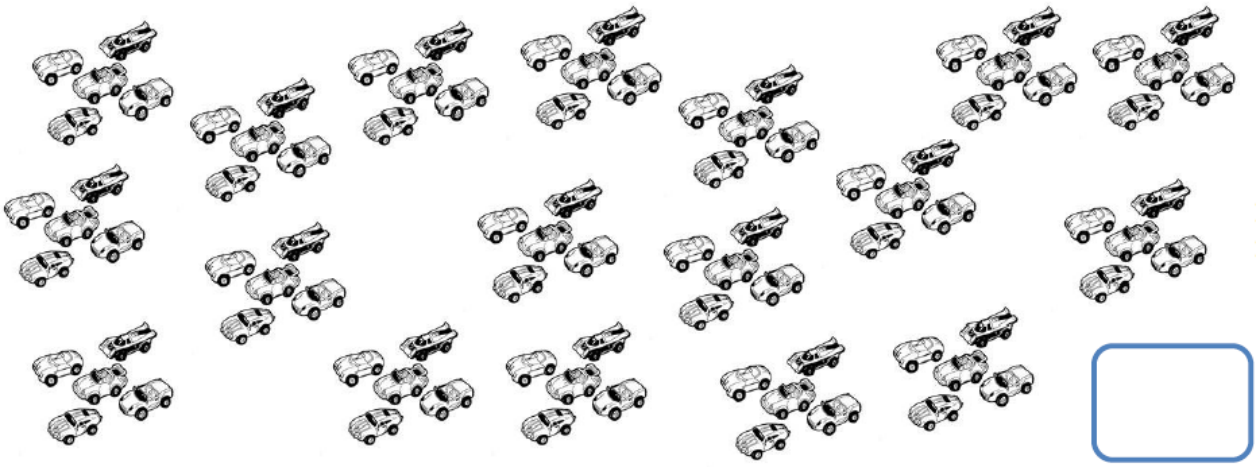

Compte en groupant par 10:

Ecris les nombres dans l'ordre croissant, du plus petit au plus grand:

81 - 94 - 73 - 89 - 97 - 67

Dessine :

| | |
|---|---|
| 93 | 99 |
| 91 | 90 |

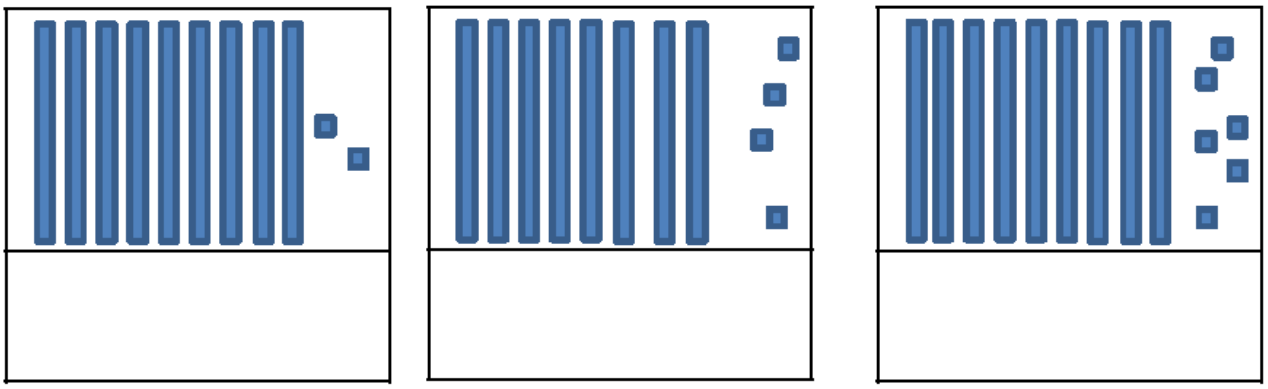

Compte et complète :

Complète :

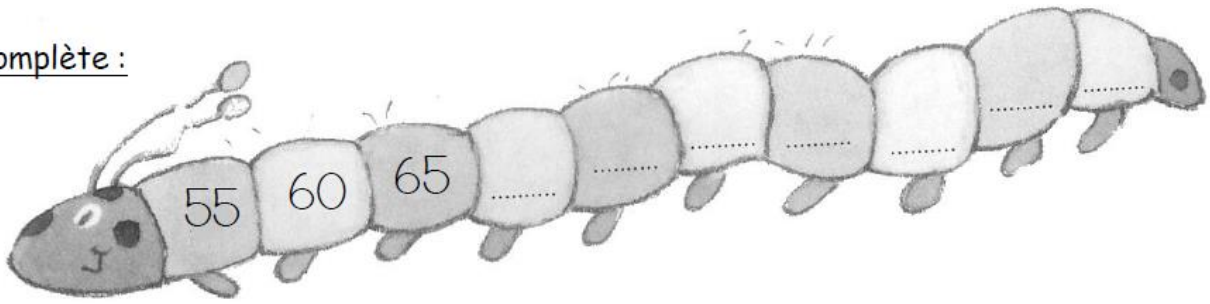